Отчёт об осуществлении дистанционной, непрерывной образовательной деятельности за 23.04.

01 группа

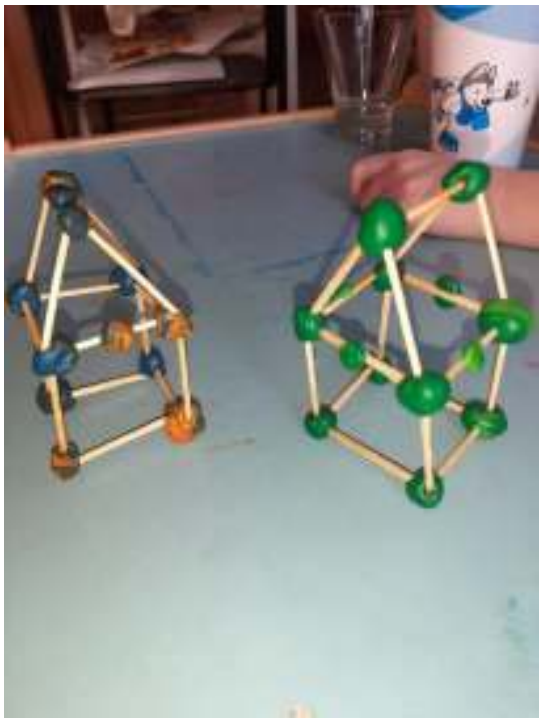

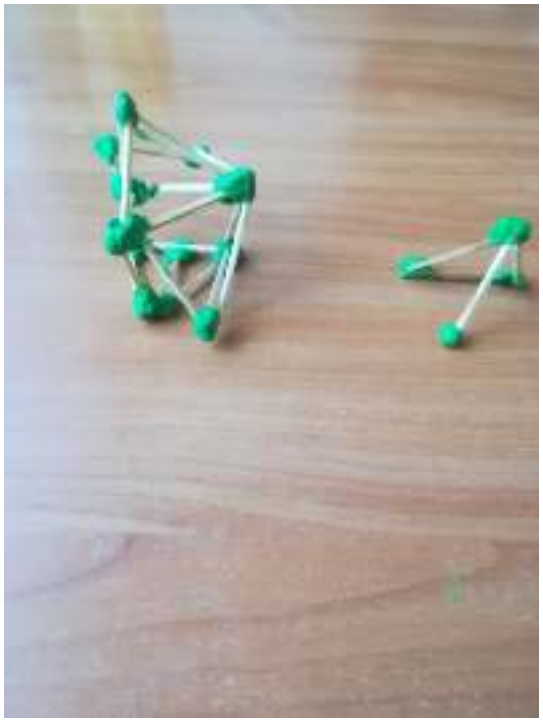

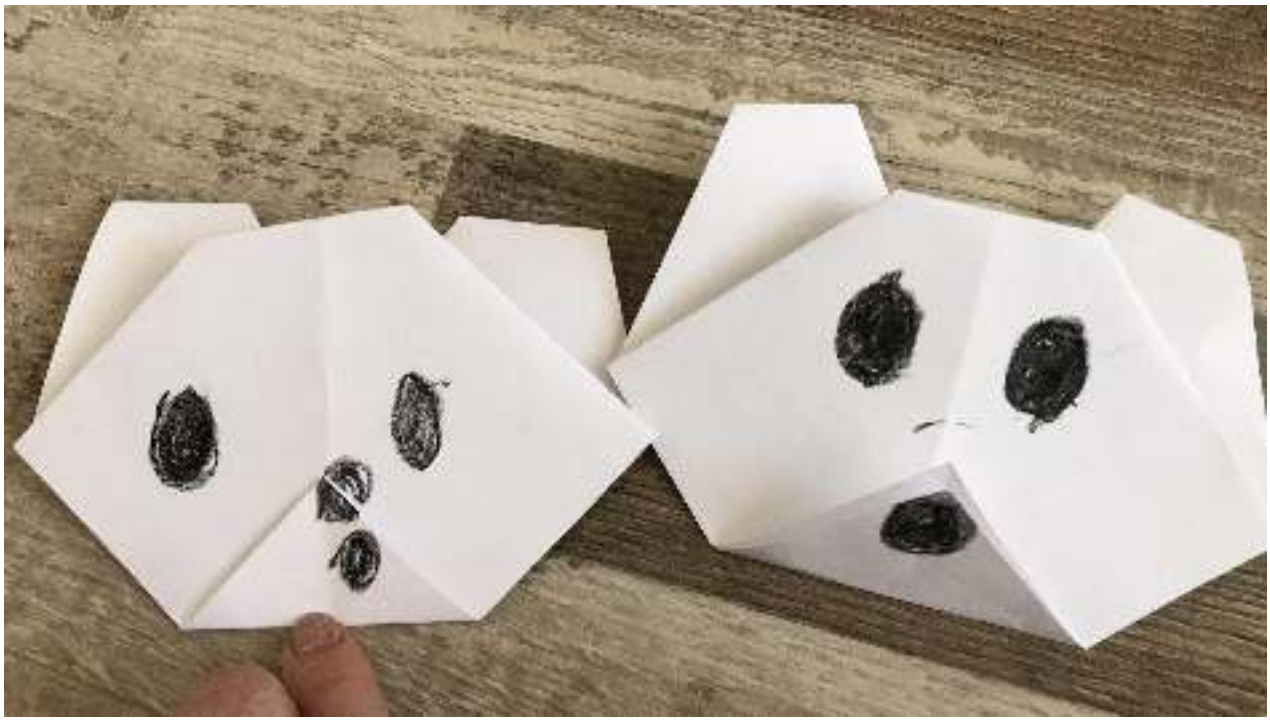

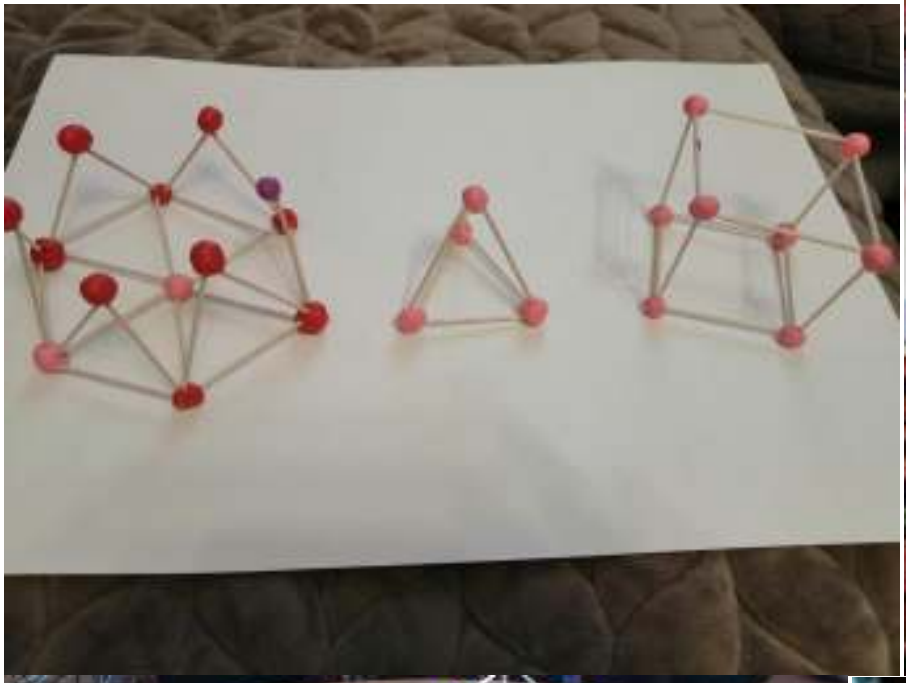

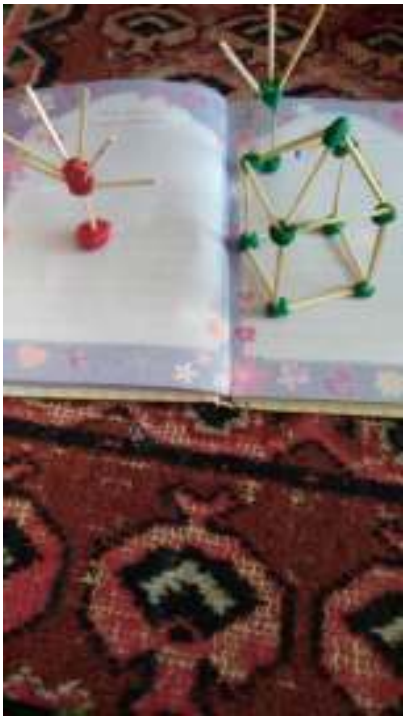

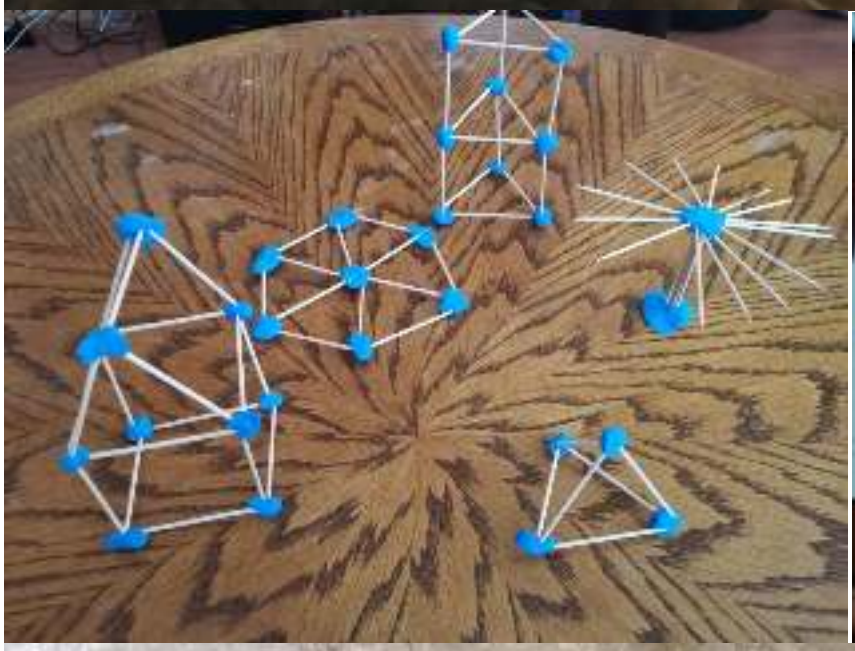

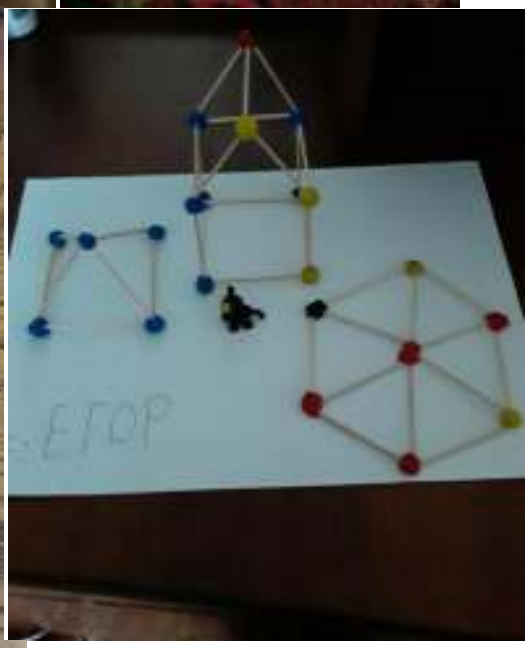
ЕГОР

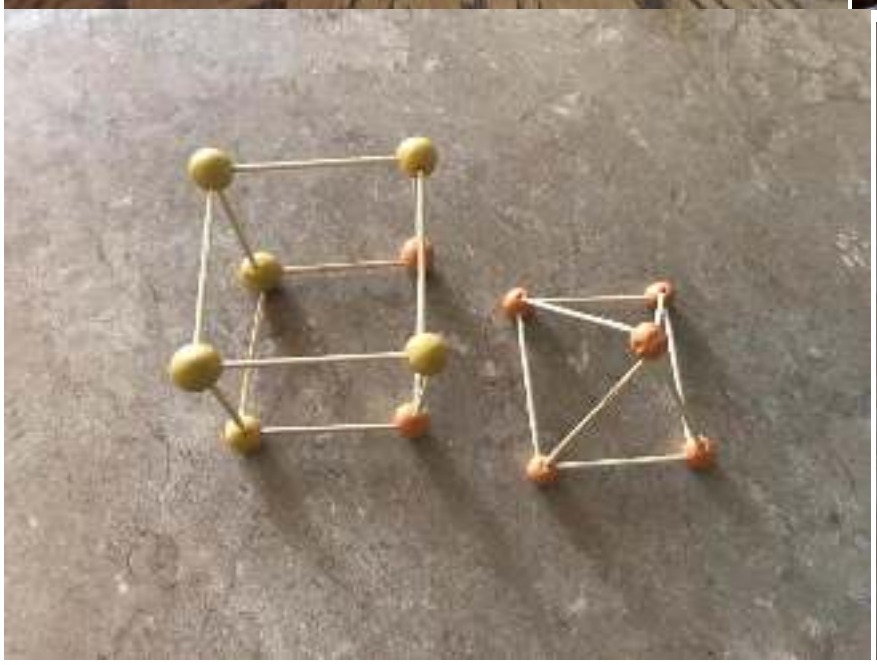

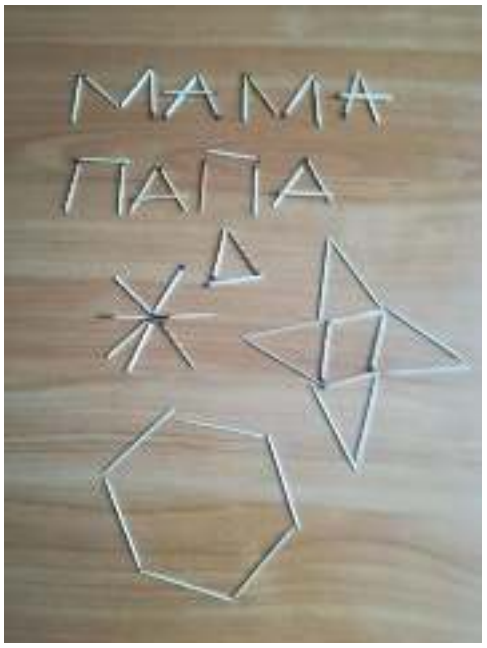
МАМА
ПАПА

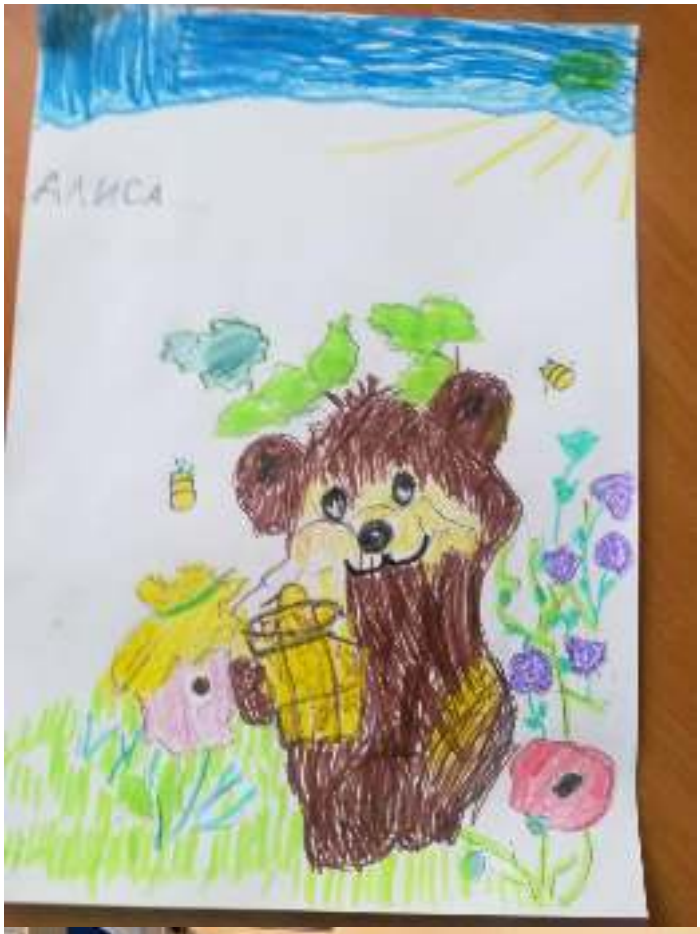
АЛИСА

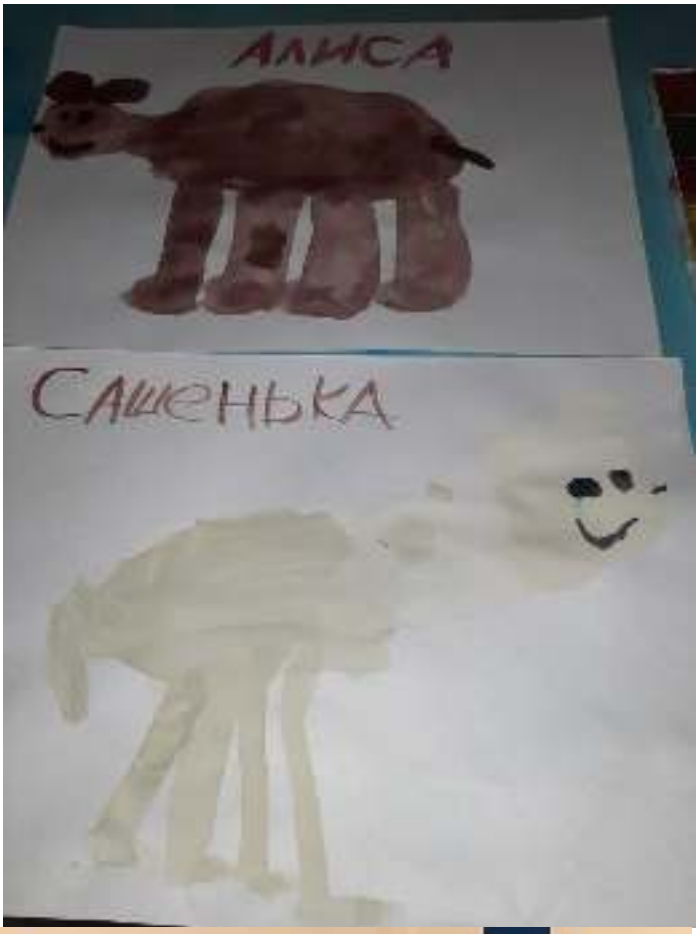
АЛИСА
САШЕНЬКА

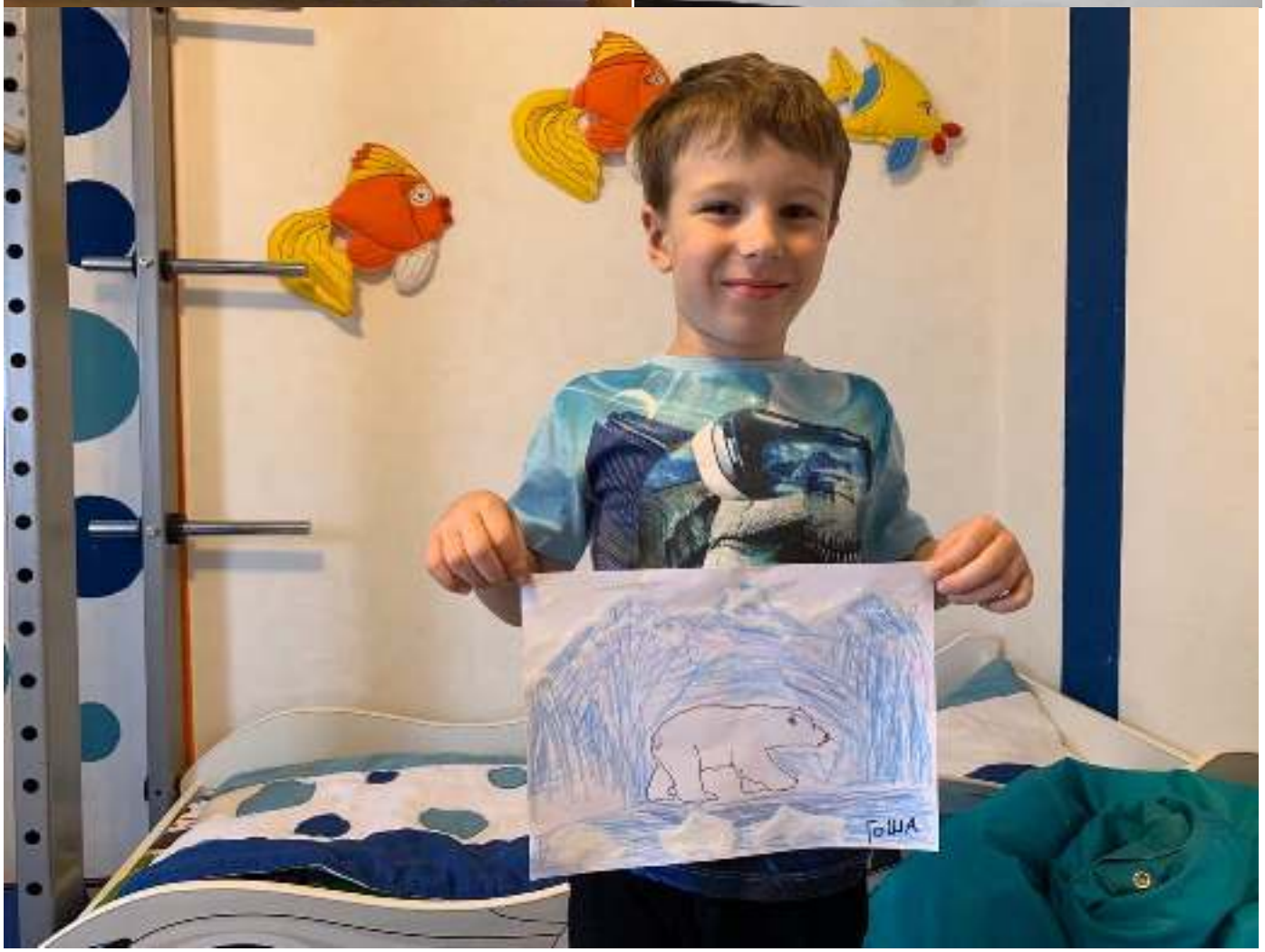
ГОША

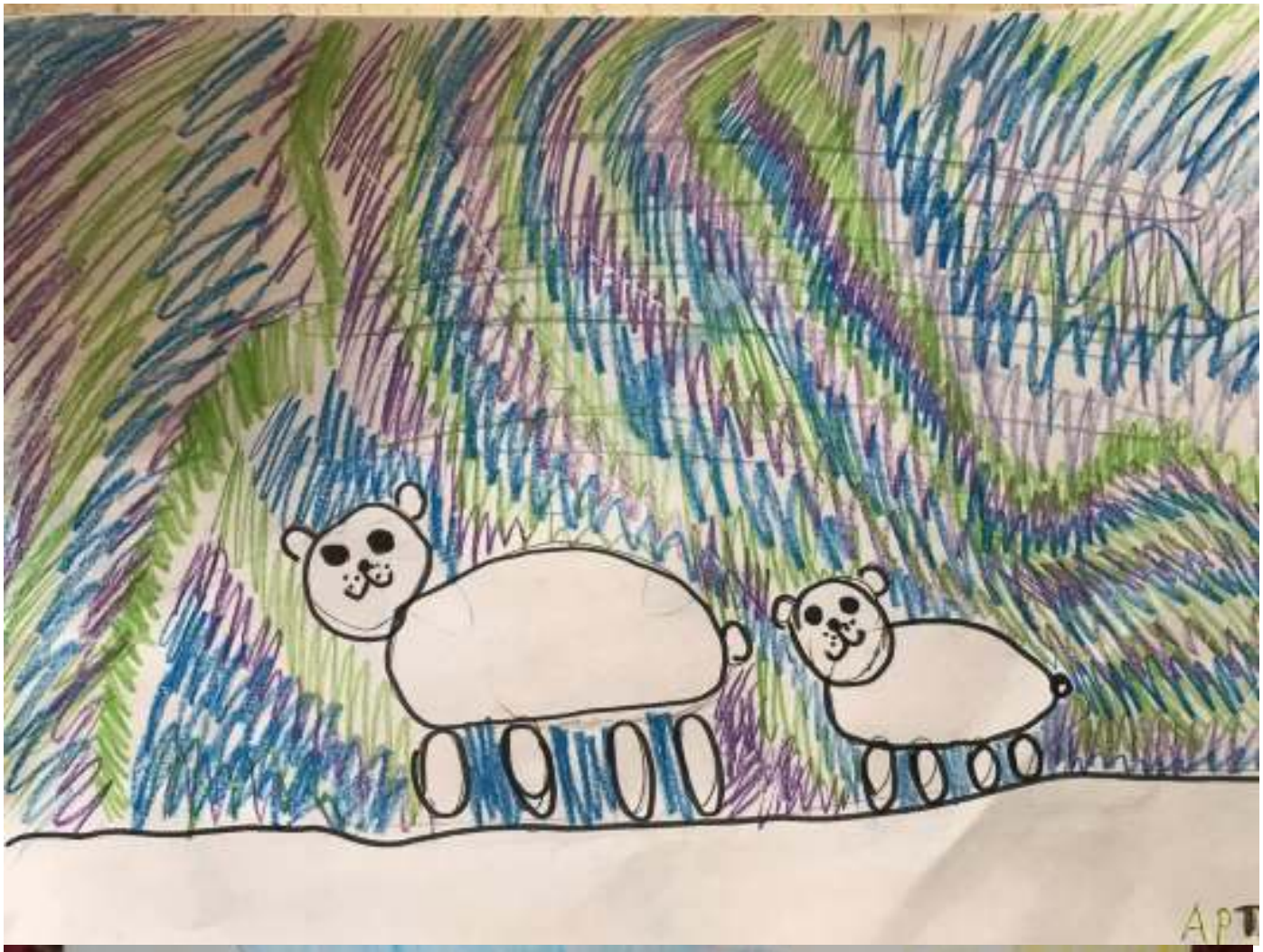
Ap

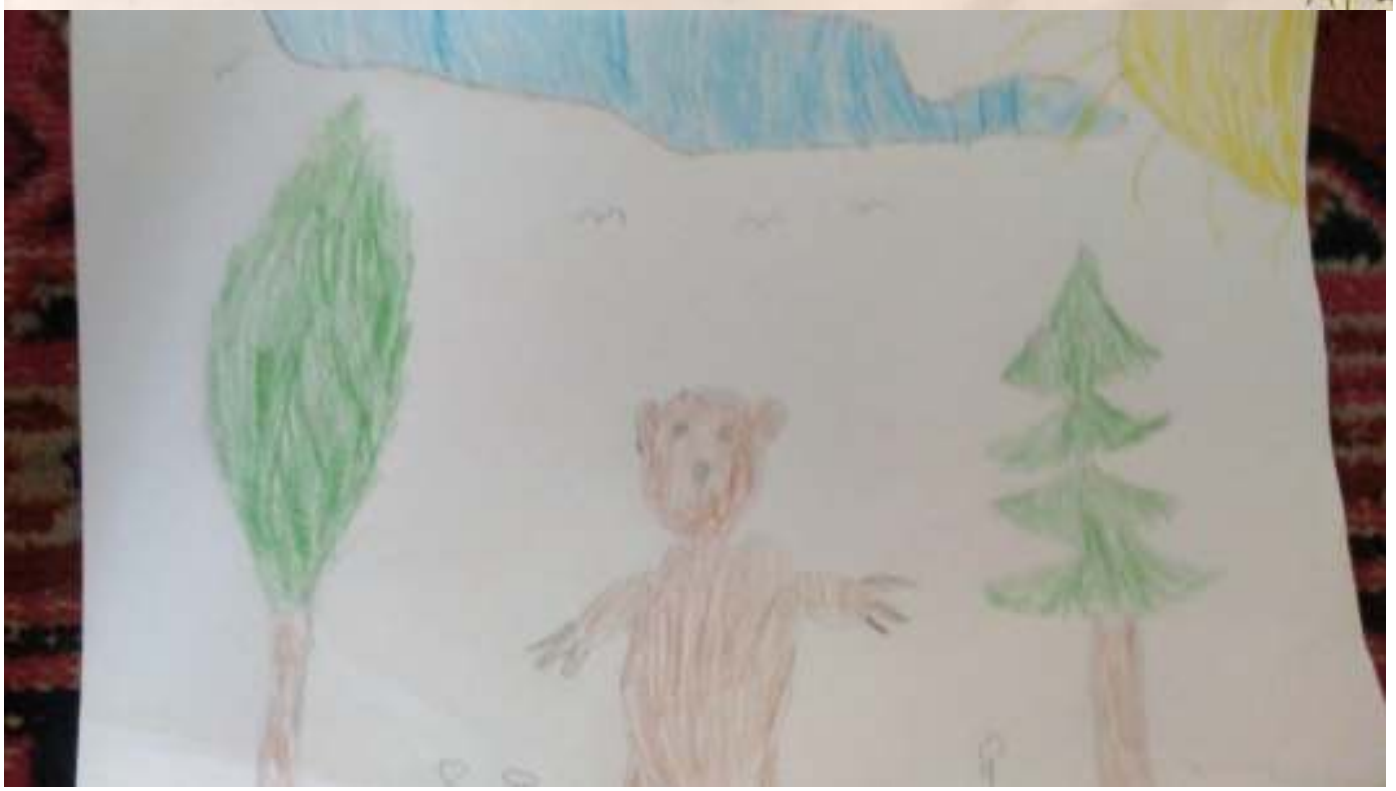

02 группа

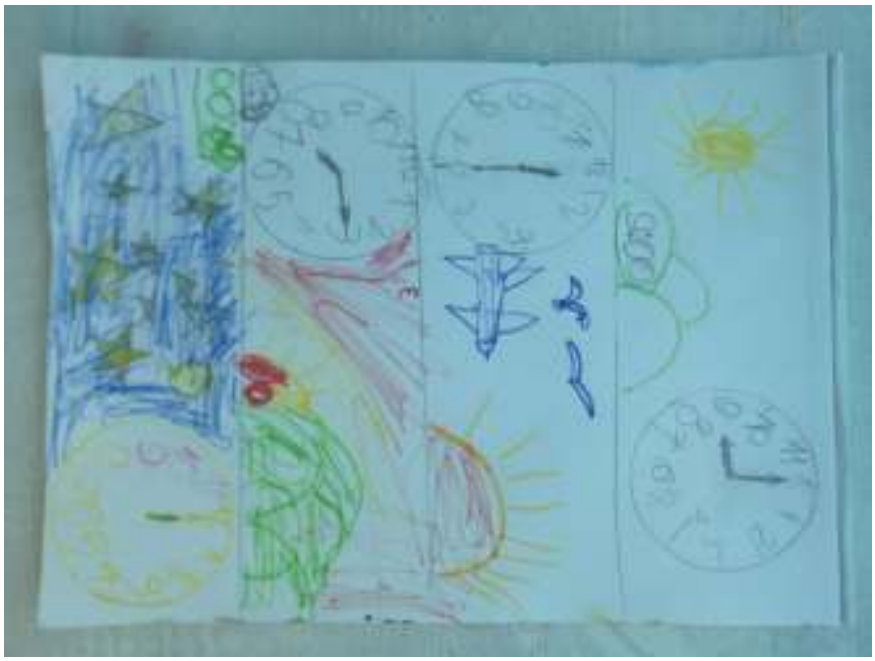

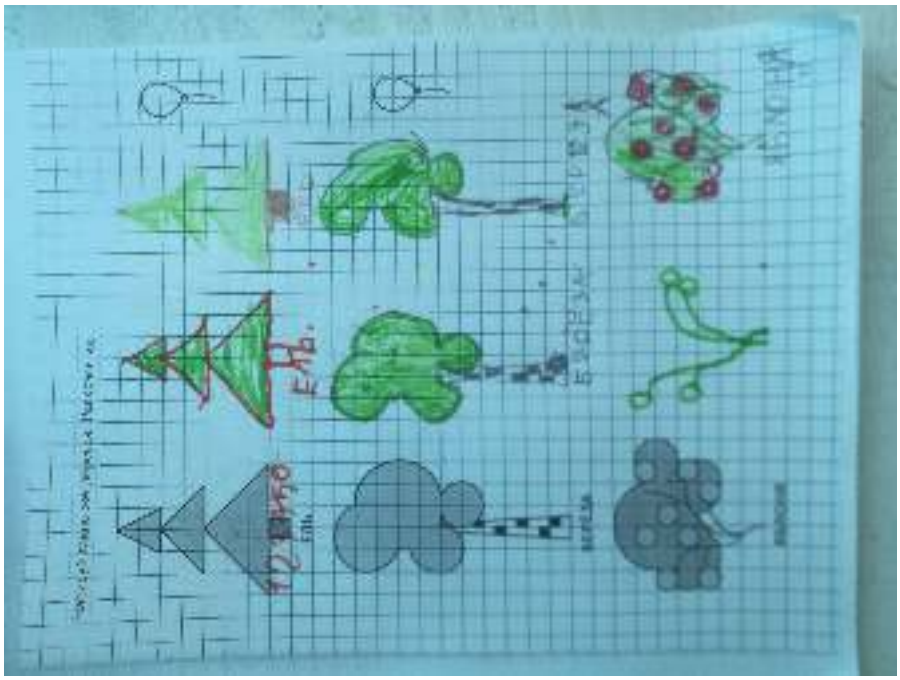

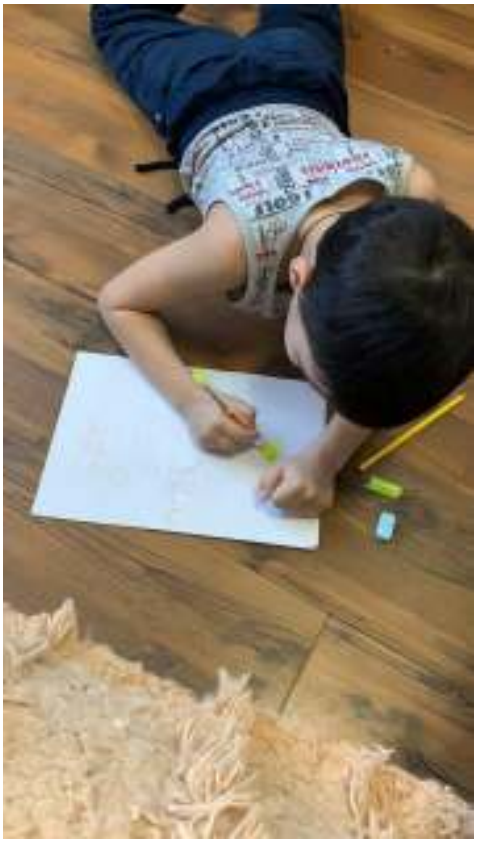

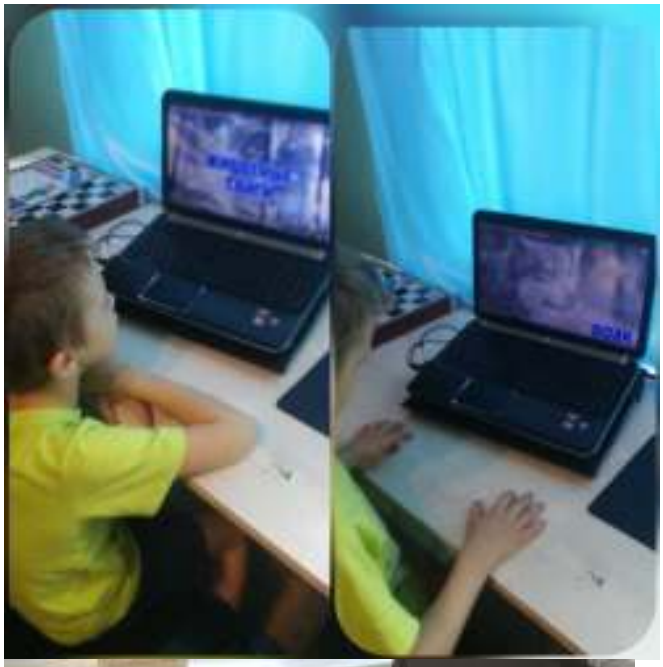

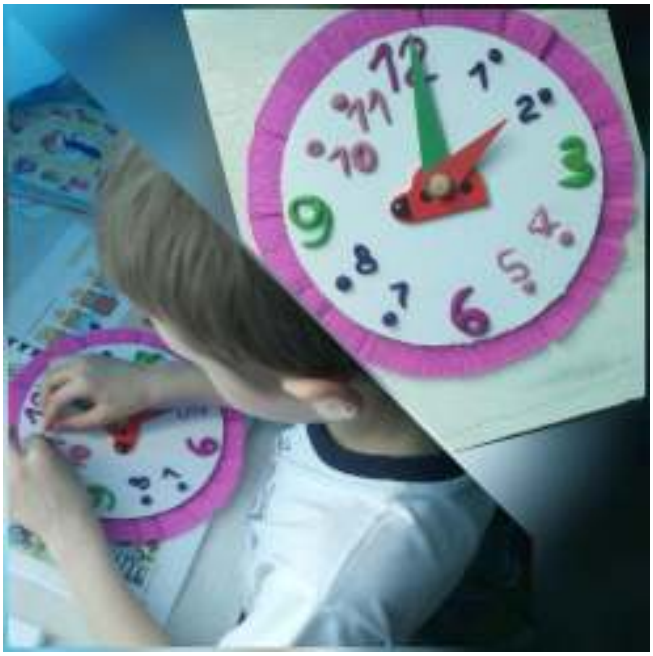

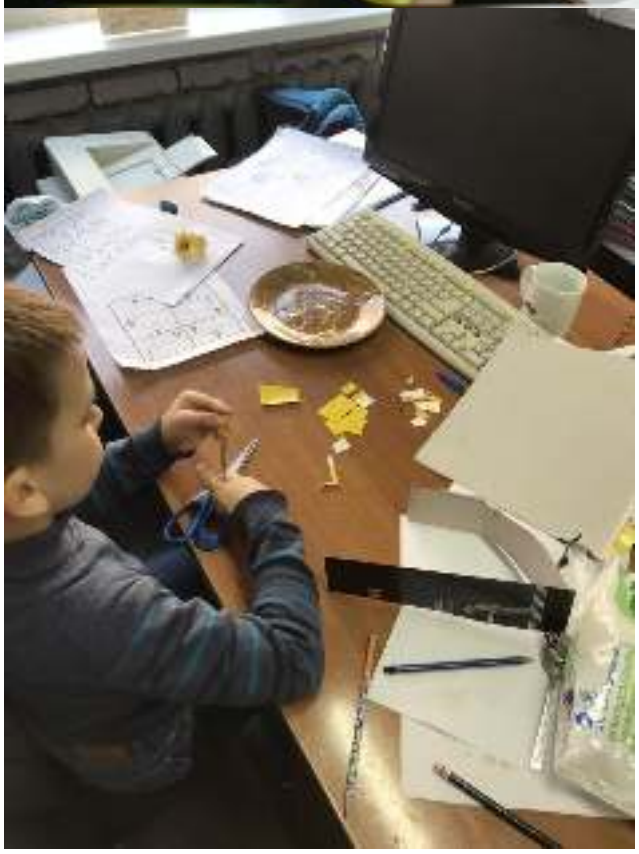

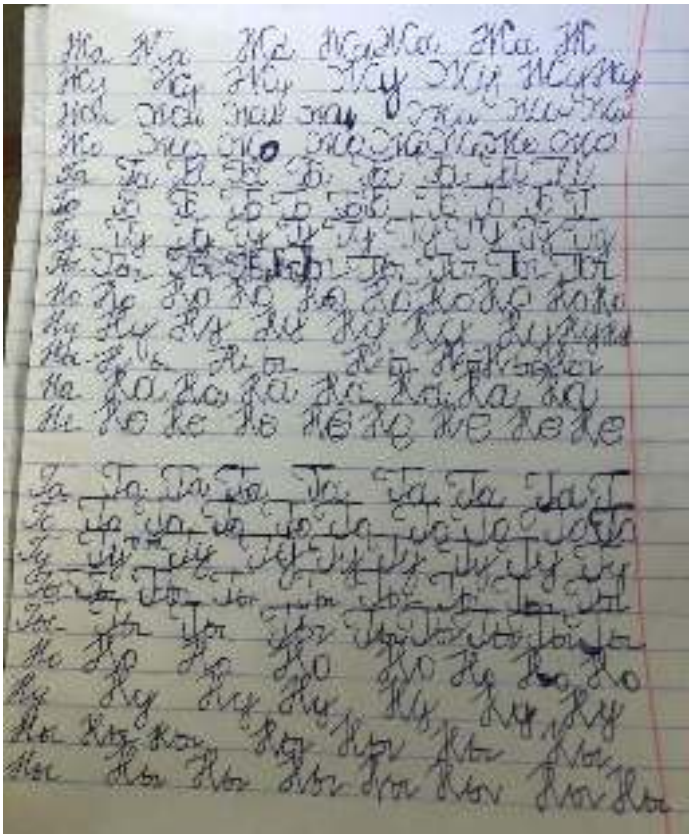

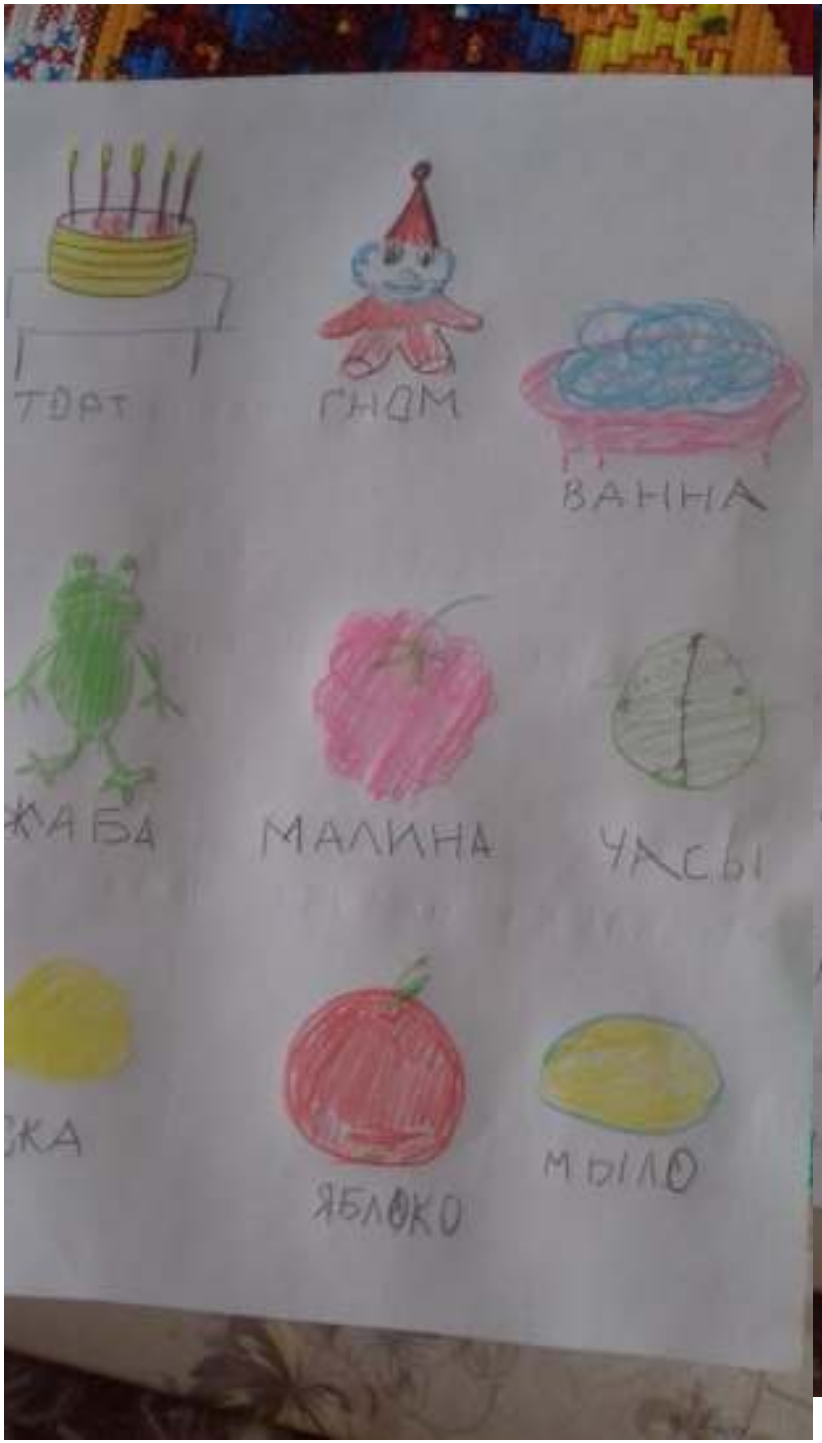
ТОРТ
ГНОМ
ВАННА
ЖАБА
МАЛИНА
ЧАСЫ
ЯБЛОКО
МЫЛО

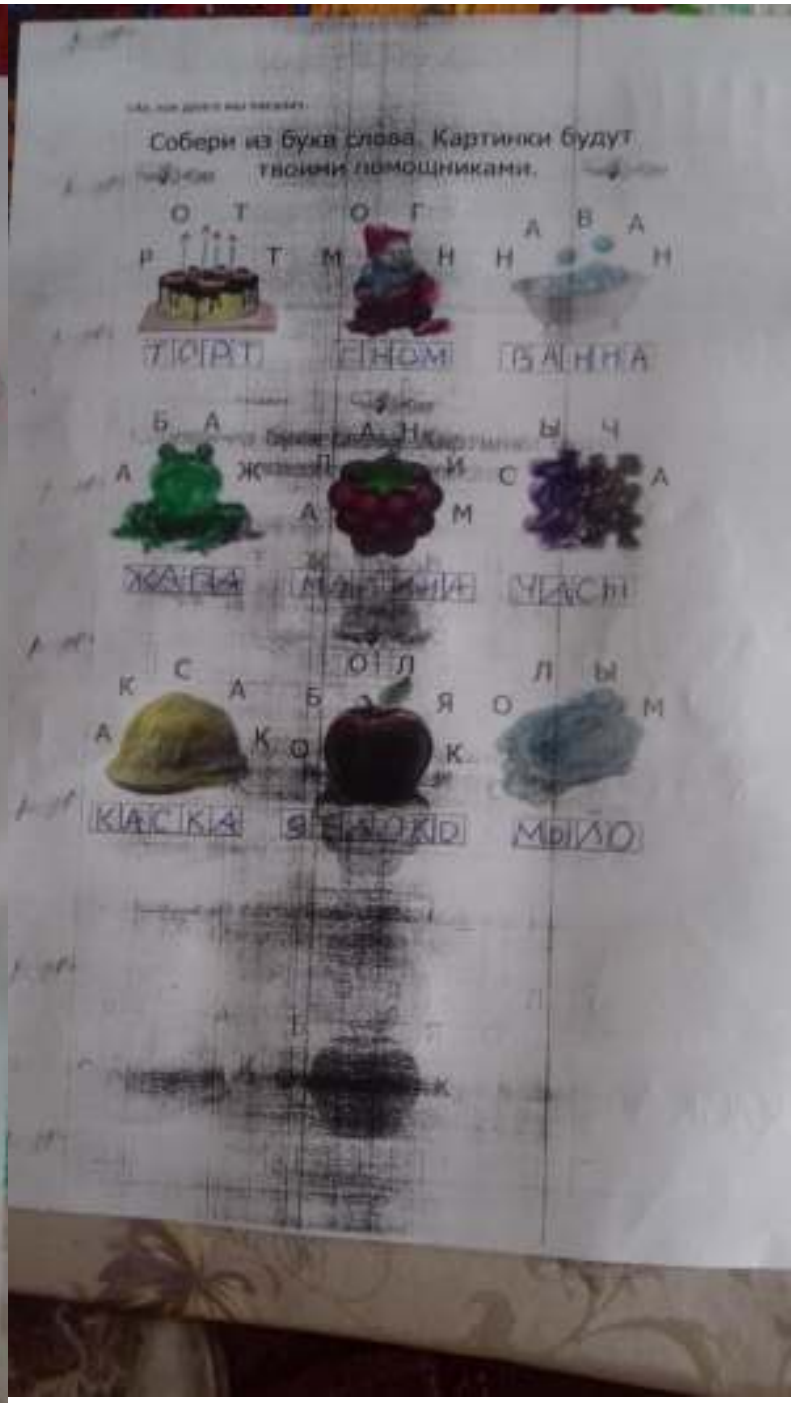

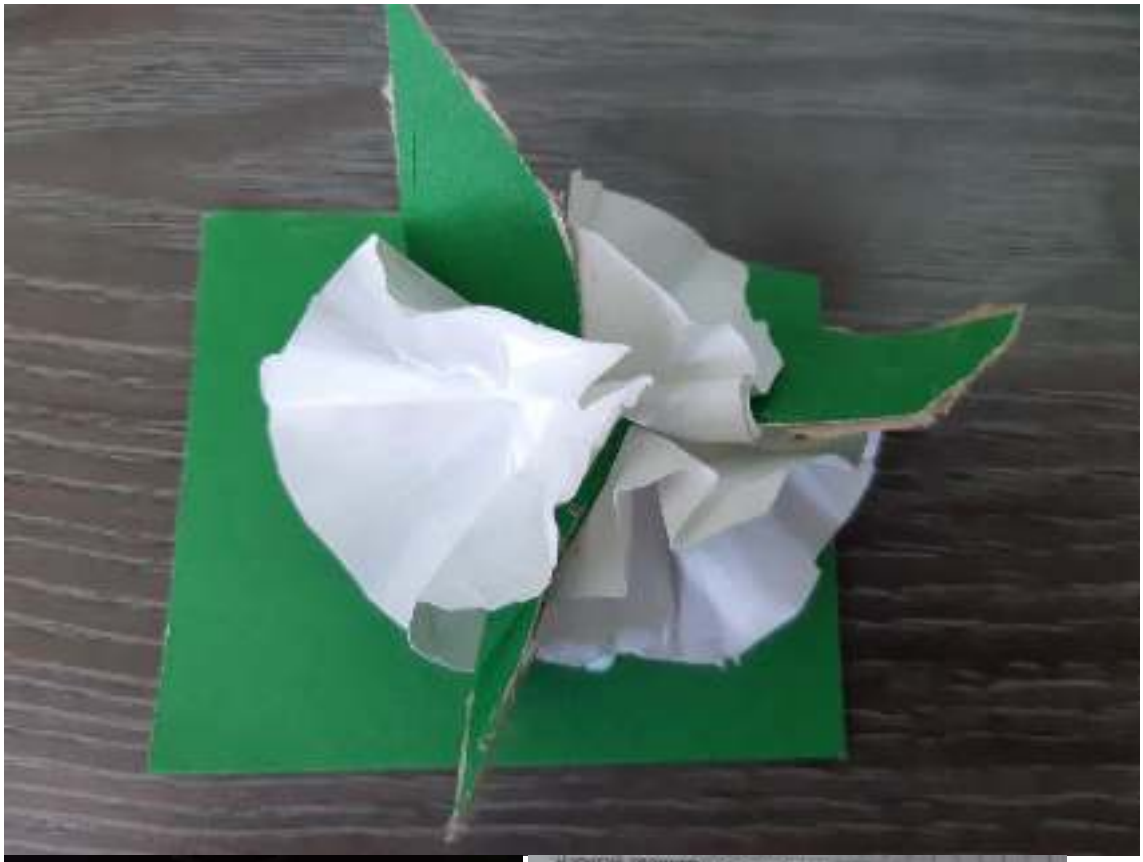

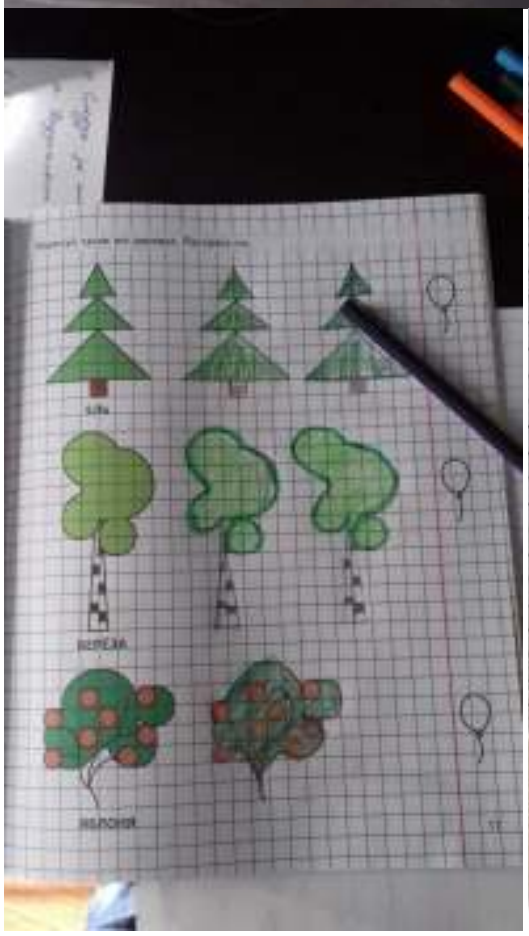

Собери из букв слова. Картинки будут
твоими помощниками.
ТОРТ
ГНОМ
ВАННА
ЖАБА
МАЛИНА
ЧАСЫ
КАСКА
ЯБЛОКО
МЫЛО

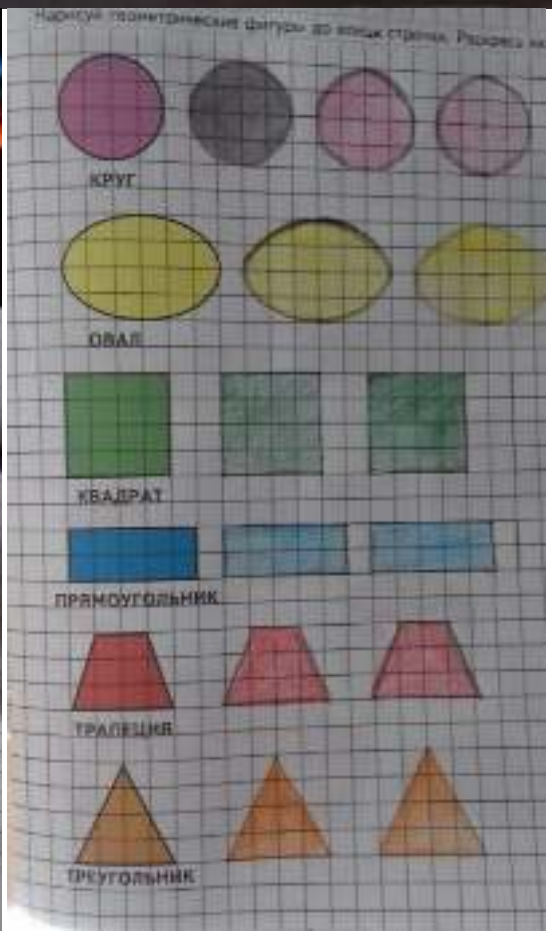

ЕЛЬ
ВЕРБА
ЯБЛОНЯ

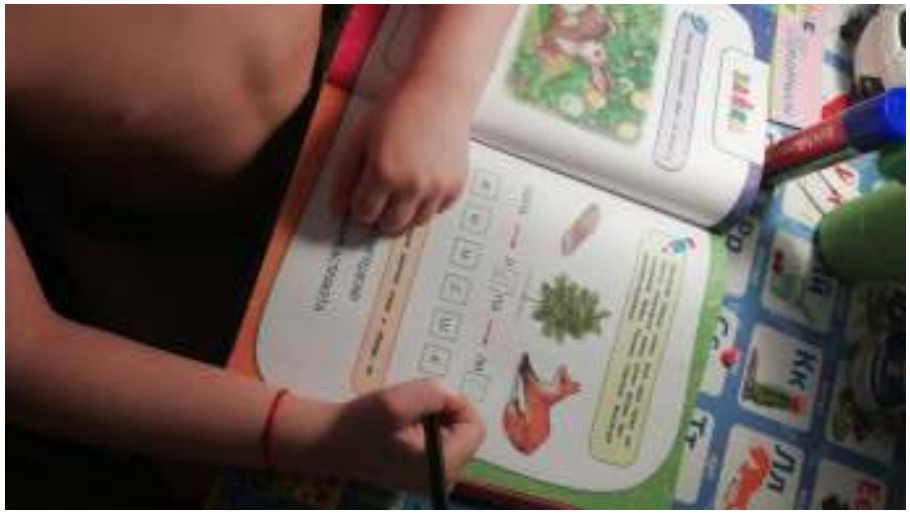

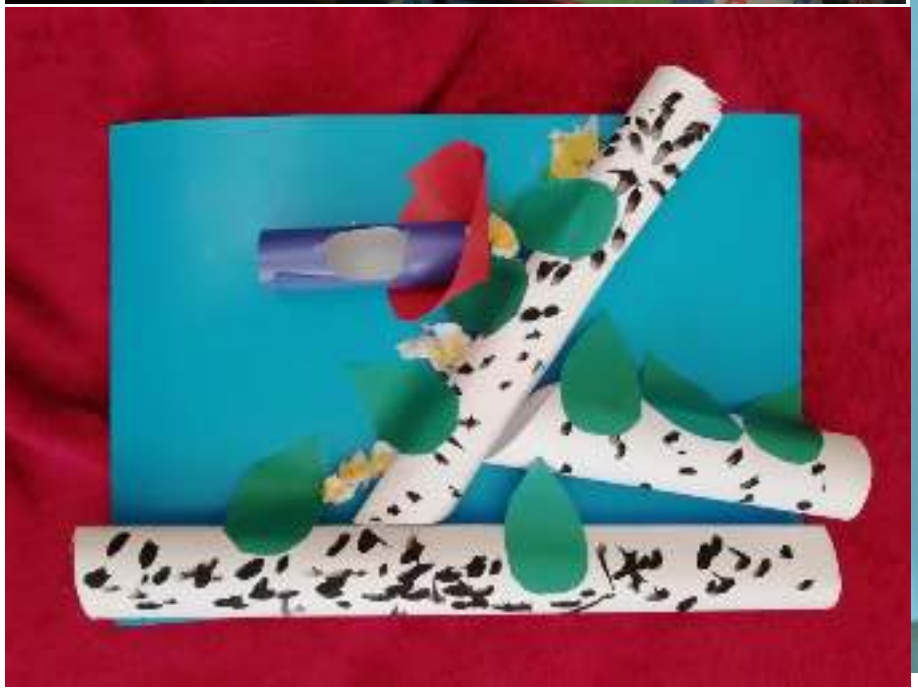

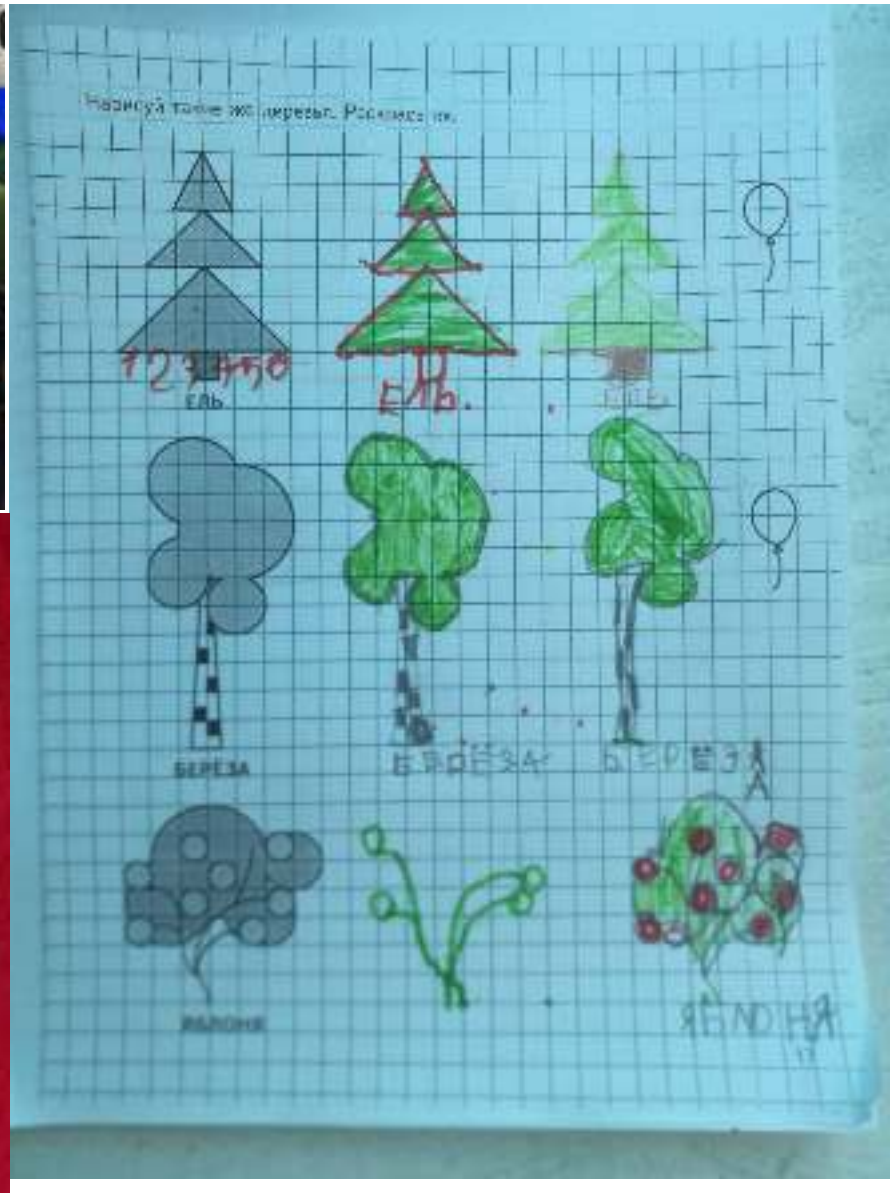

КРУГ
ОВАЛ
КВАДРАТ
ПРЯМОУГОЛЬНИК
ТРАПЕЦИЯ
ТРЕУГОЛЬНИК

ЕЛЬ
ЕЛЬ
БЕРЕЗА
БЕРЕЗА
БЕРЕЗА
ЯБЛОНЯ

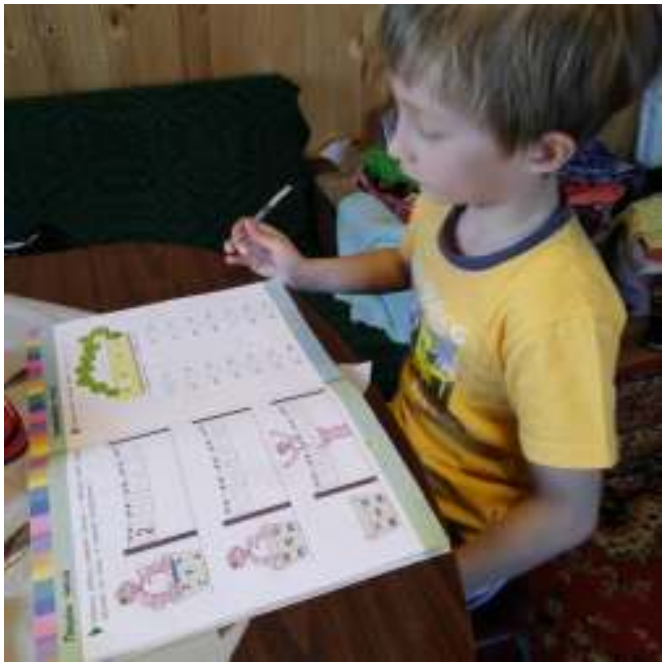

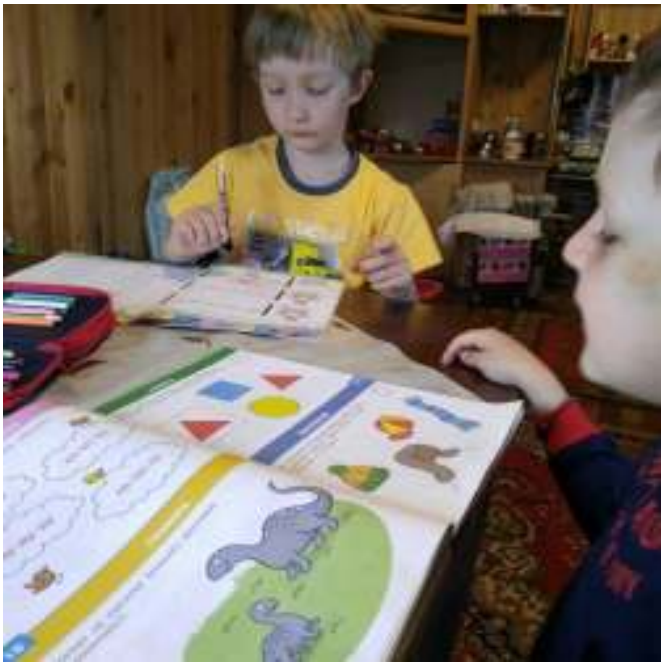

03 группа

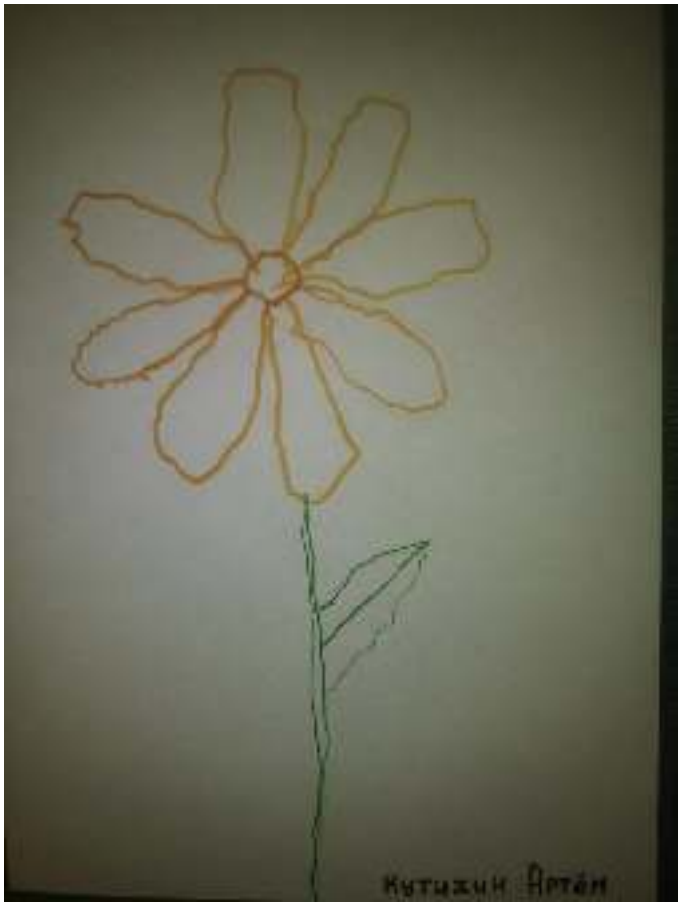

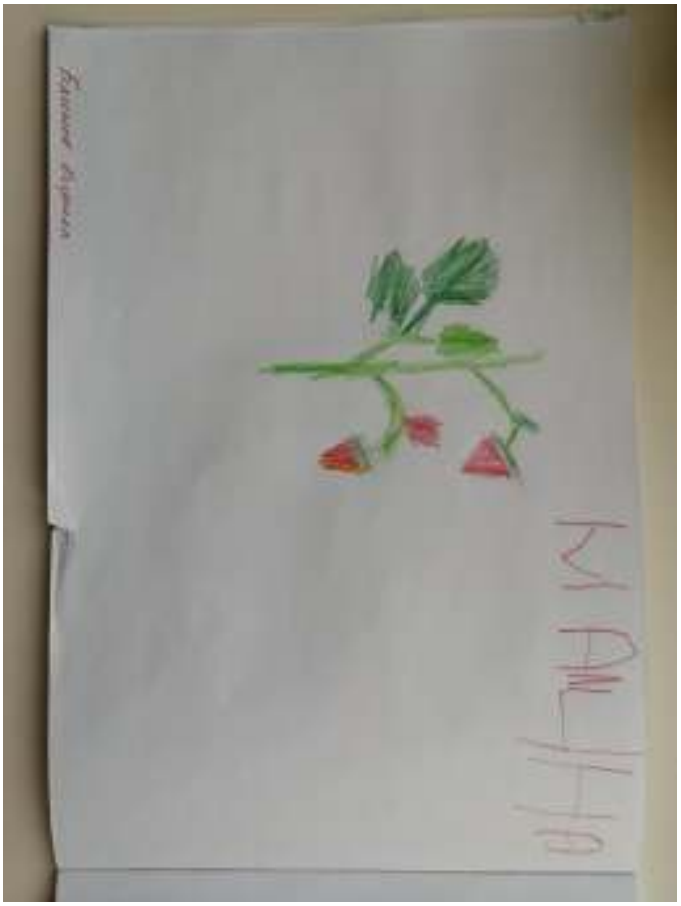

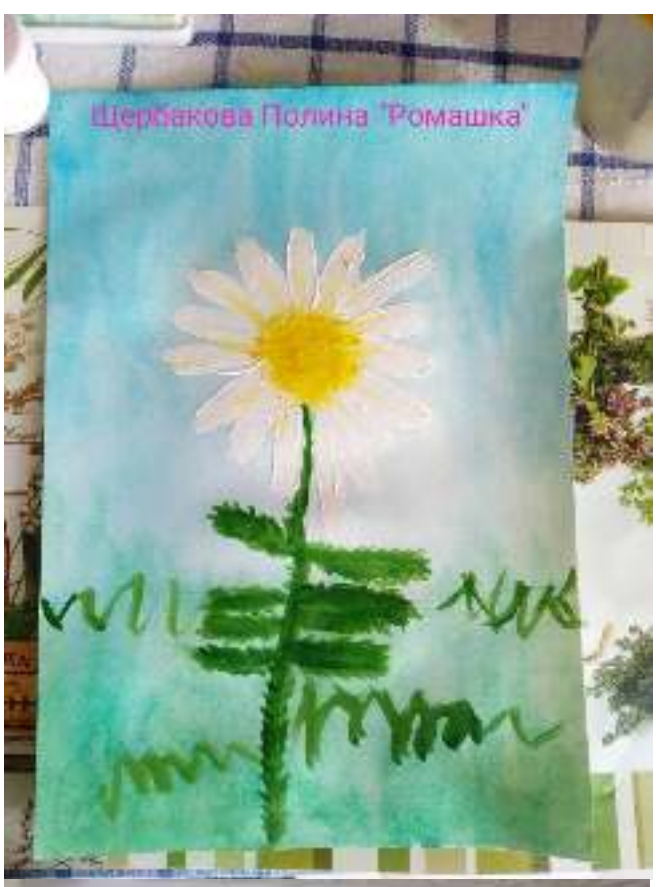
Щеркакова Полина "Ромашка"

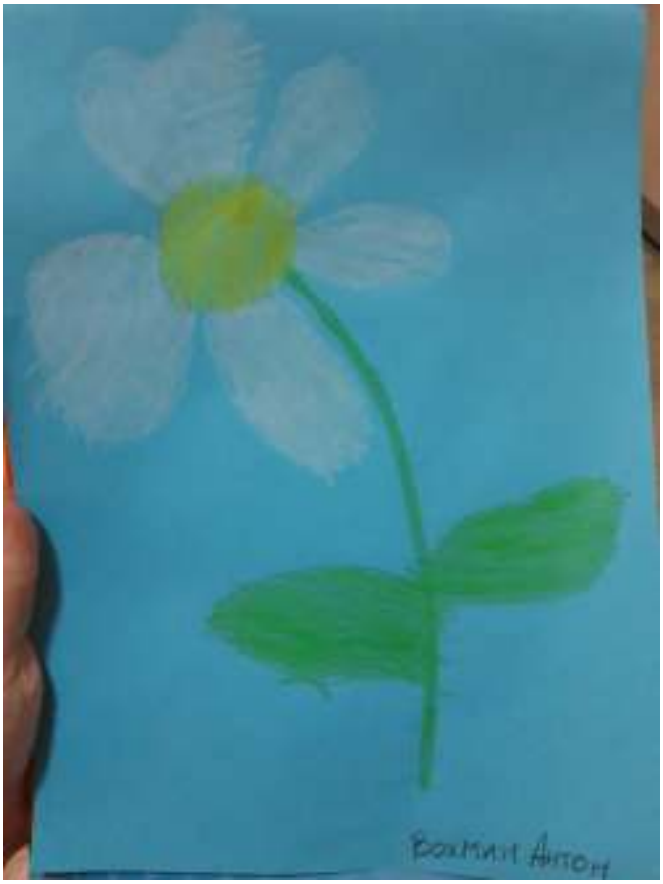

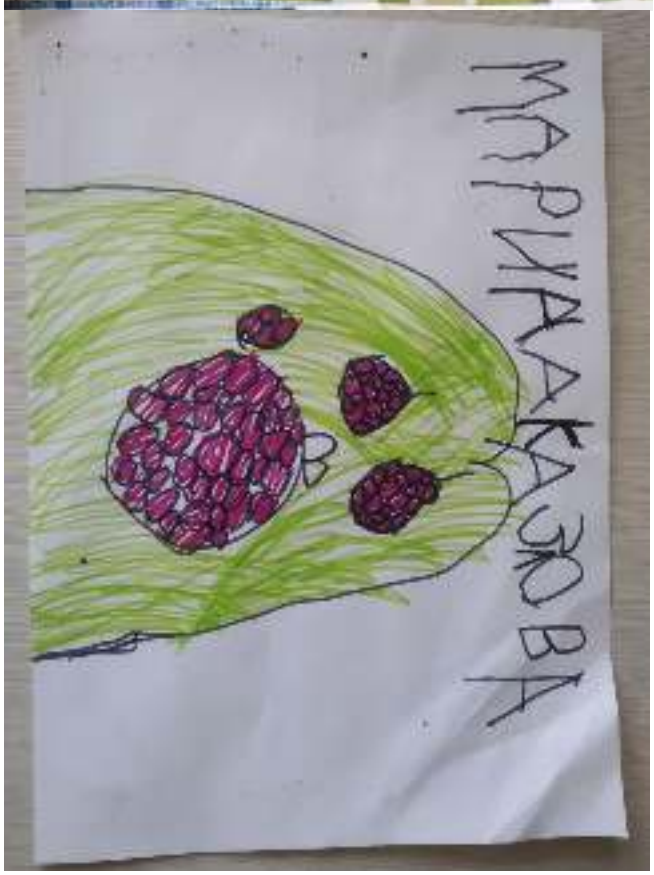
МАРИАЛАКАЗОВА

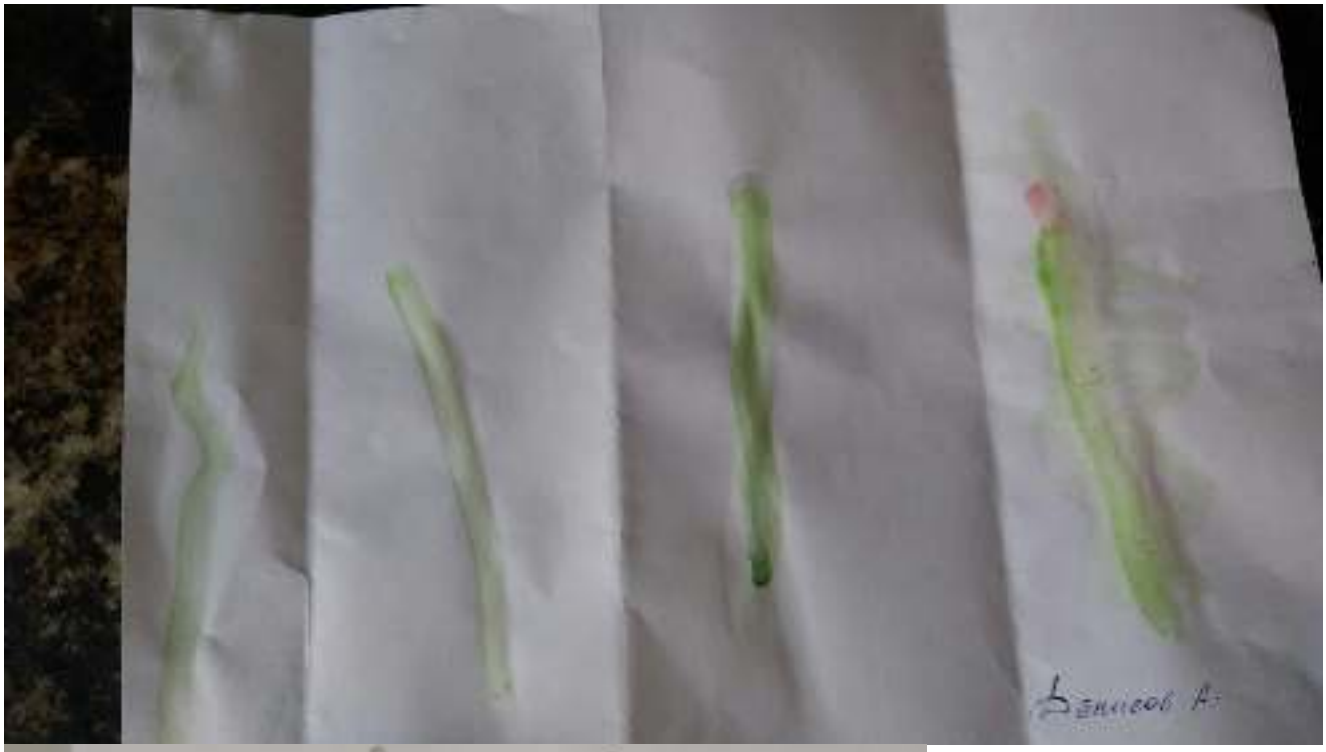

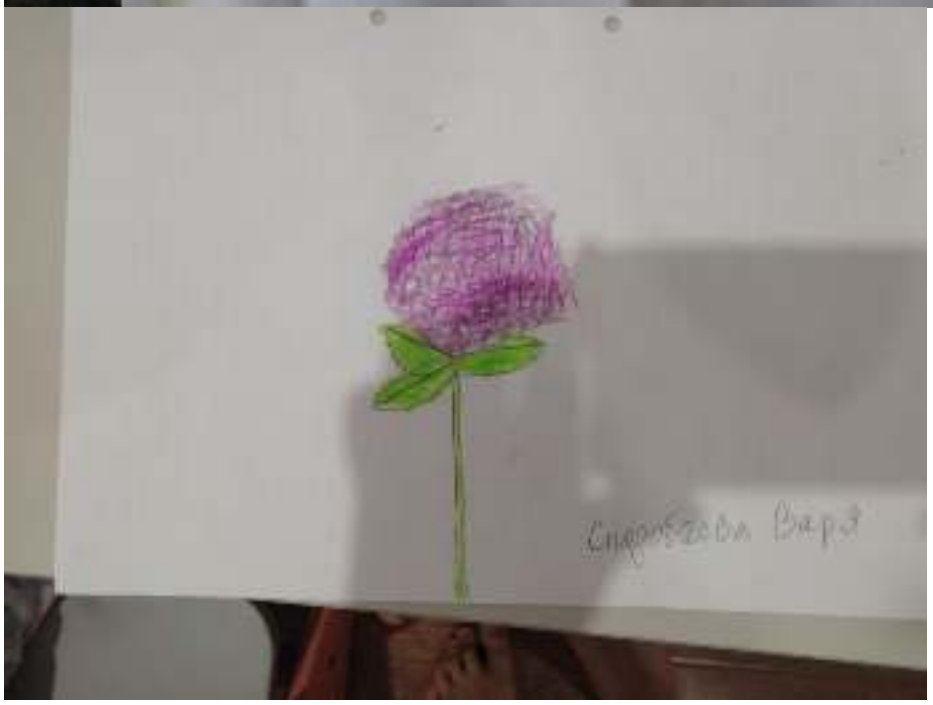

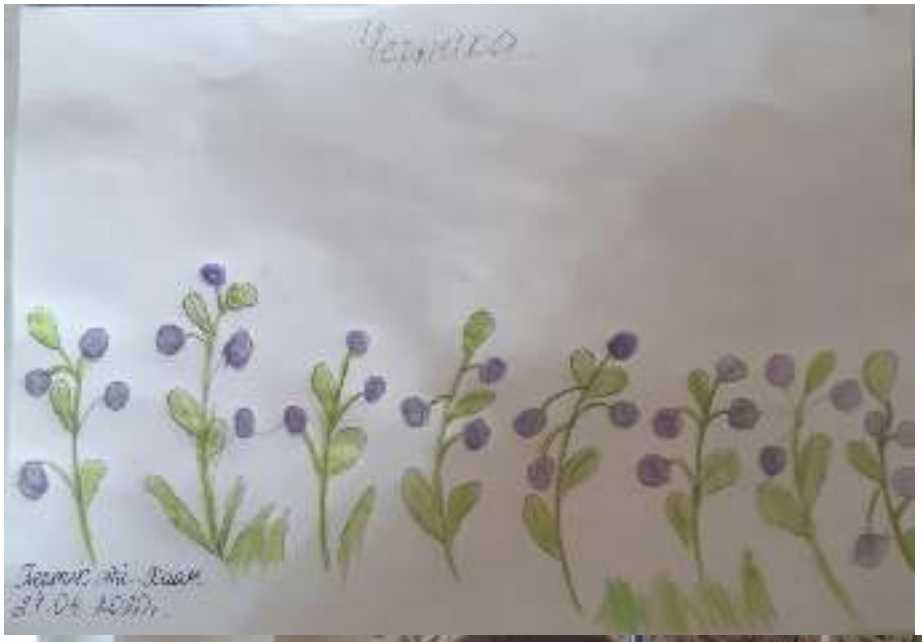

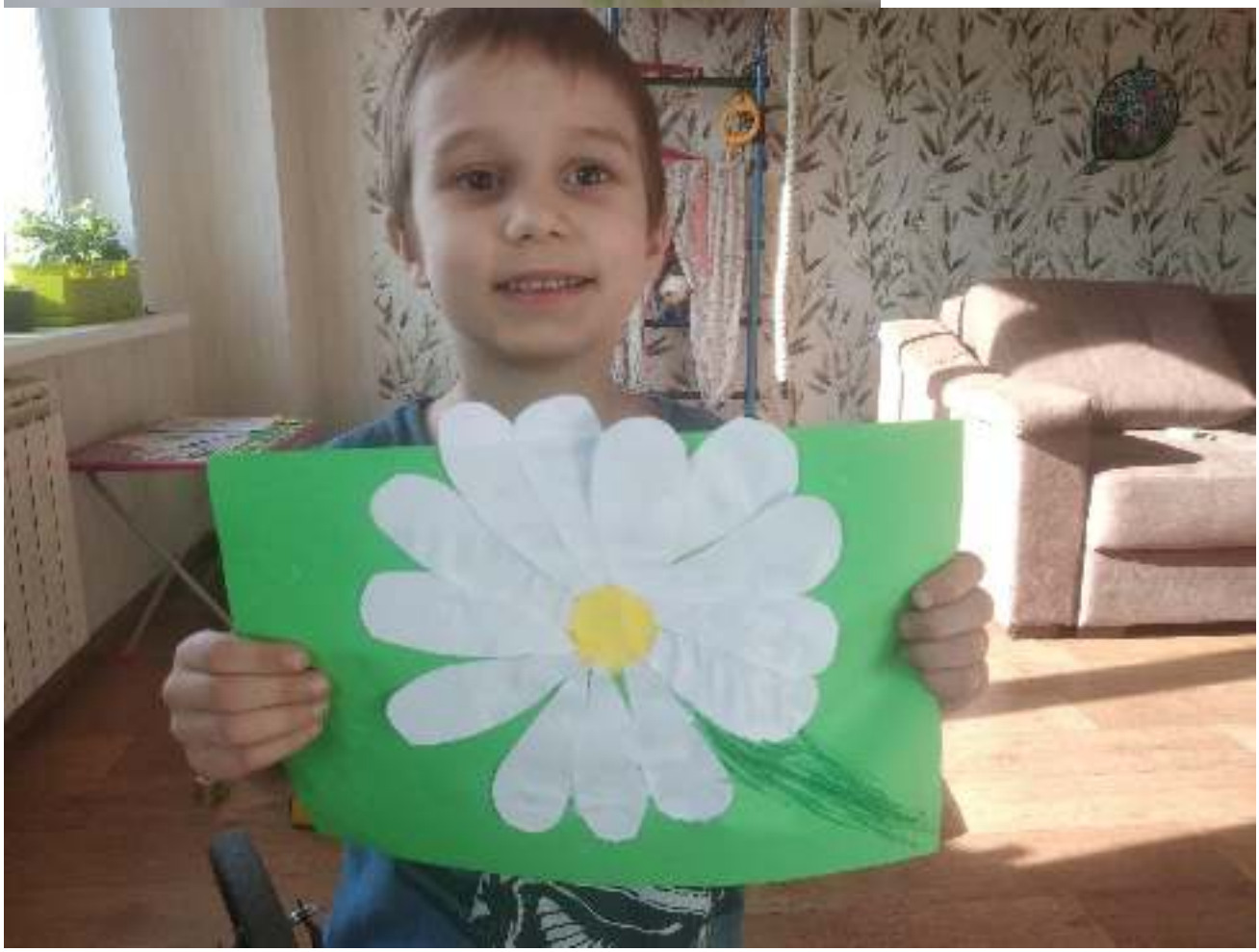

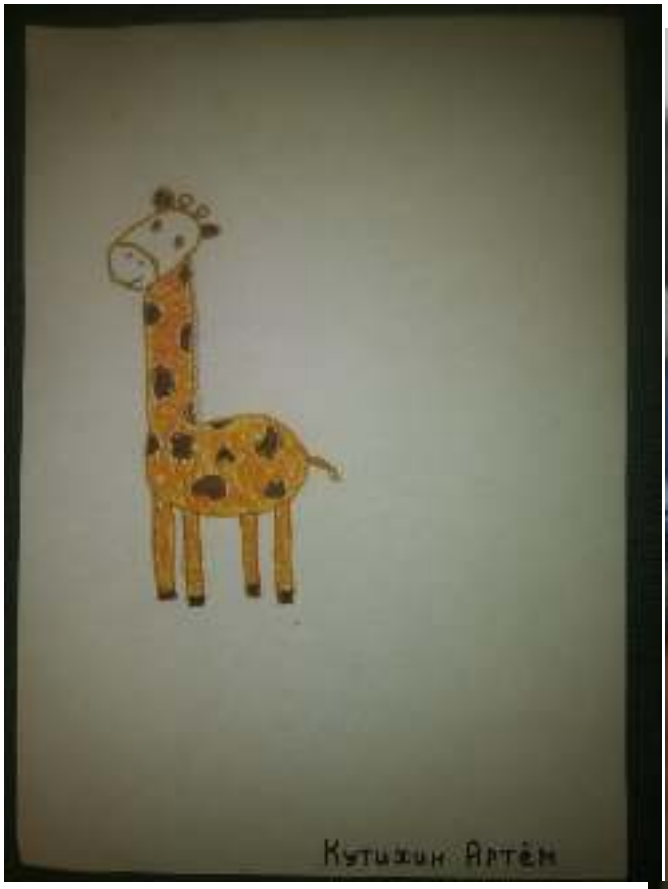
Кутижин Артём

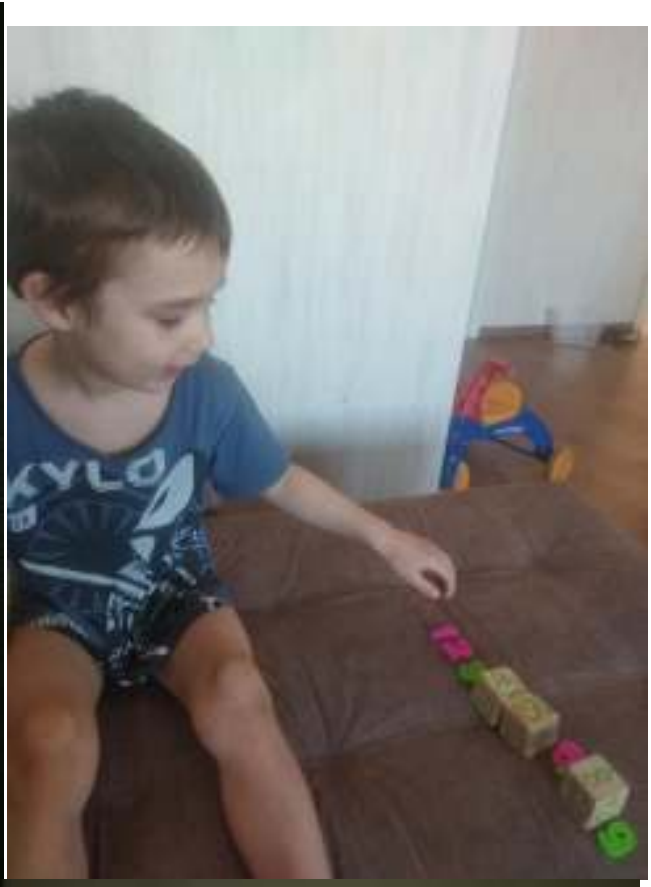

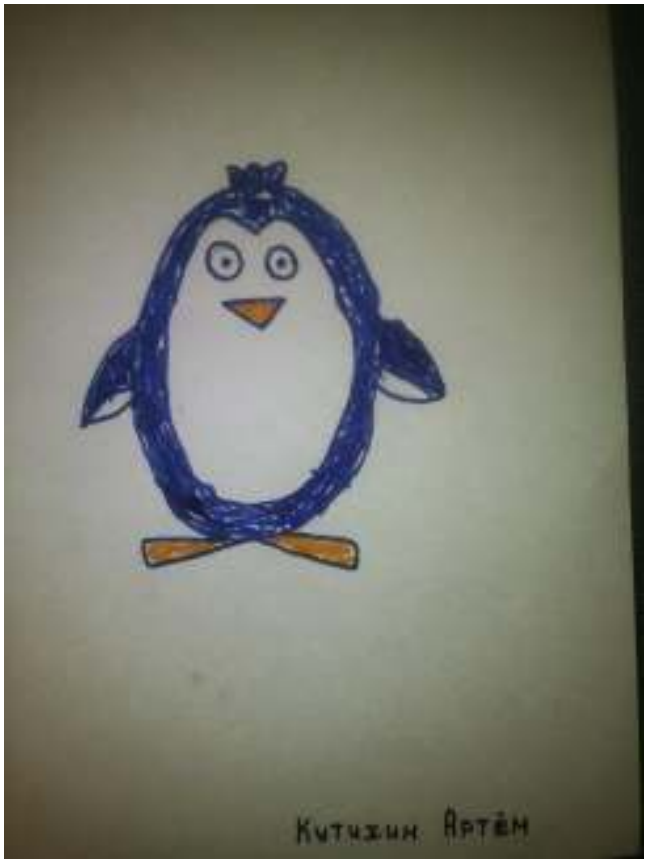
Кутижин Артём

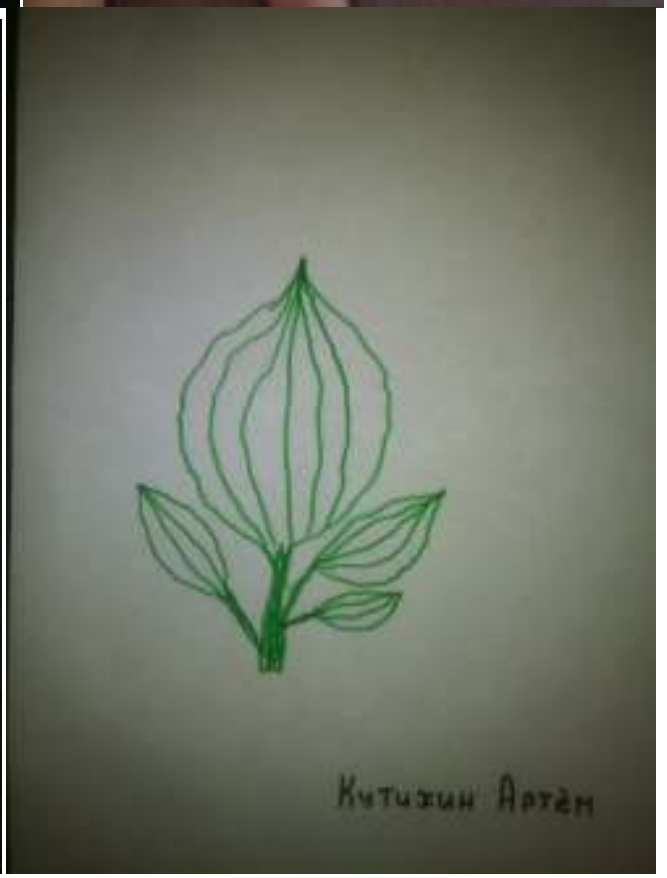
Кутижин Артём

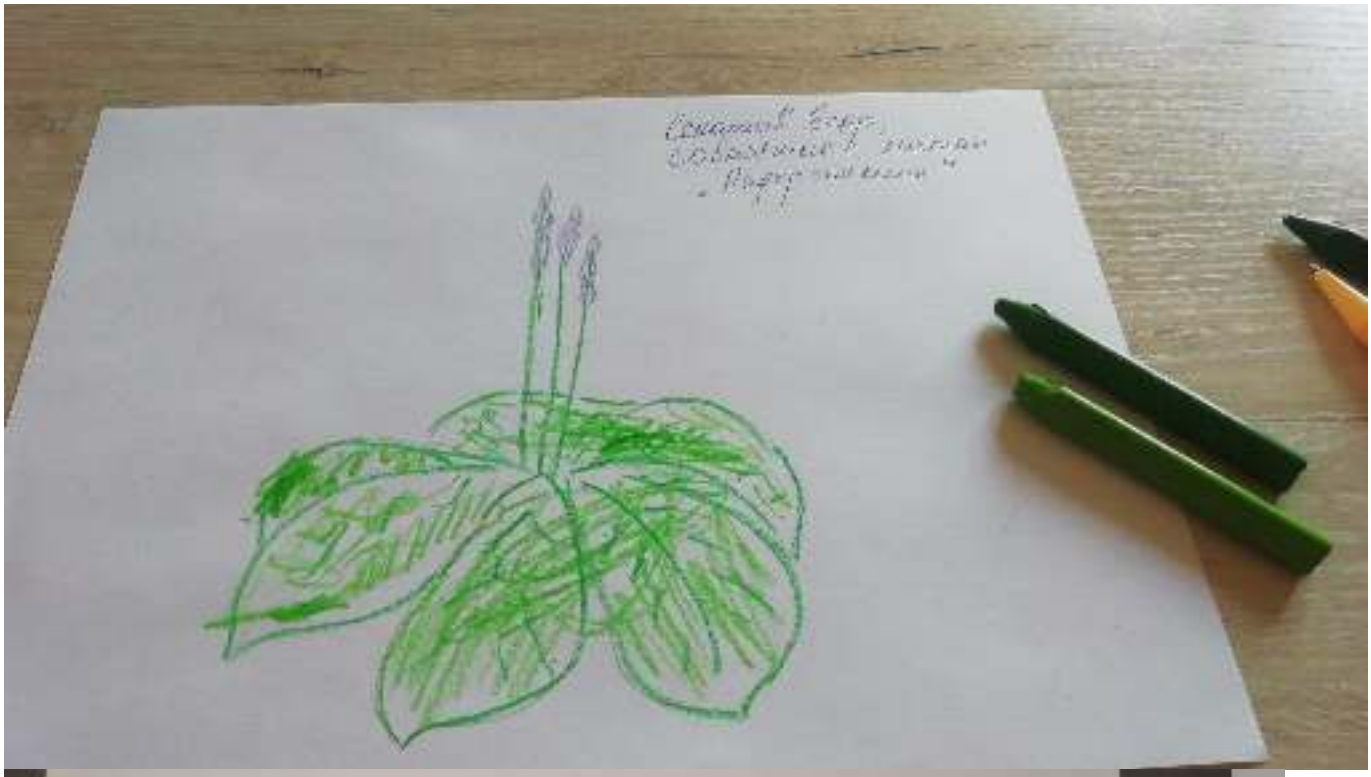

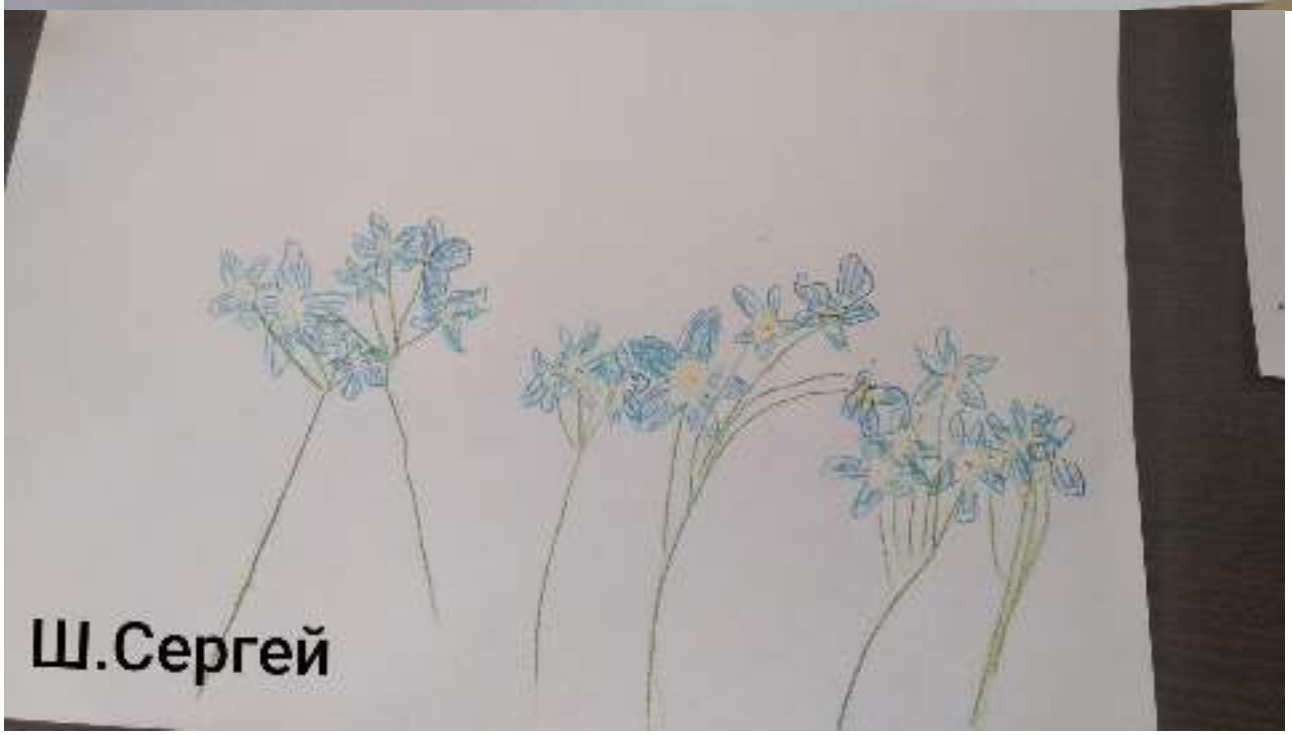
Ш.Сергей

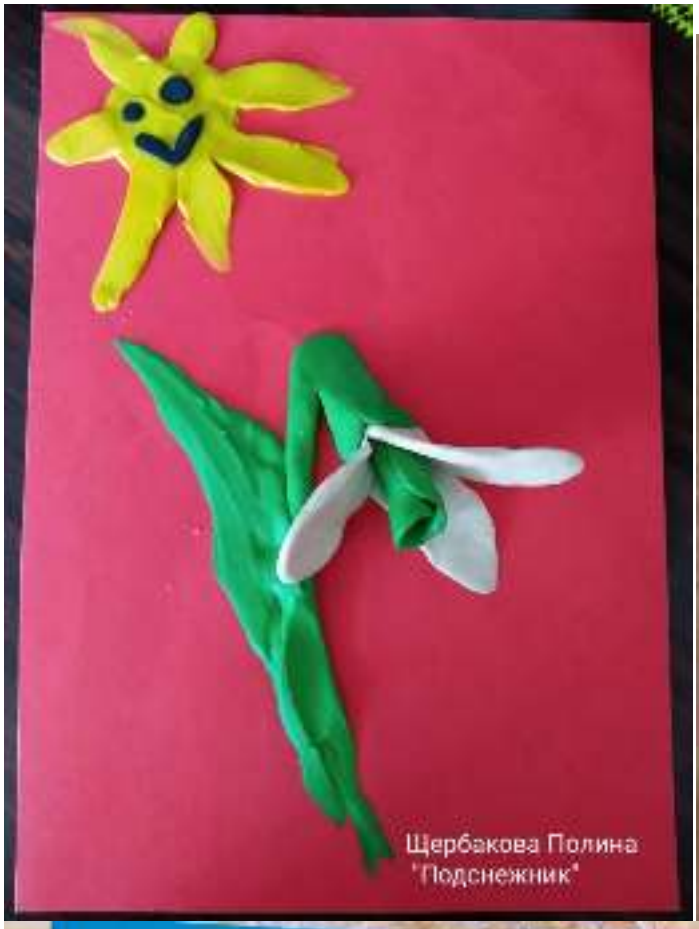
Щербакова Полина
"Подснежник"

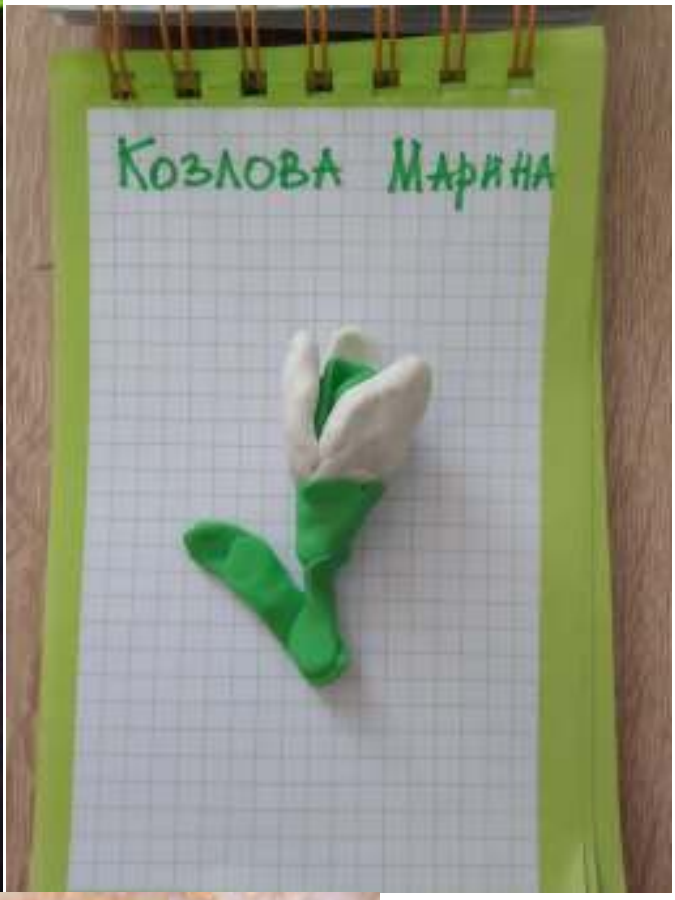
Козлова Марина

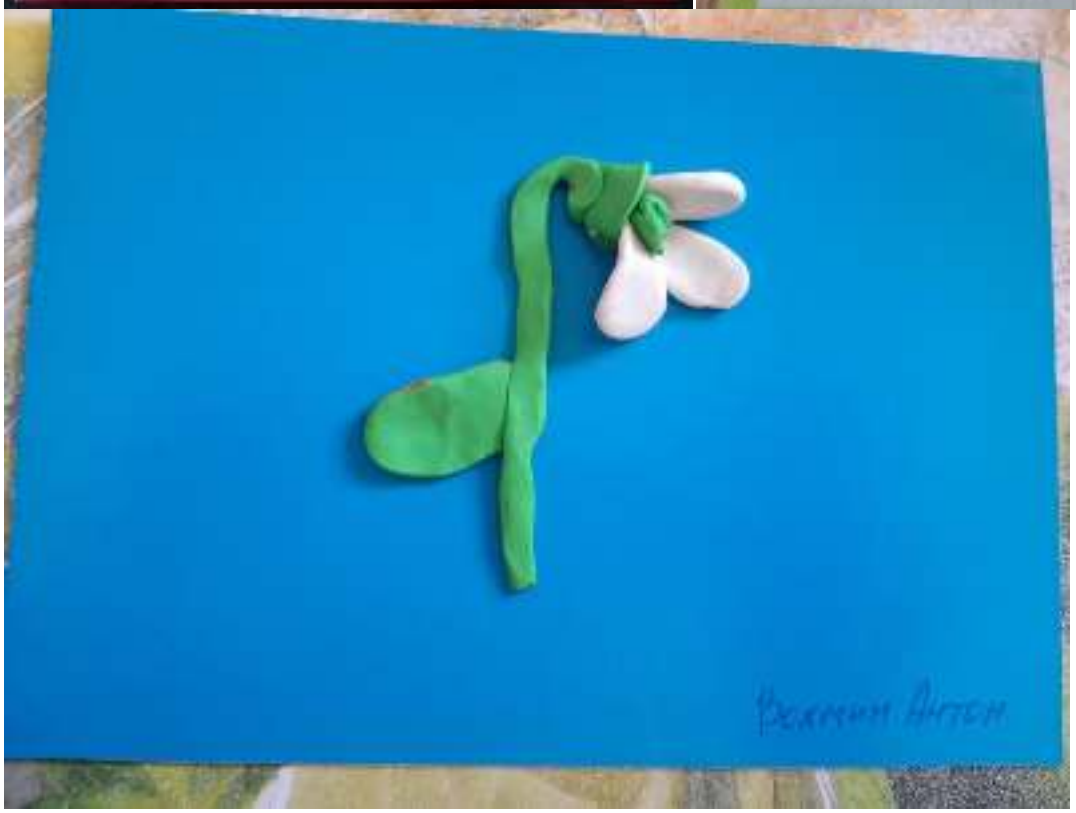

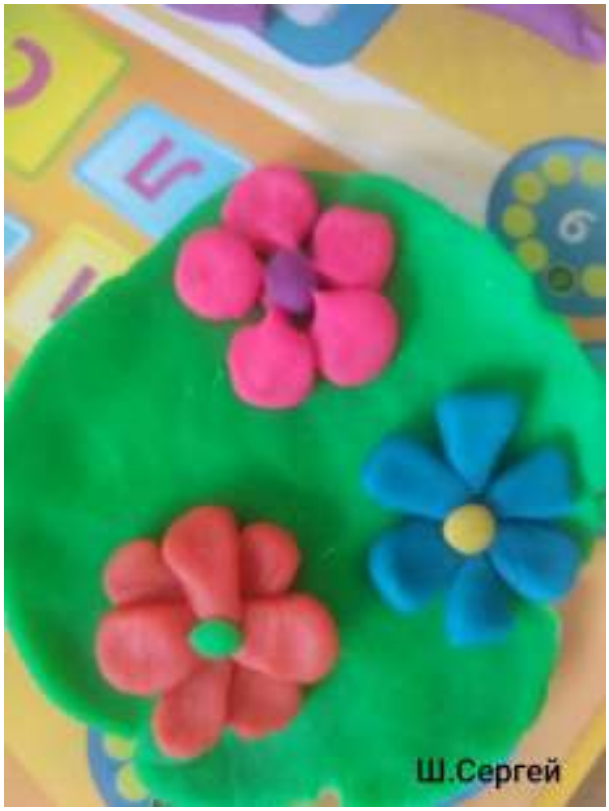

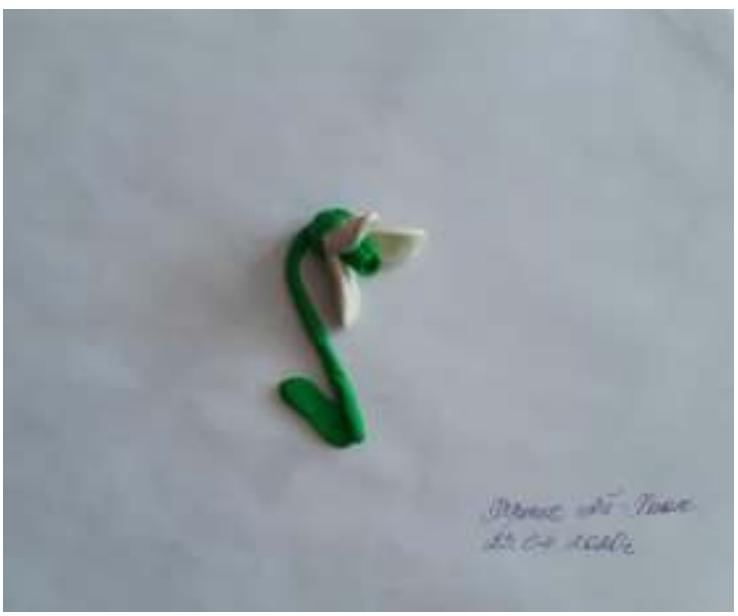

04 группа

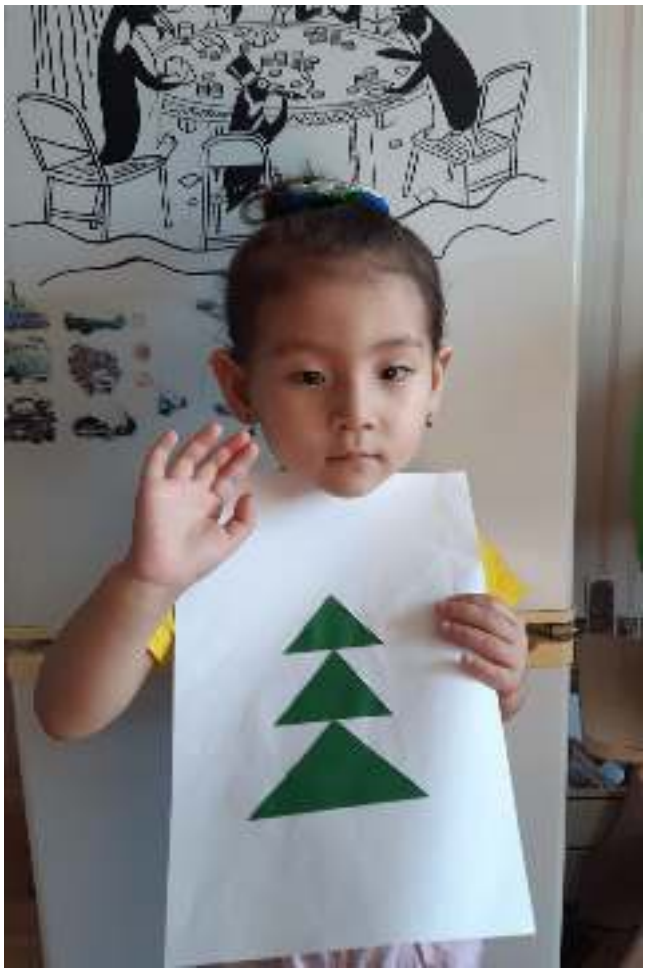

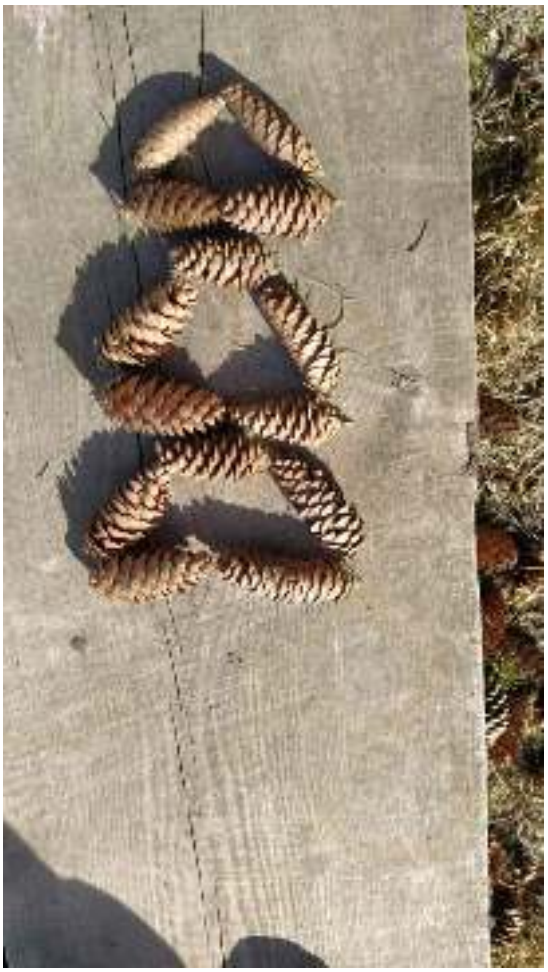

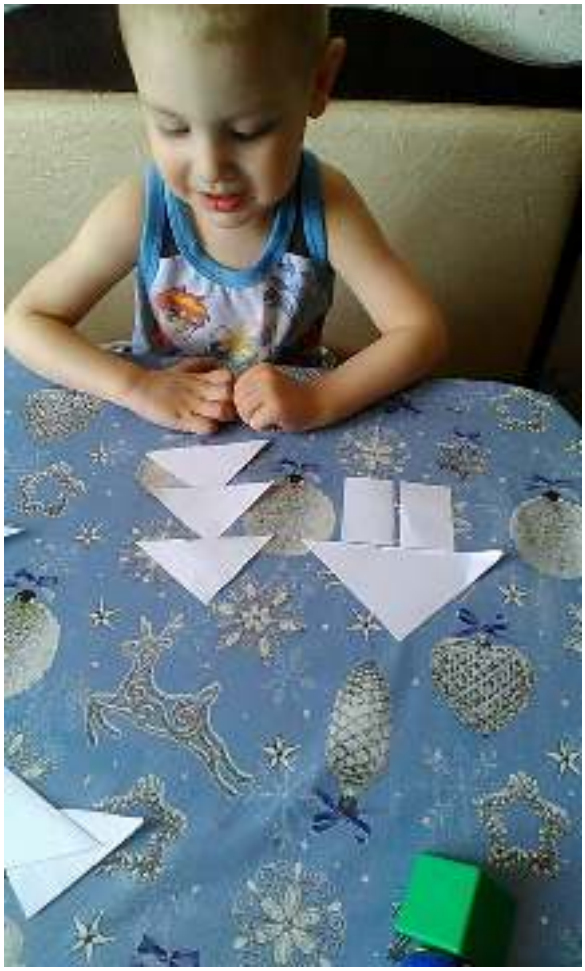

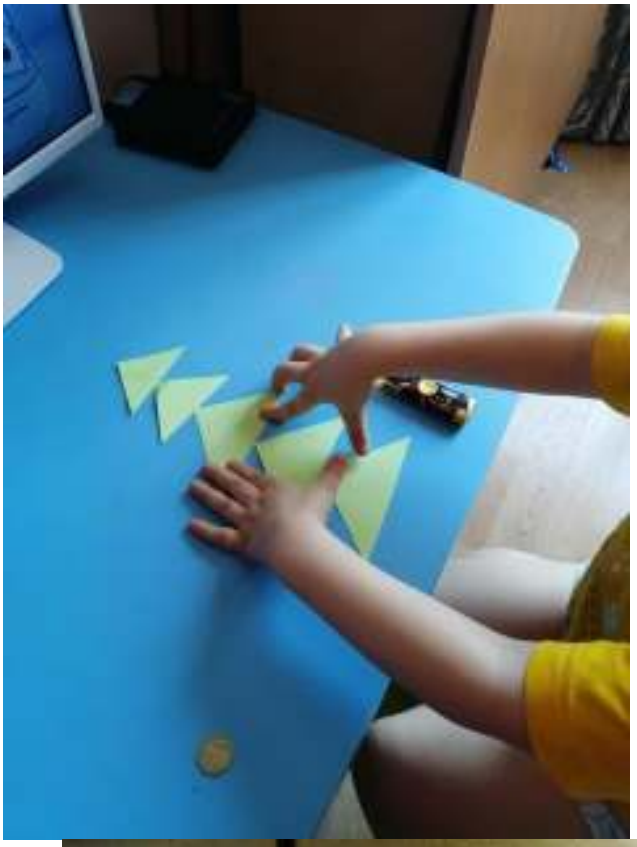

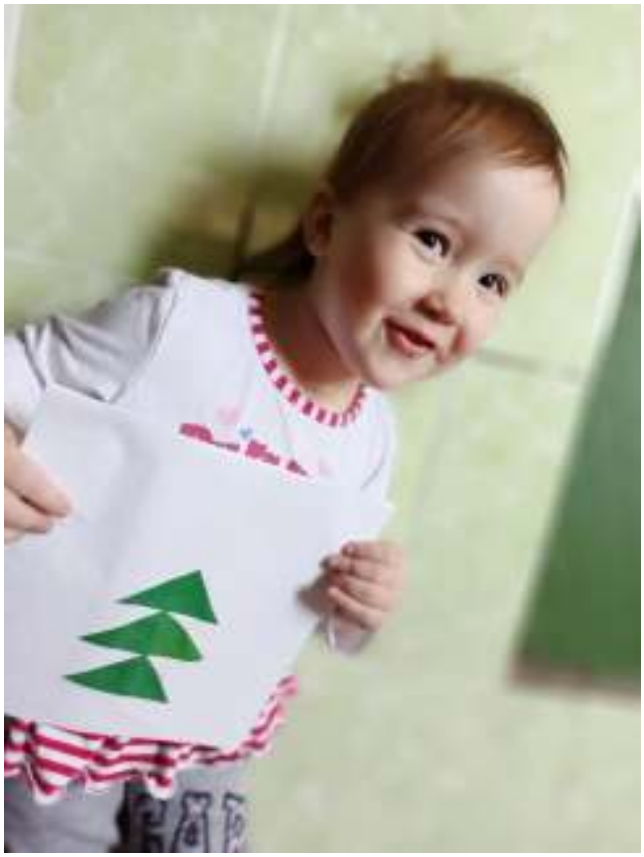

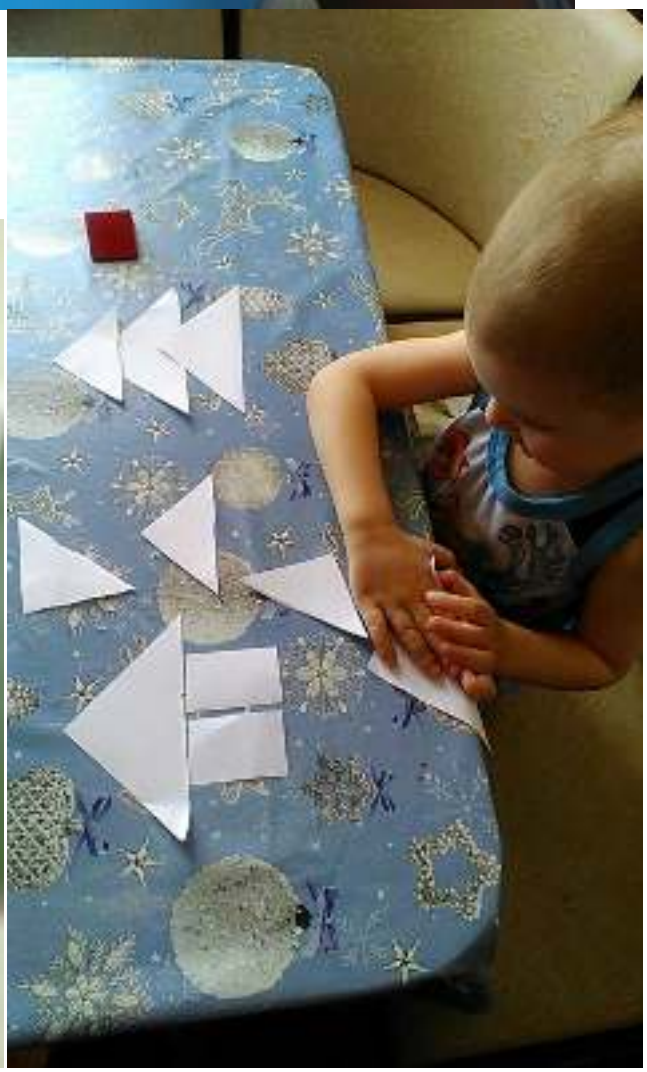

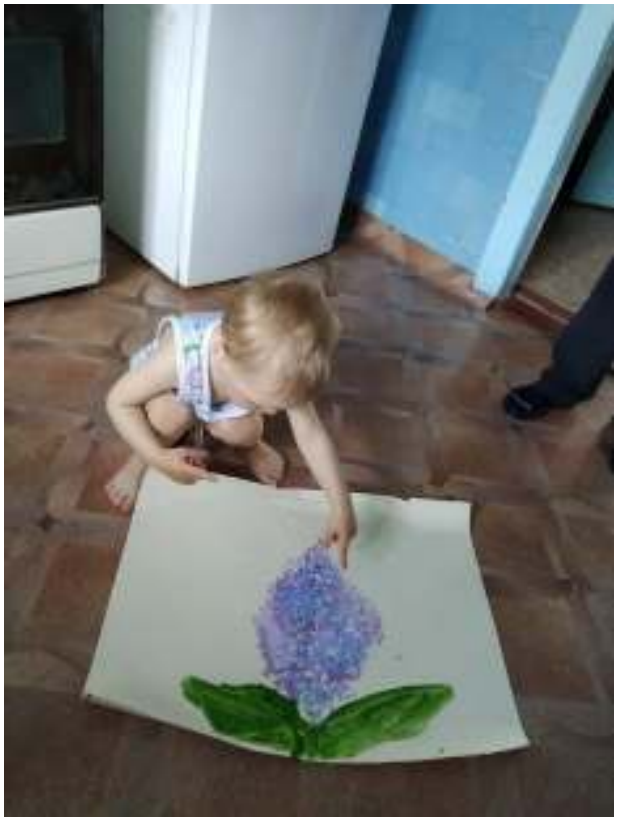

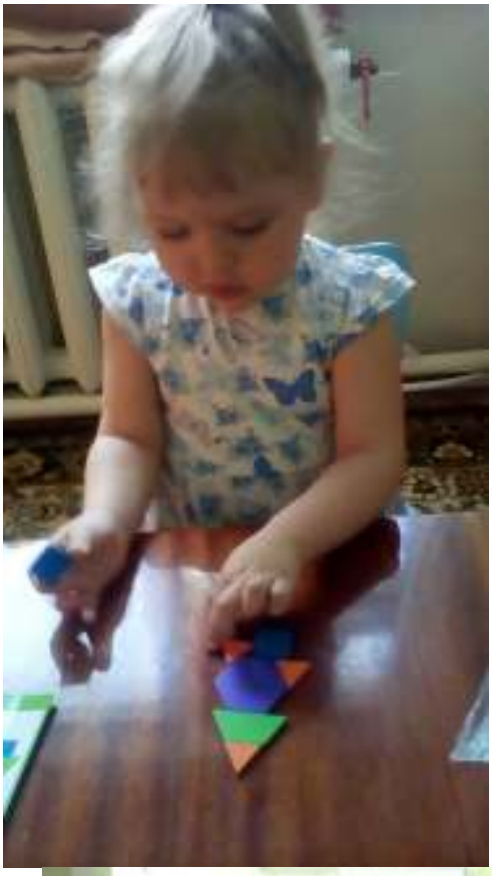

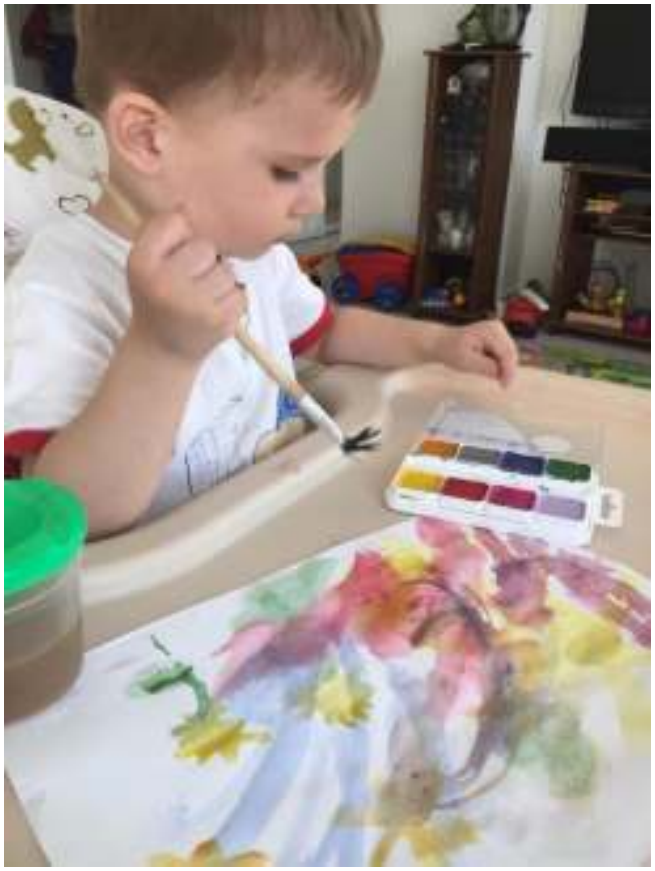

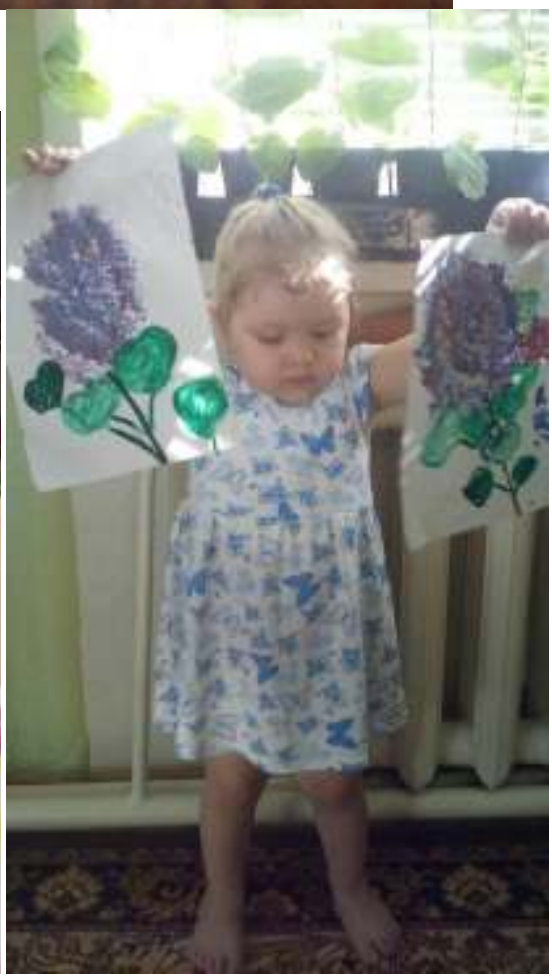

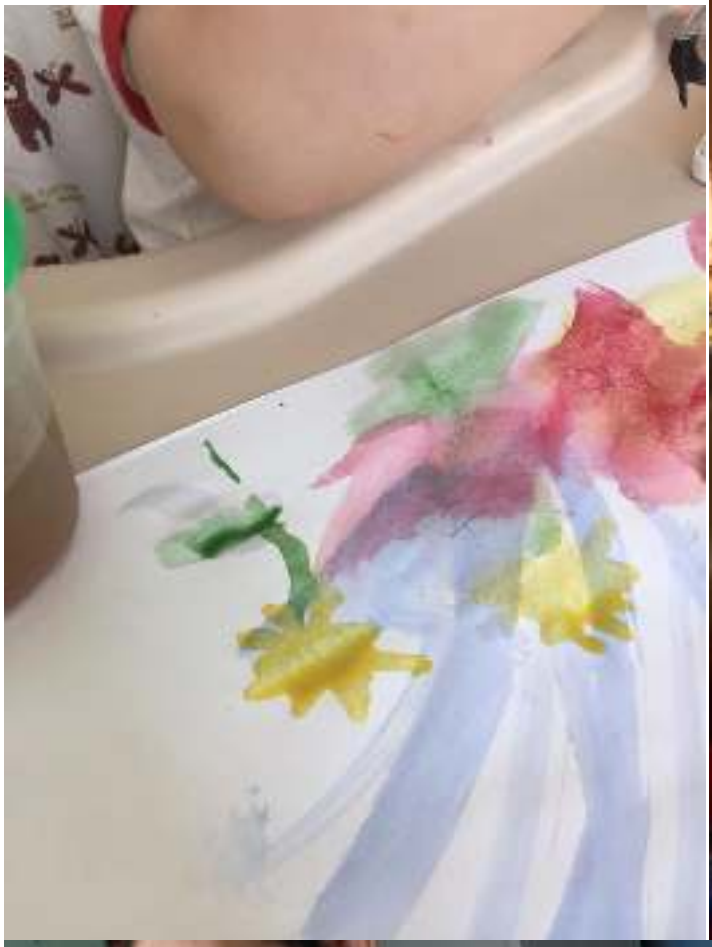

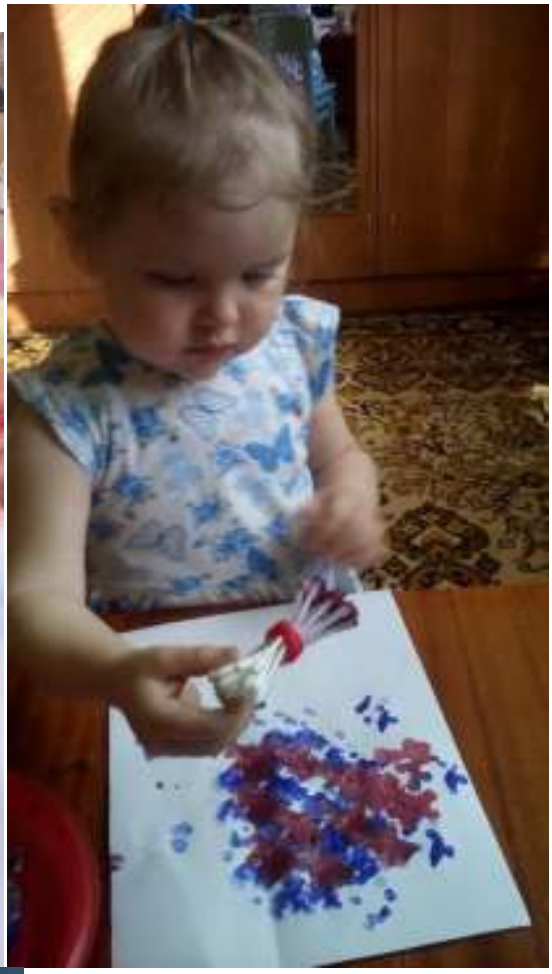

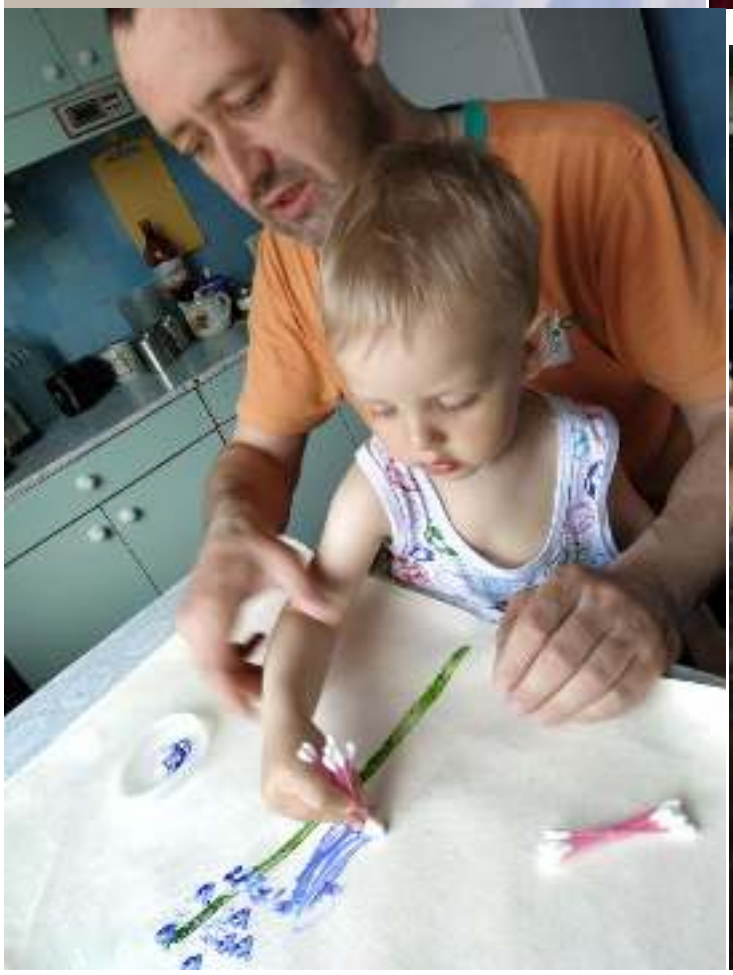

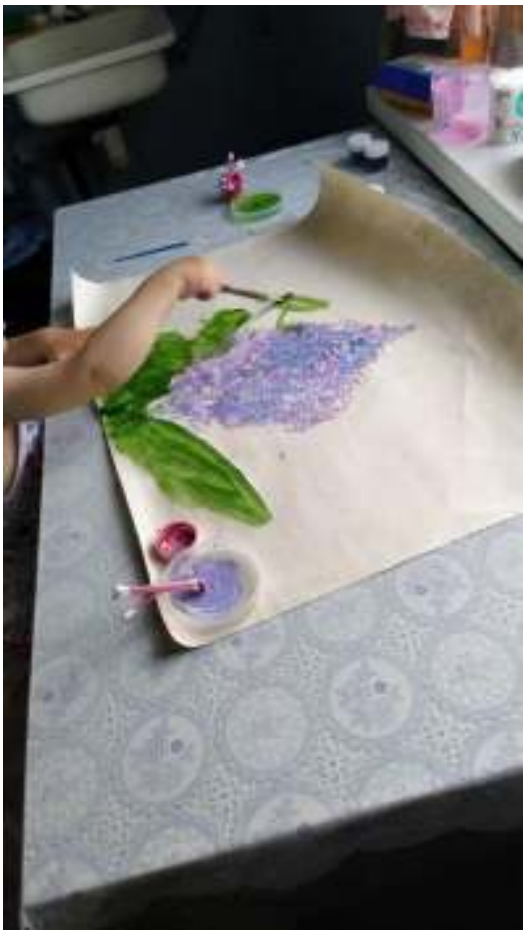

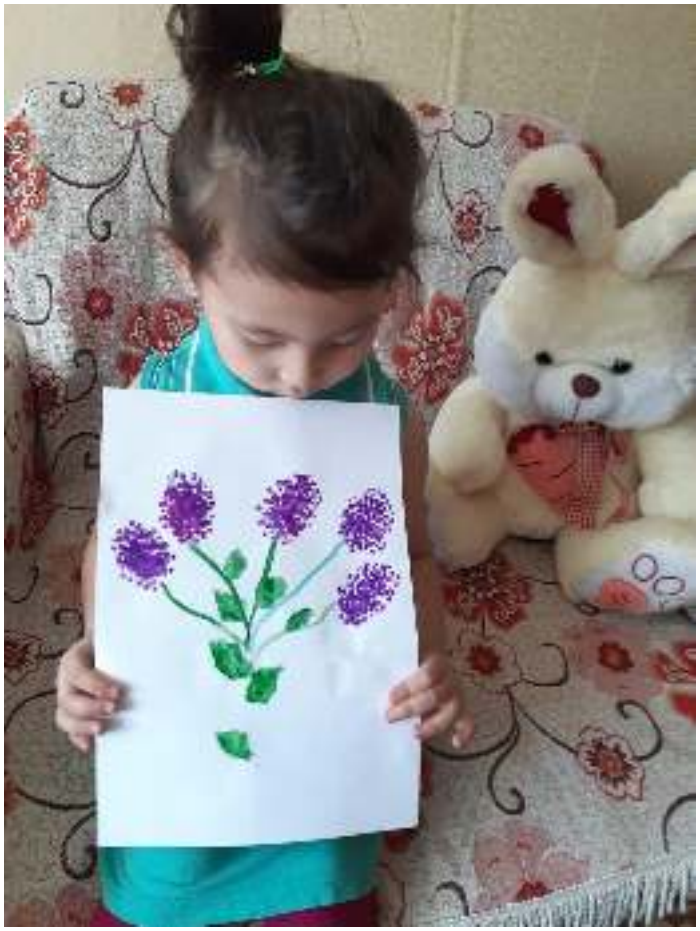

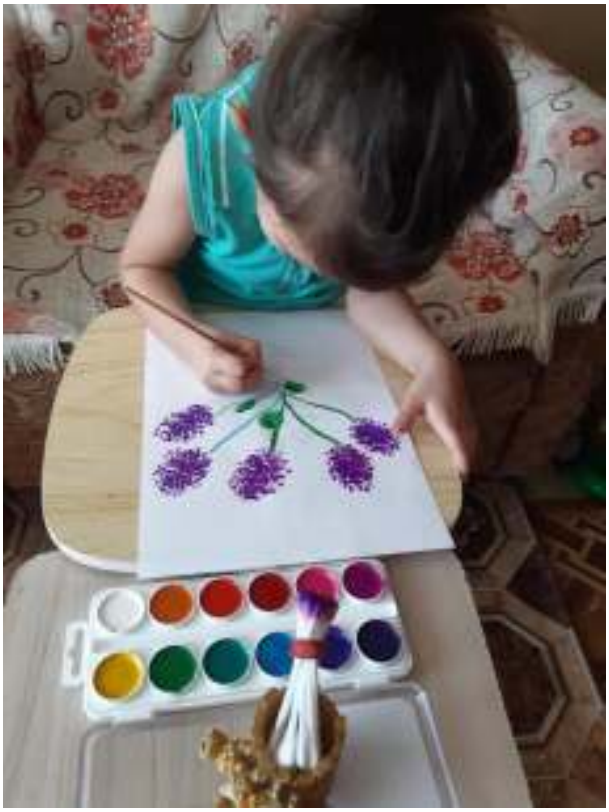

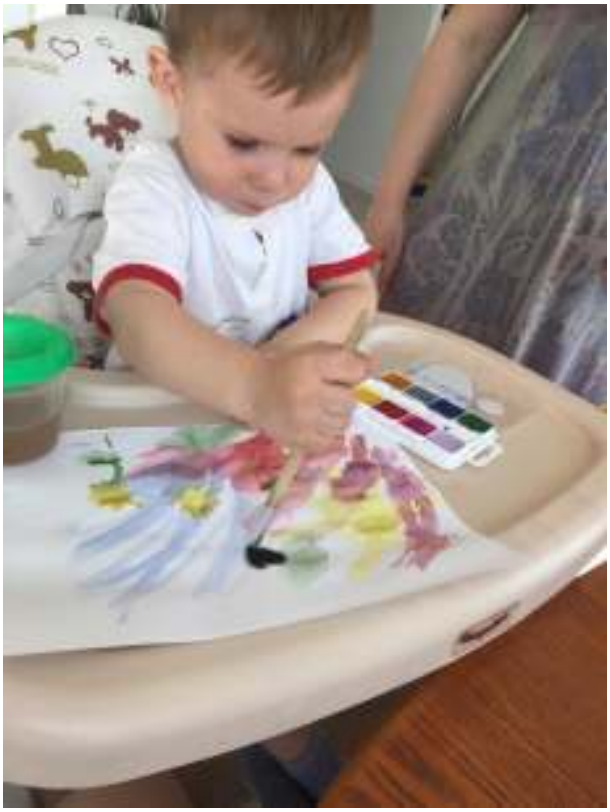

05 группа

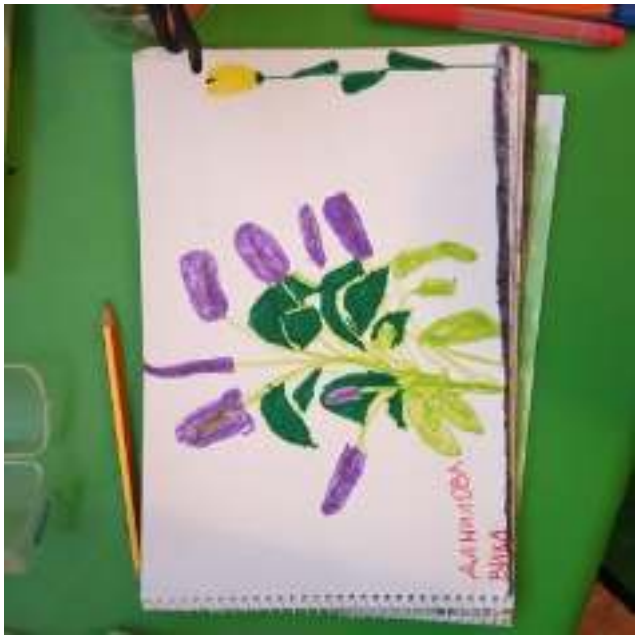

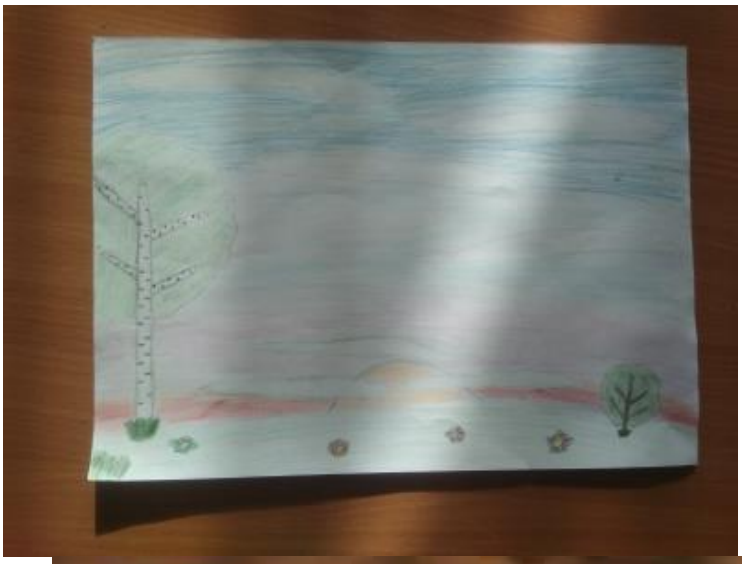

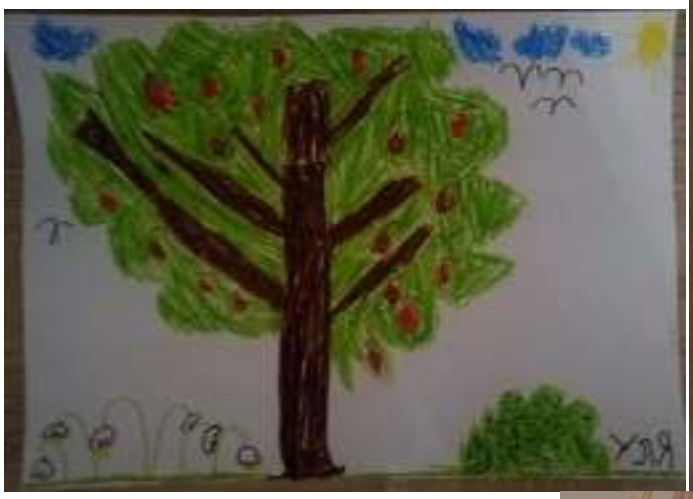

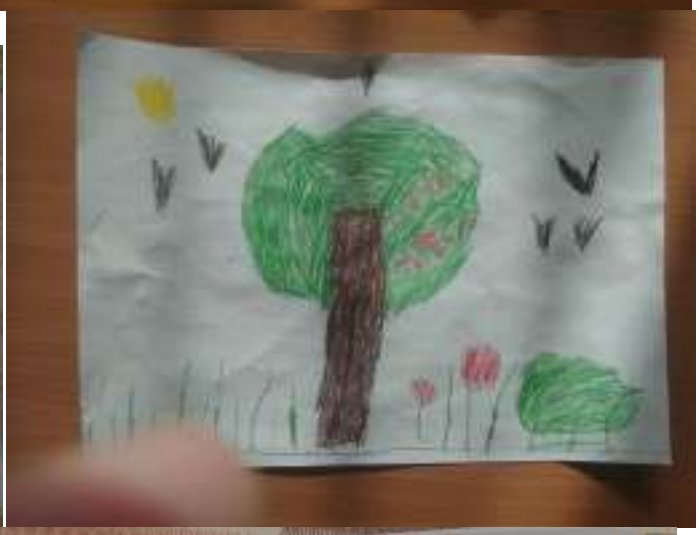

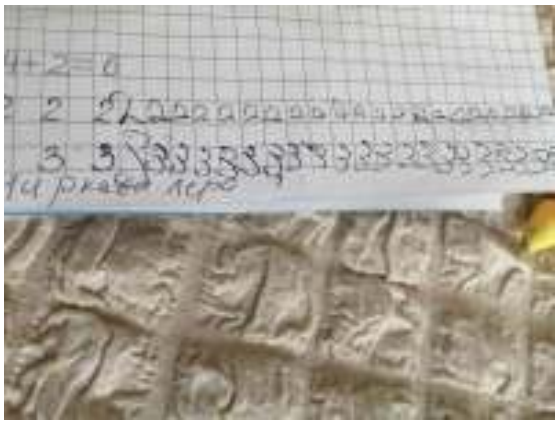

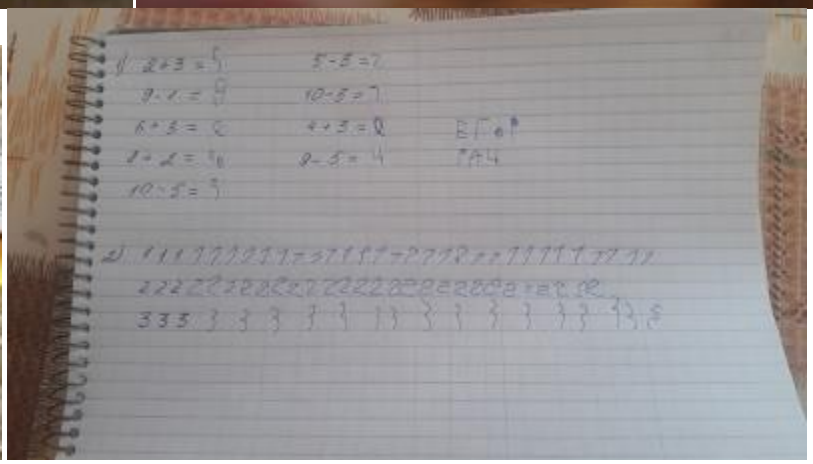

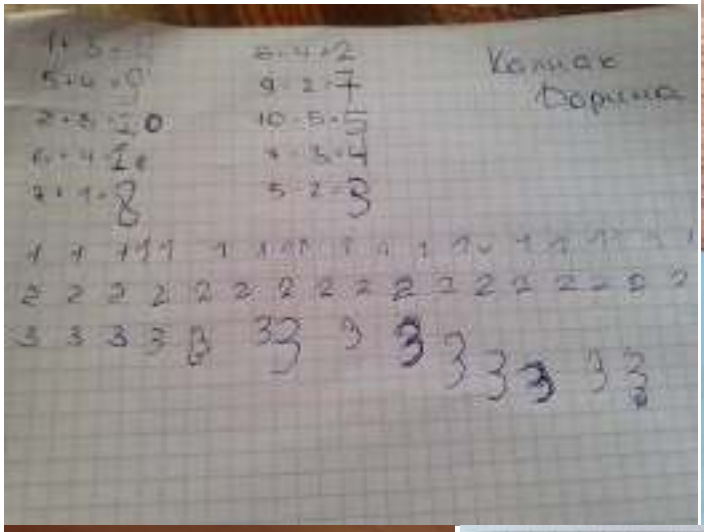
Кожак
Дорина

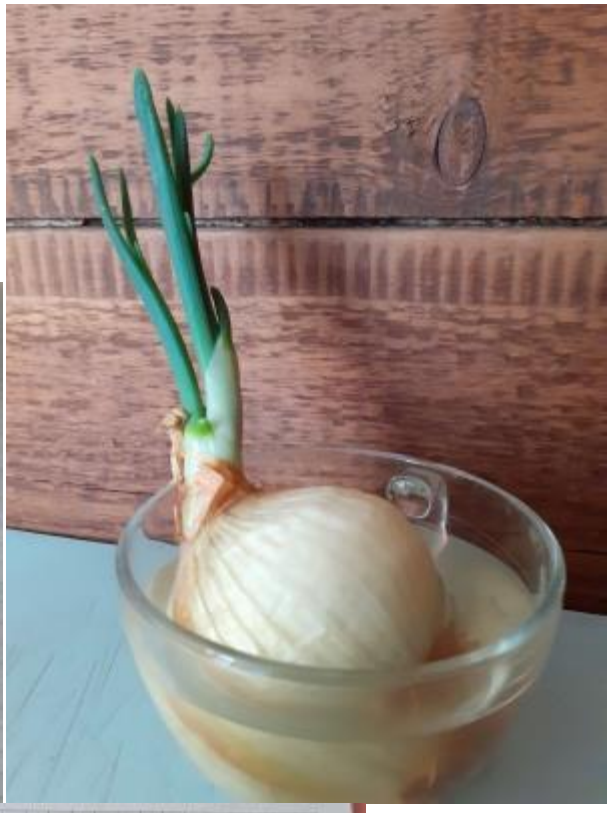

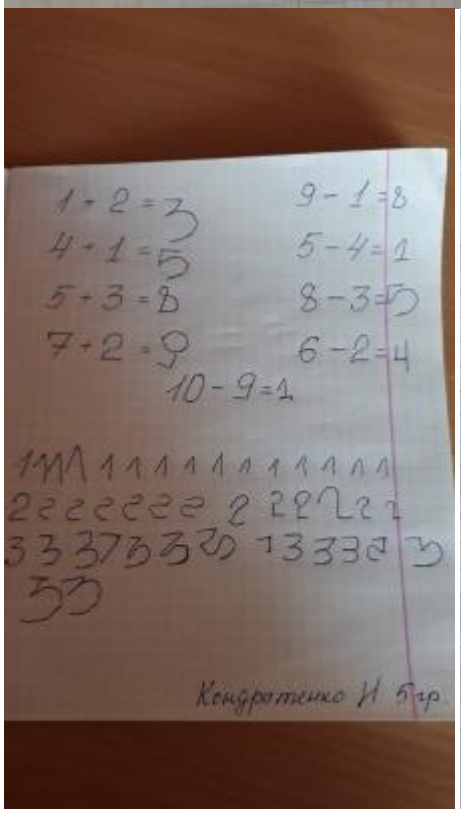
1+2=3
4+1=5
5+3=8
7+2=9
9-1=8
5-4=1
8-3=5
6-2=4
10-9=1
Кондратенко И 5гр

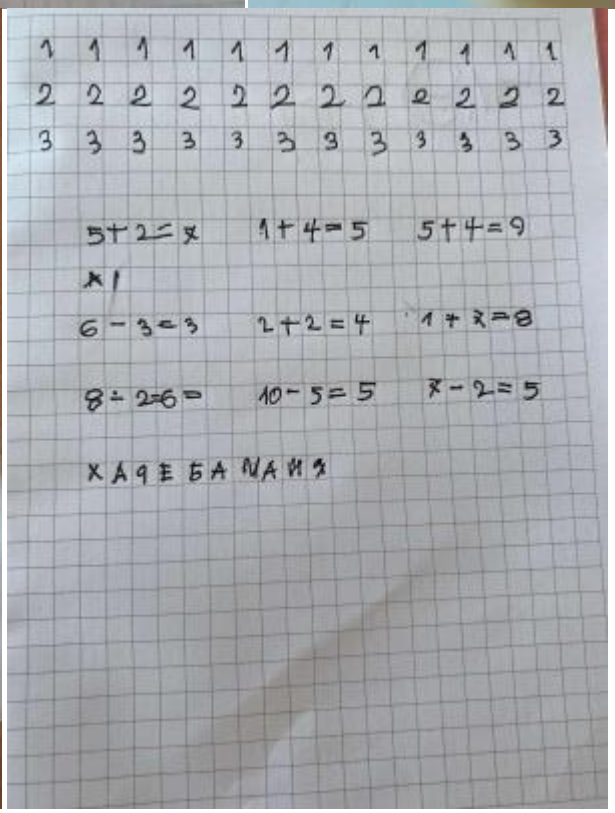
5+2=x
1+4=5
5+4=9
x1
6-3=3
2+2=4
1+x=8
8-2=6
10-5=5
x-2=5
ХАЧЕБАНИЯ

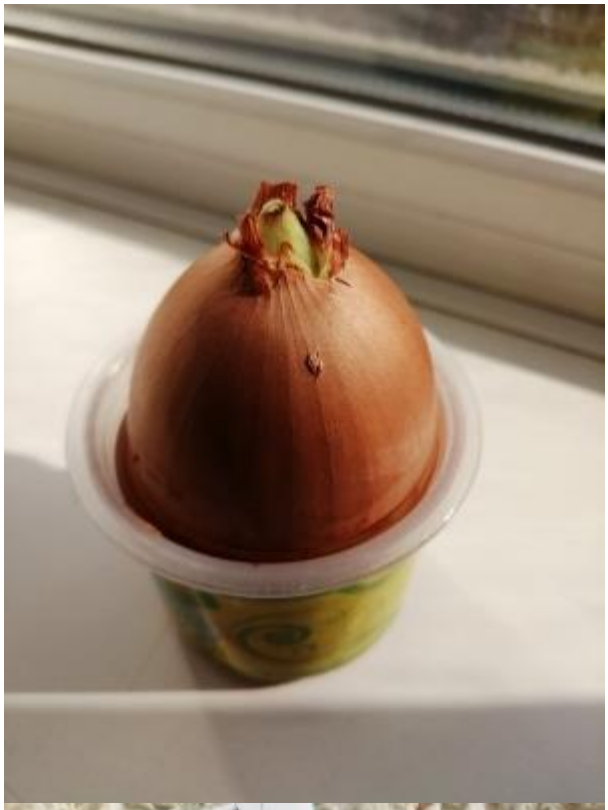

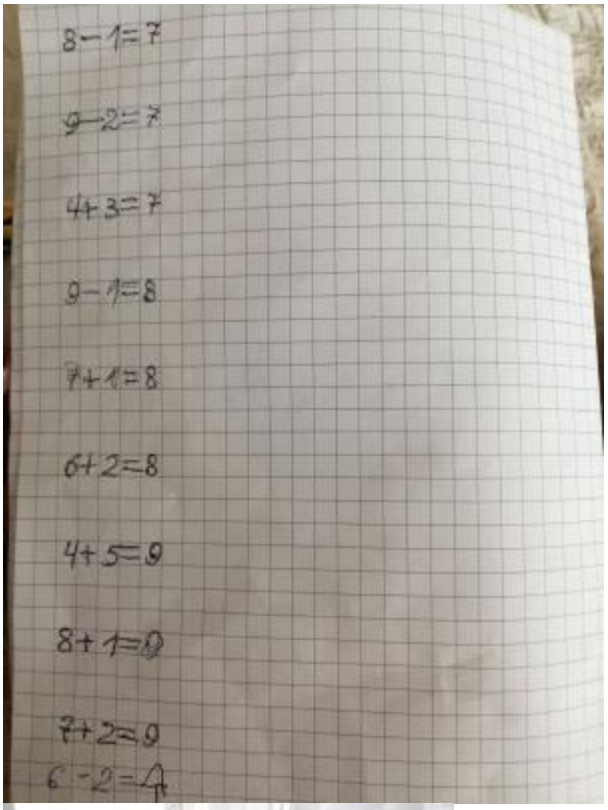
8-1=7
9-2=7
4+3=7
9-1=8
7+1=8
6+2=8
4+5=9
8+1=9
7+2=9
6-2=4

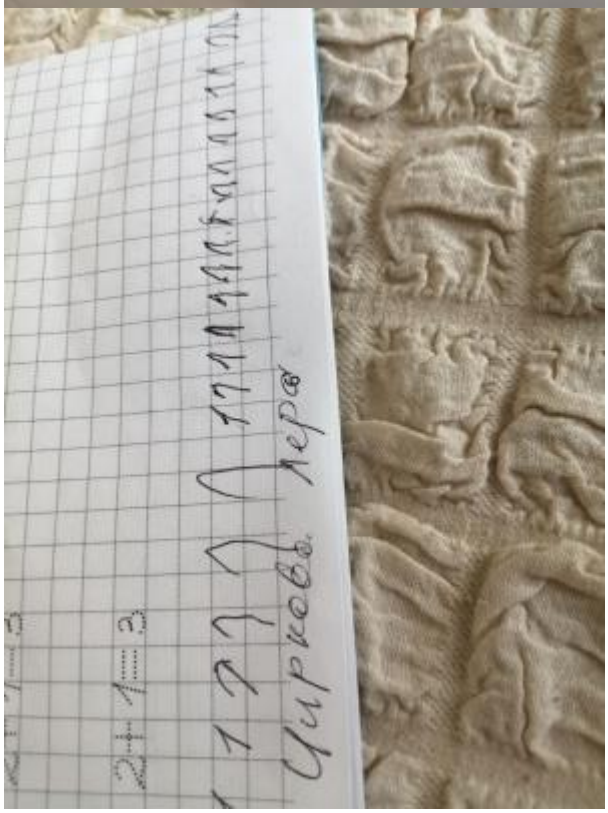
2+1=3
Цирков Лера

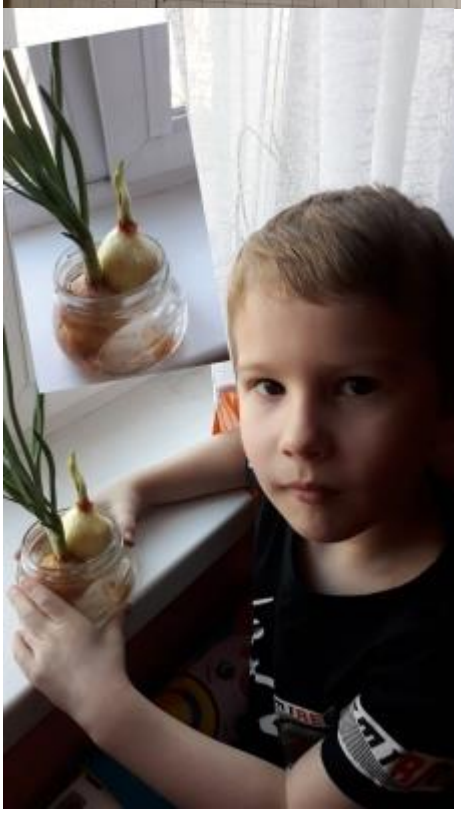

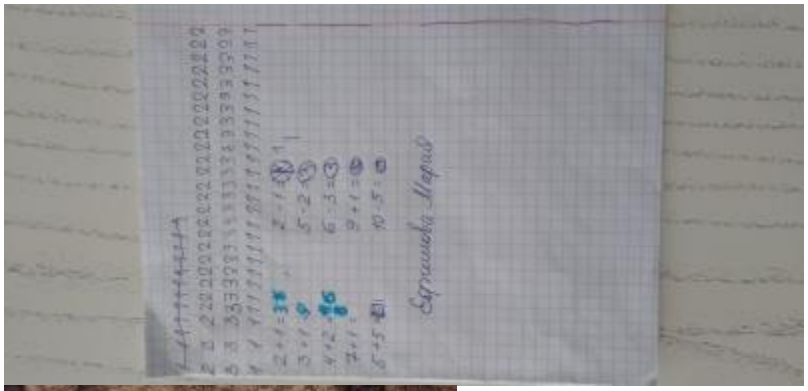

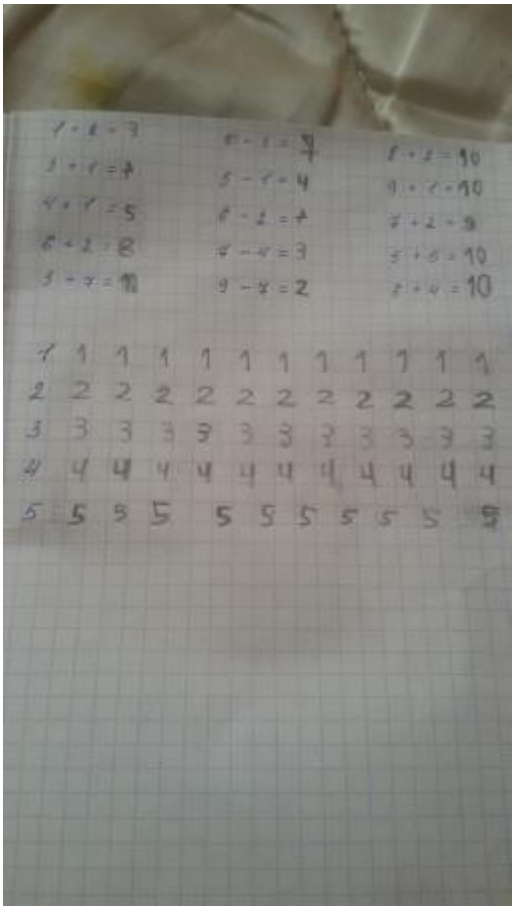

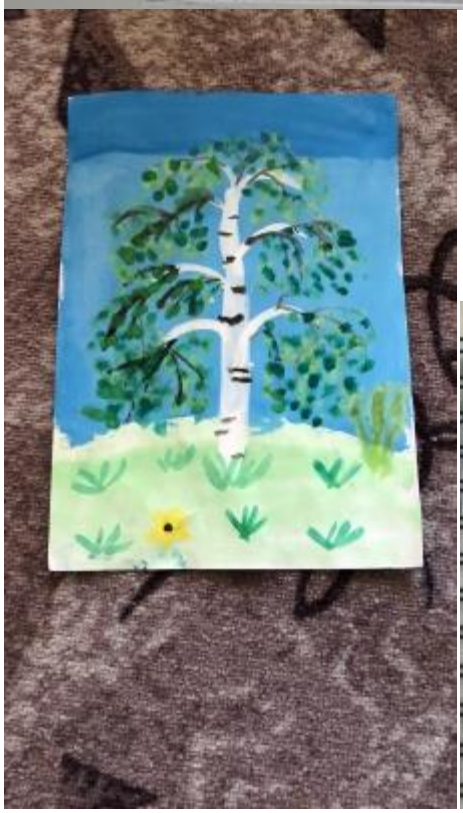

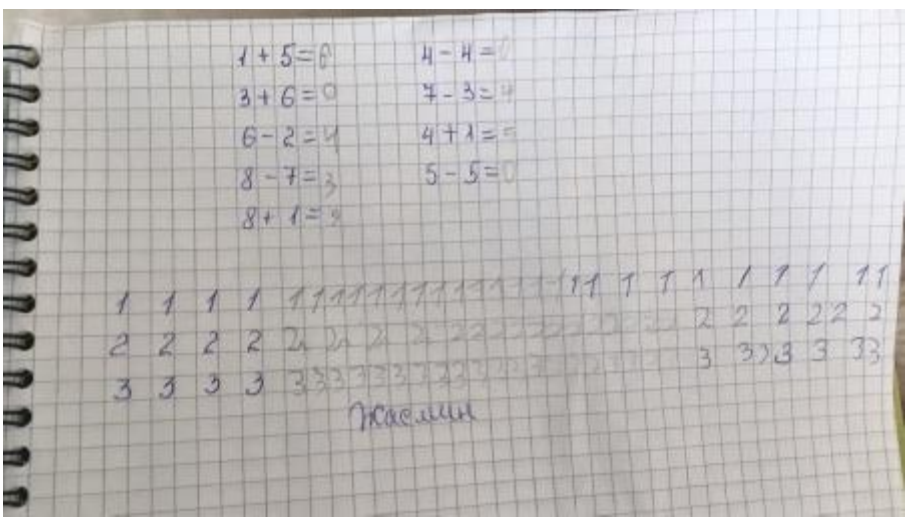
1+5=6
3+6=9
6-2=4
8-7=3
8+1=9
4-4=0
7-3=4
4+1=5
5-5=0
Жасмин

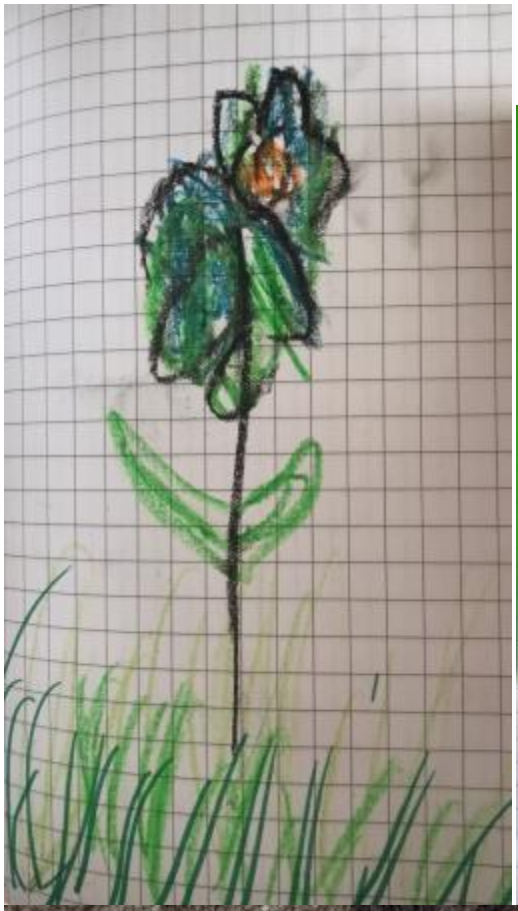

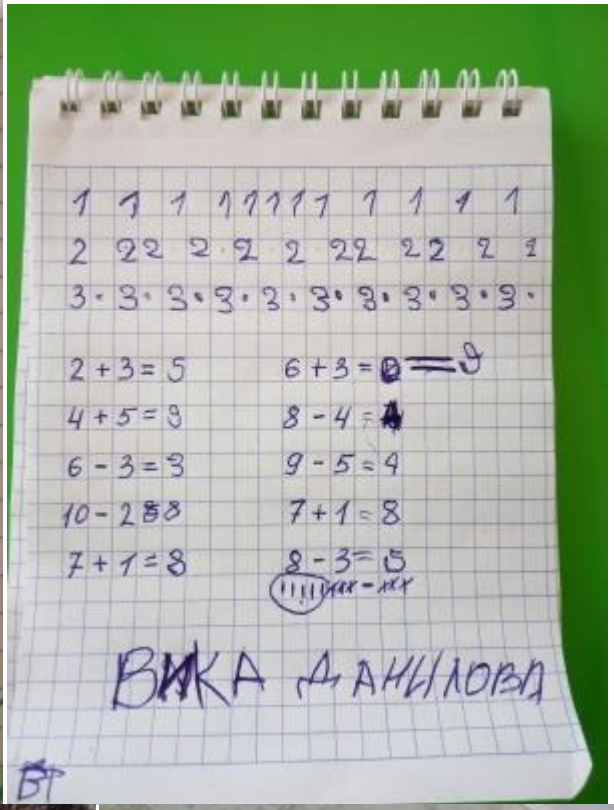
2+3=5
4+5=9
6-3=3
10-2=8
7+1=8
6+3=9
8-4=4
9-5=4
7+1=8
8-3=5
ВИКА ДАНИЛОВА

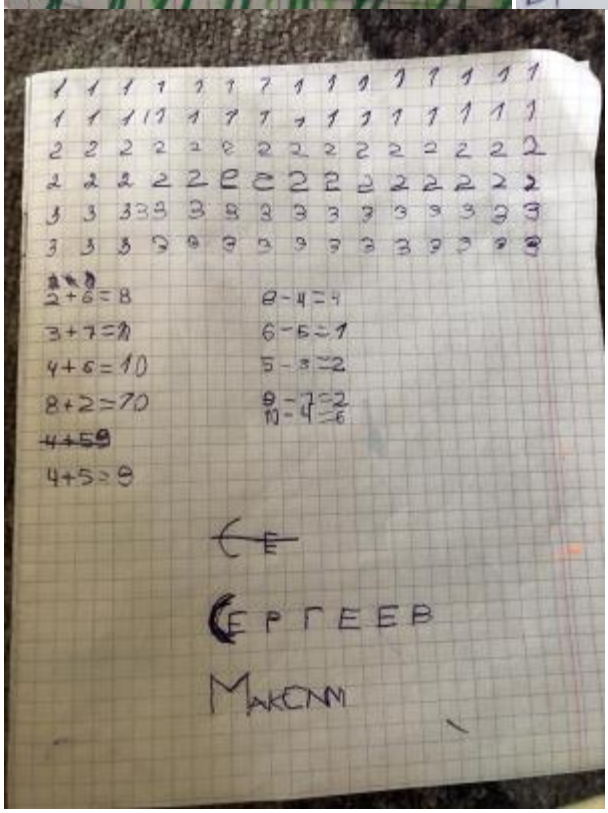
2+6=8
3+7=10
4+6=10
8+2=10
4+5=9
8-4=4
6-5=1
5-3=2
9-7=2
10-4=6
СЕРГЕЕВ
МАКСИМ

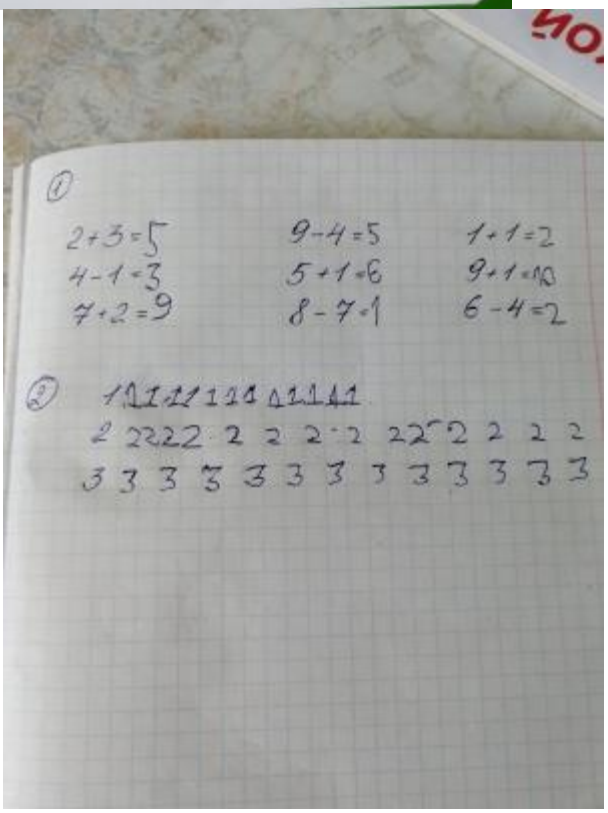
2+3=5
4-1=3
7+2=9
9-4=5
5+1=6
8-7=1
1+1=2
9+1=10
6-4=2

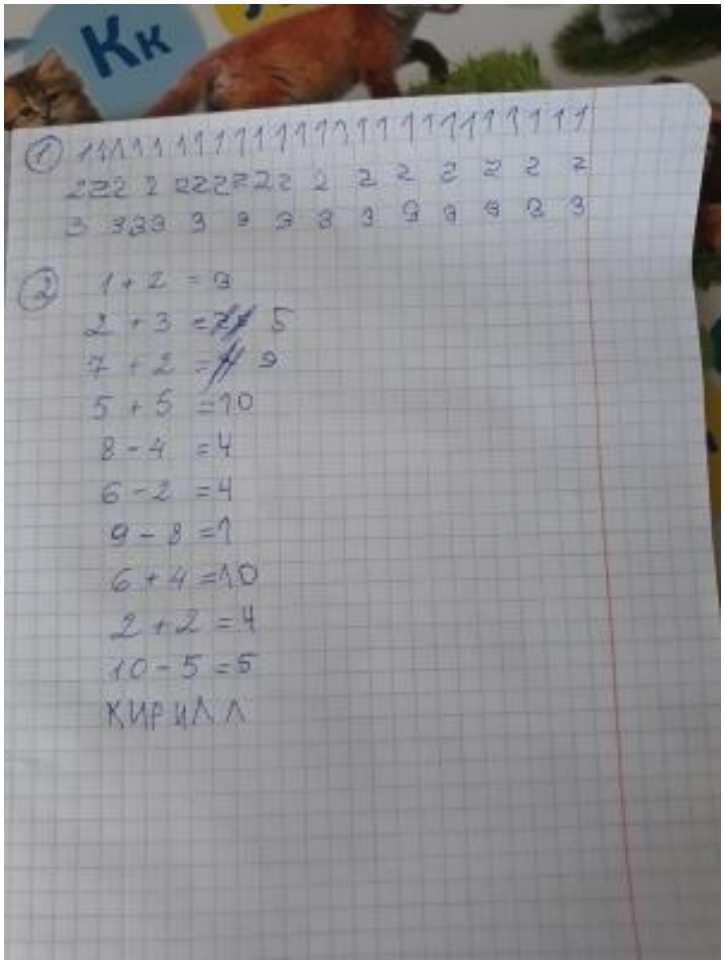

① 1111111111111111111111111111
2222222222222222222222222222
3333333333333333333333333333

② 1 + 2 = 3
2 + 3 = ~~2~~ 5
7 + 2 = ~~4~~ 9
5 + 5 = 10
8 - 4 = 4
6 - 2 = 4
9 - 8 = 1
6 + 4 = 10
2 + 2 = 4
10 - 5 = 5
КИРИЛЛ

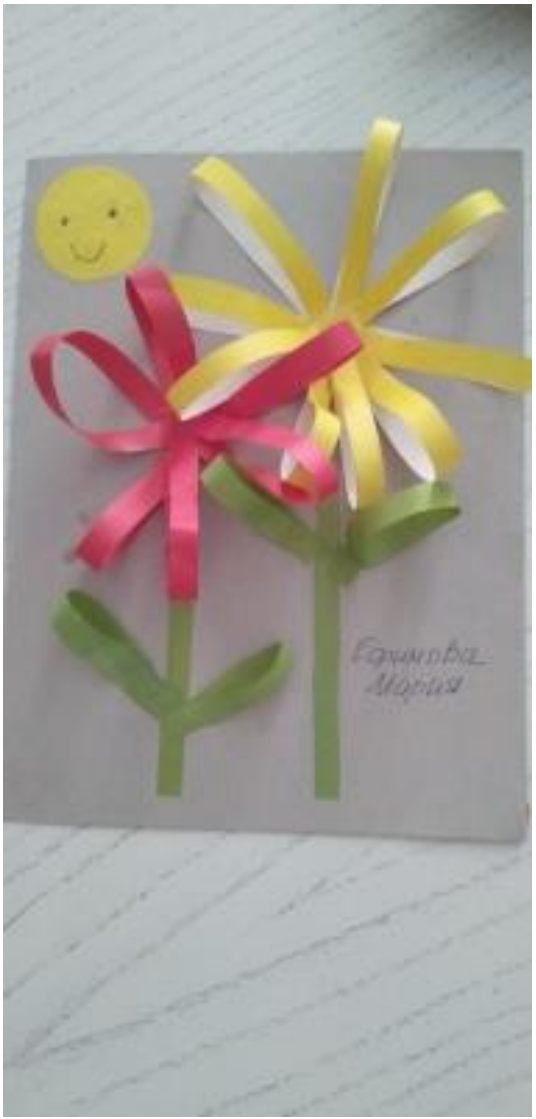

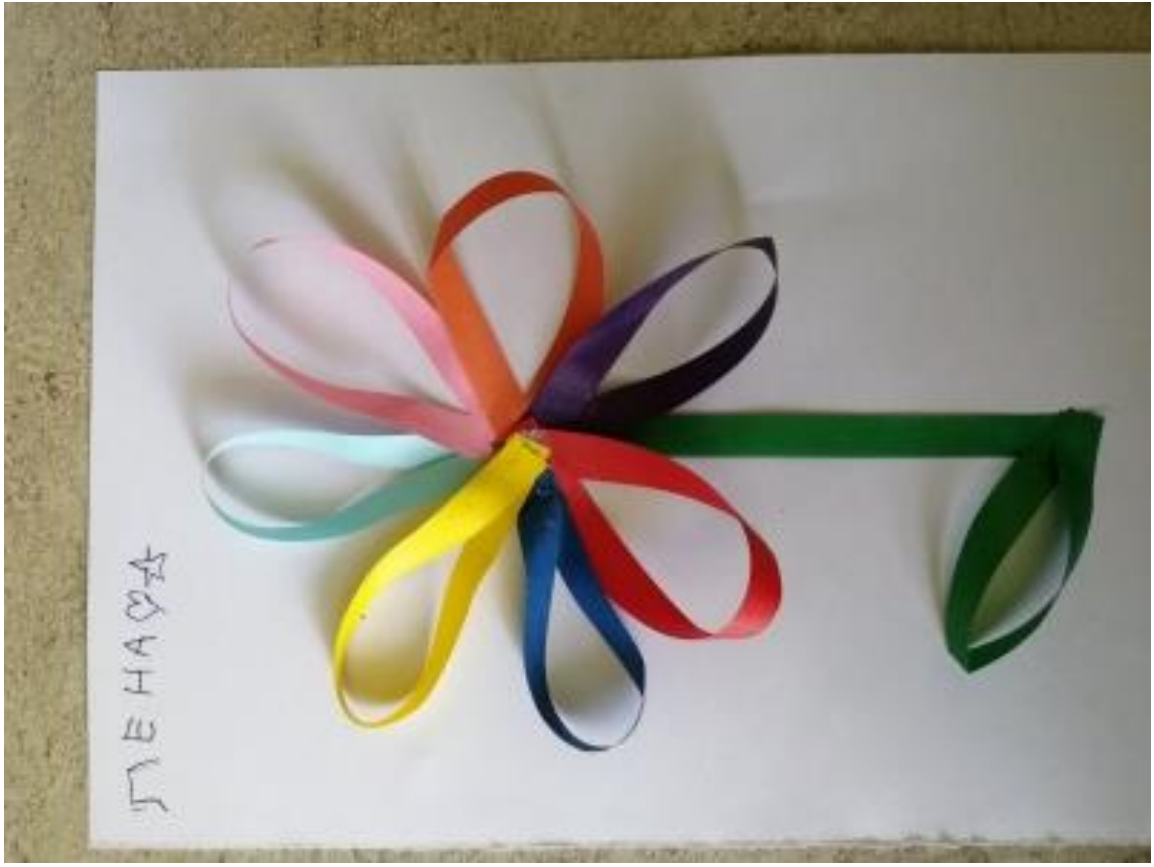

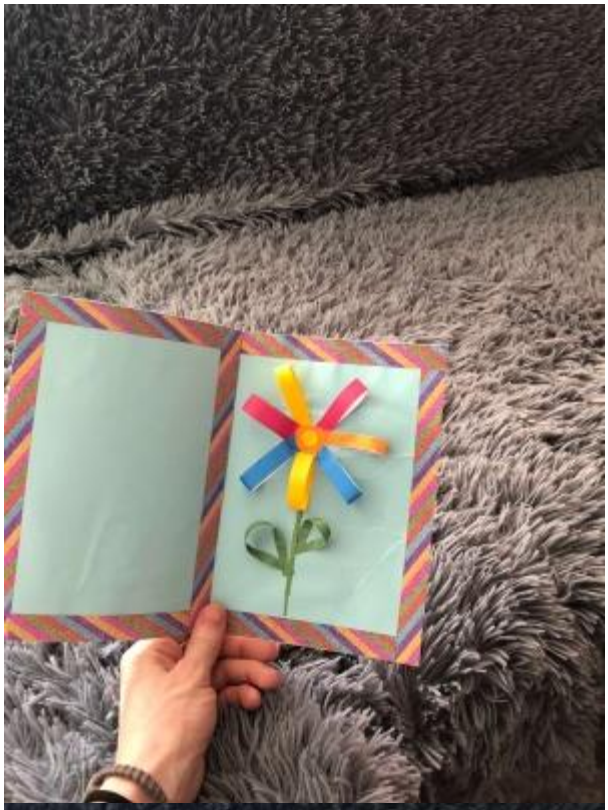

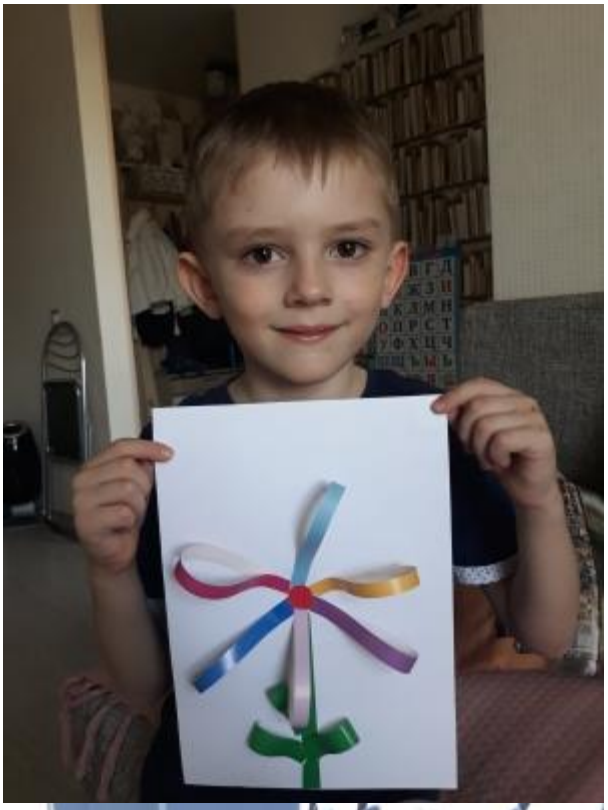

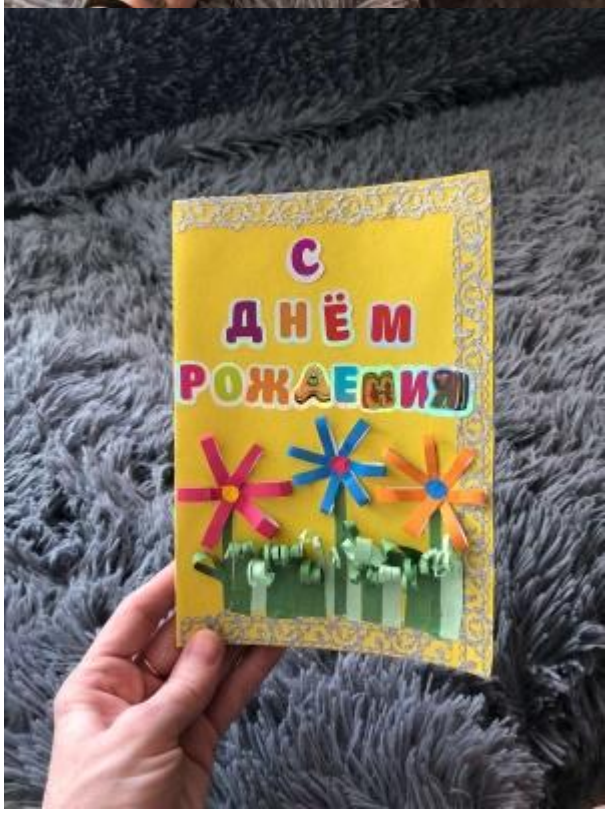
С
ДНЁМ
РОЖДЕНИЯ

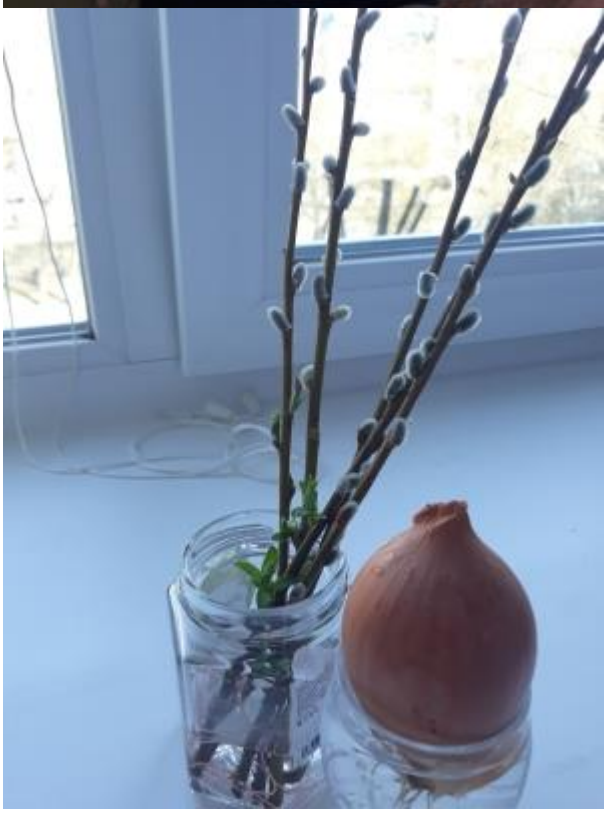

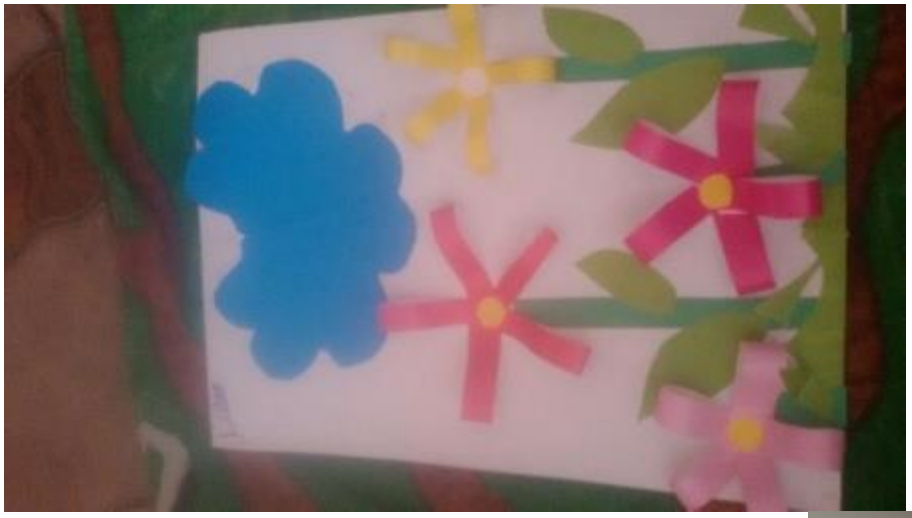

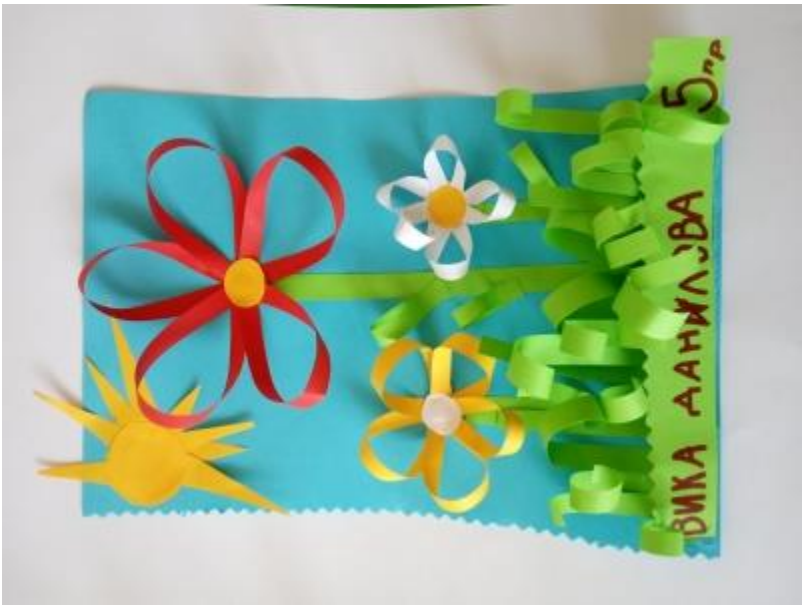

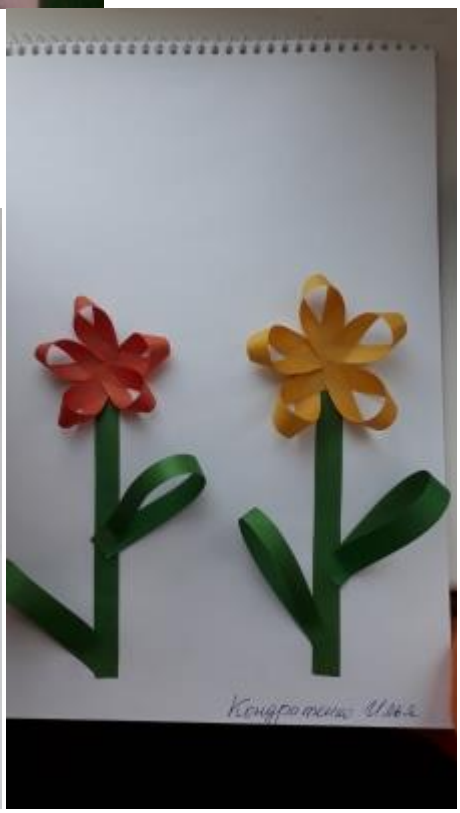

06 группа

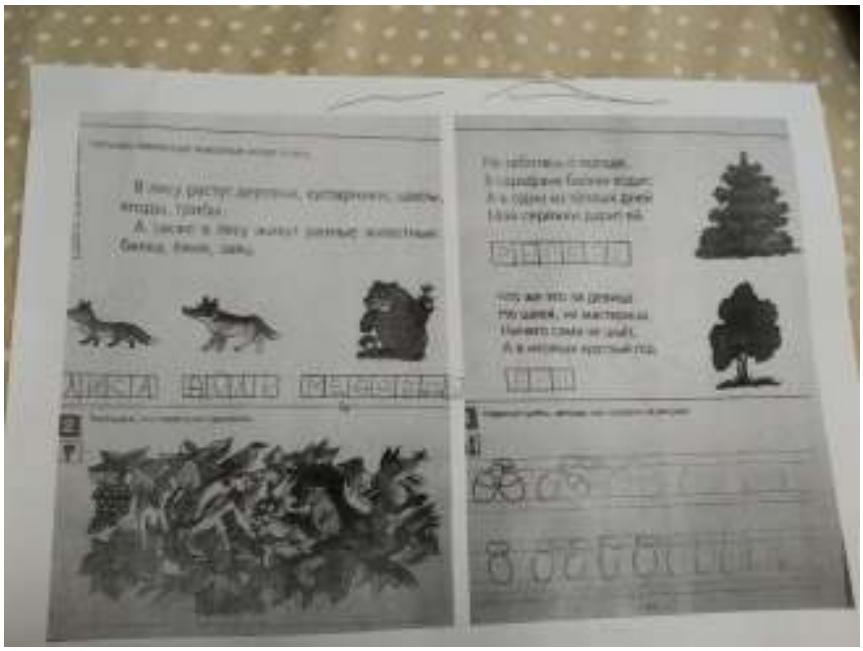

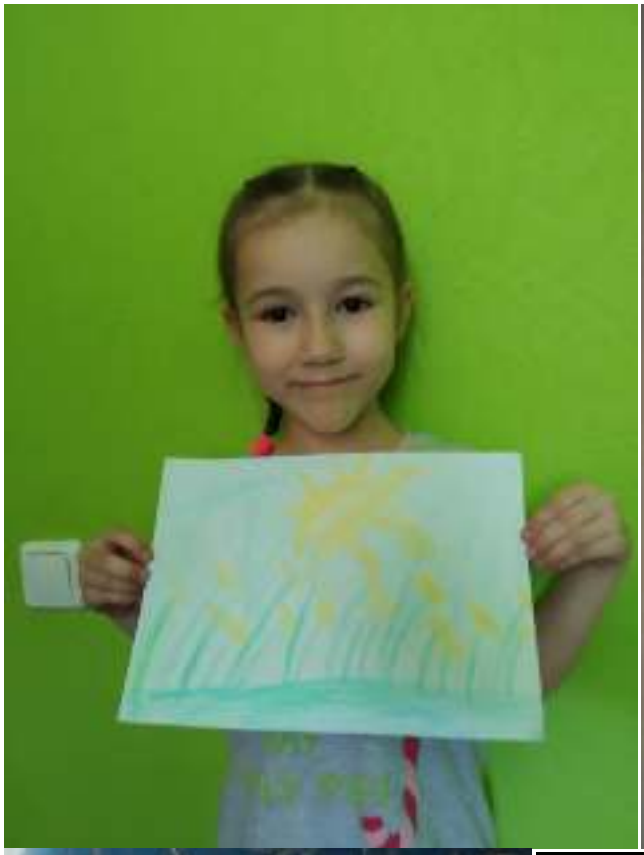

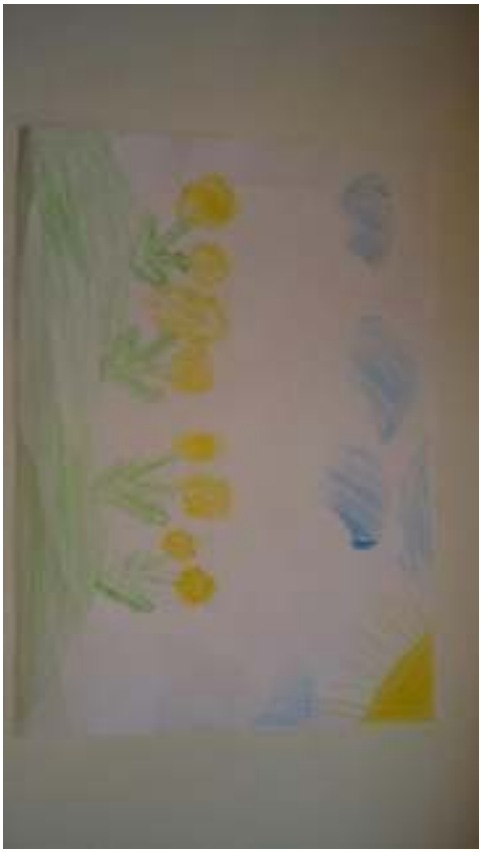

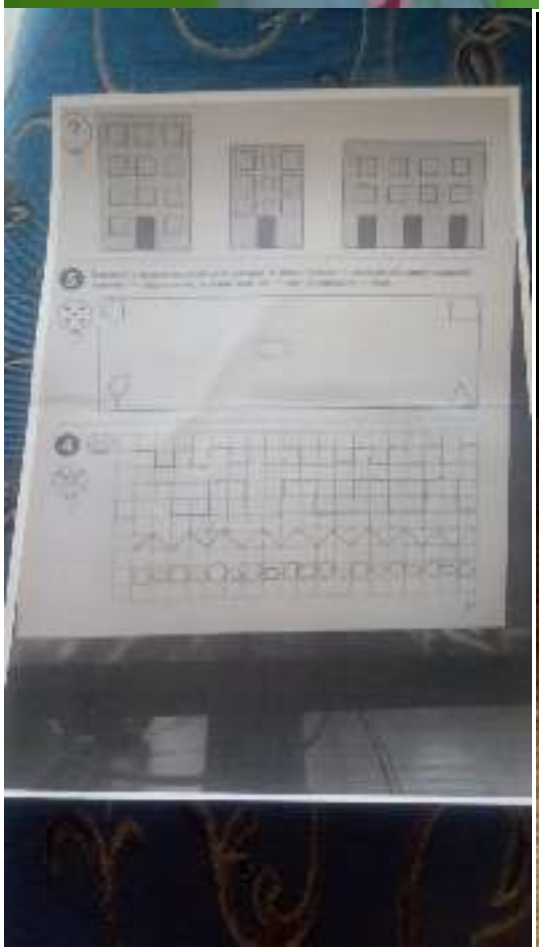

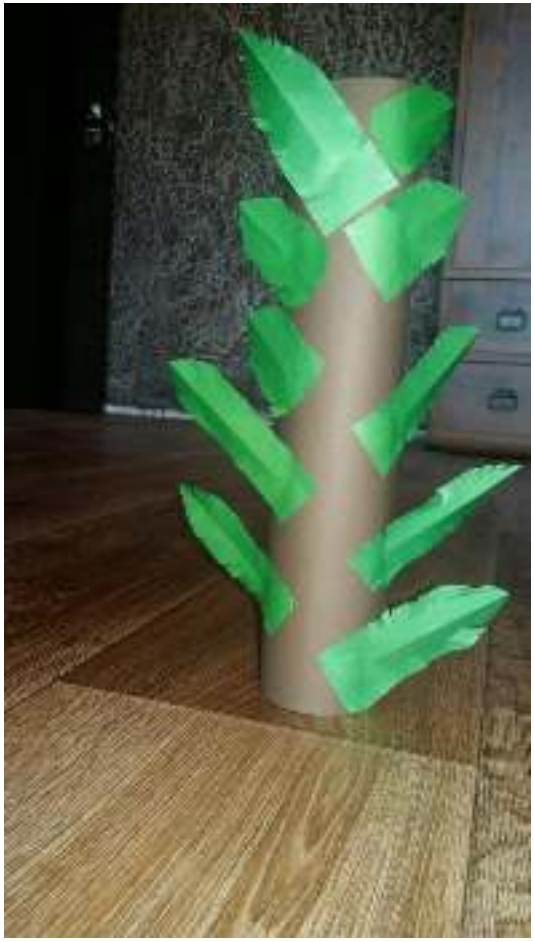

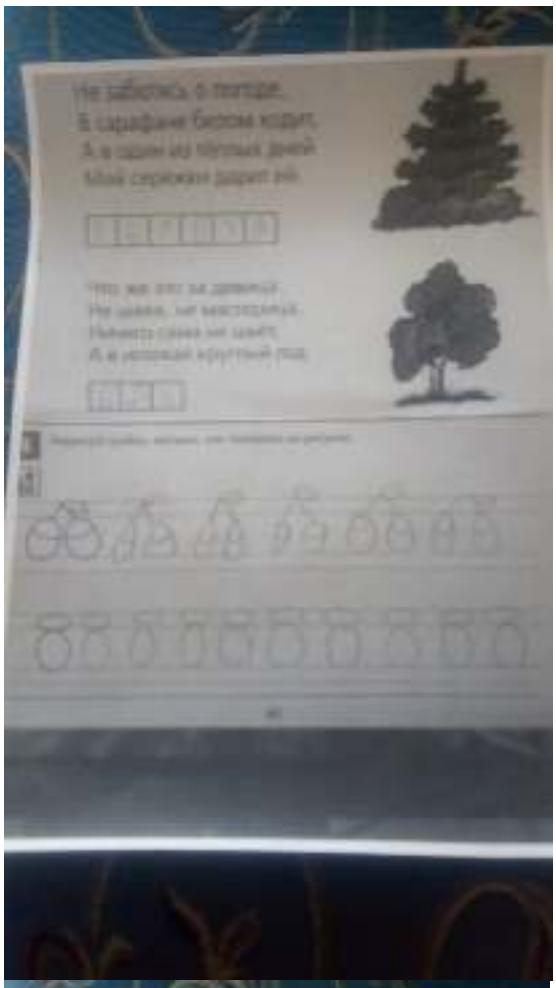

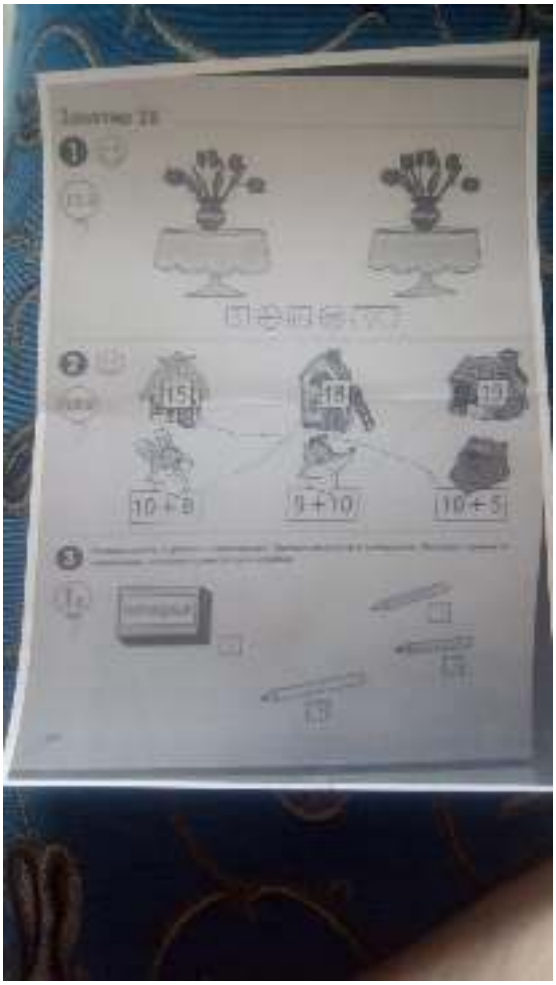

Не работясь о погоде,
В сарафане босом ходит,
А в один из тёплых дней
Мой сережки дарит ей.

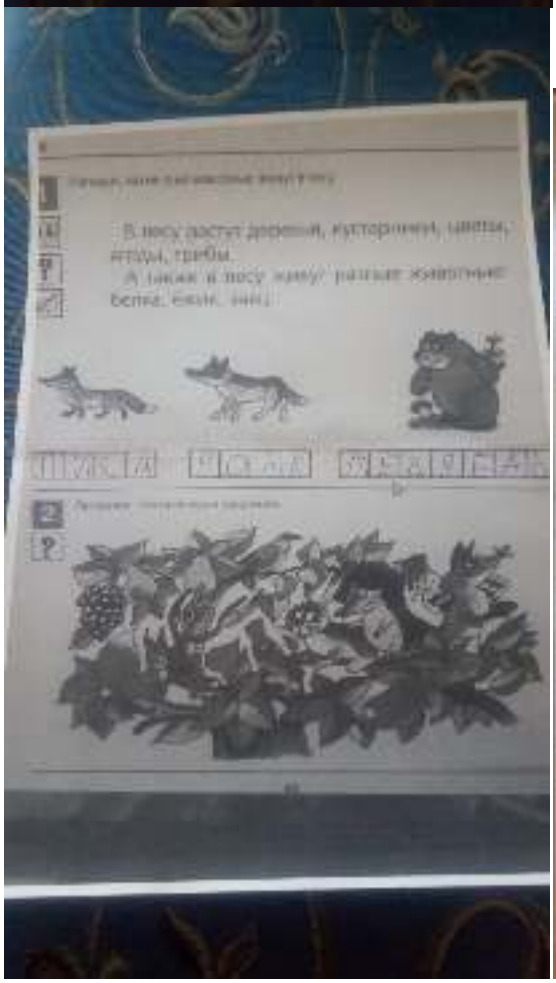

15
18
17
10 + 8
9 + 10
10 + 5

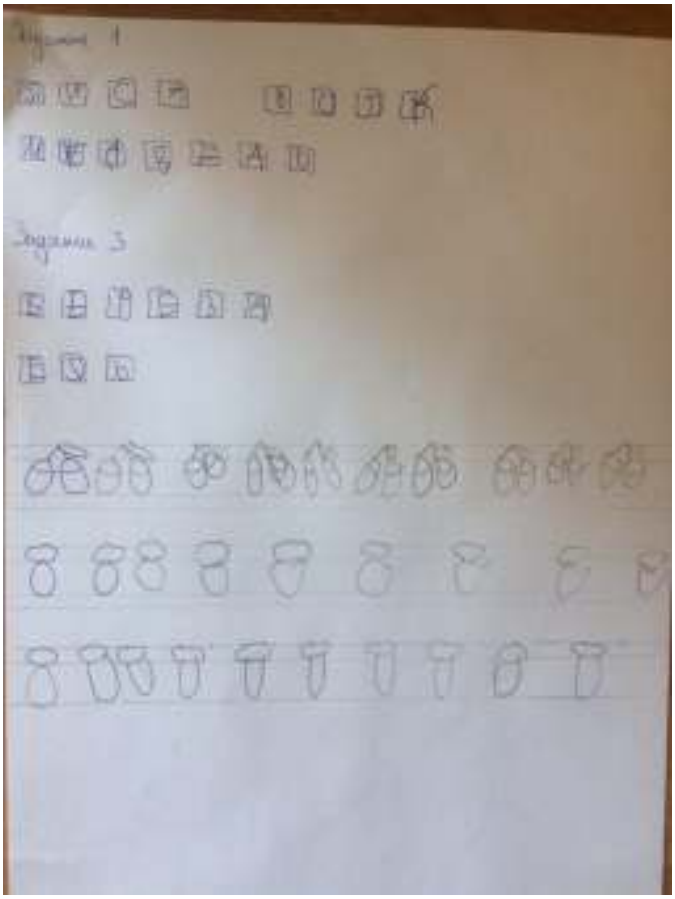

В лесу растут деревья, кустарники, цветы, ягоды, грибы.
А также в лесу живут разные животные: белка, ежик, лиса.

Задание 1
Задание 3

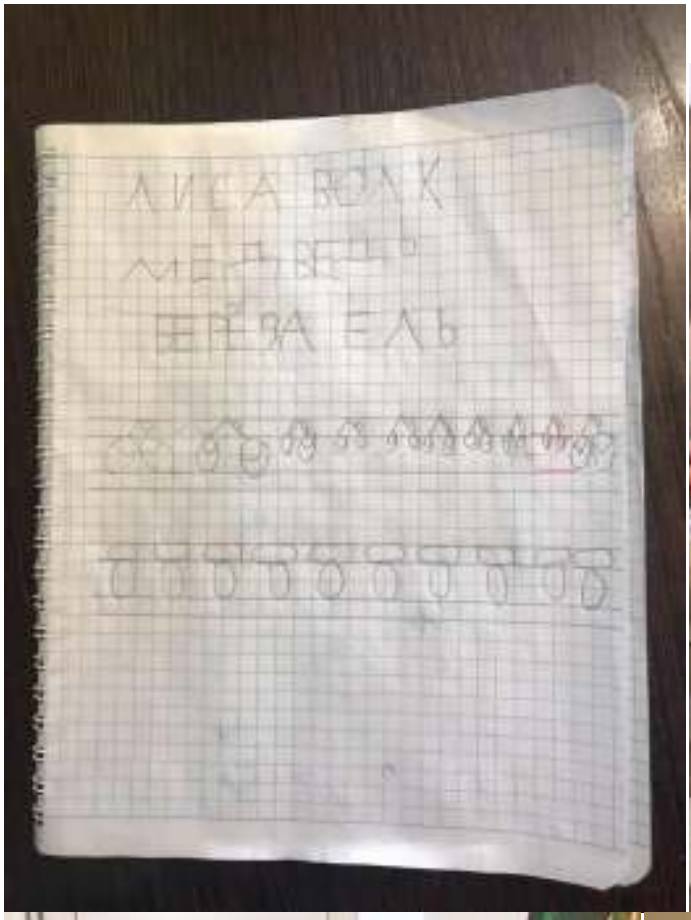
ЛИСА ВОЛК
МЕДВЕДЬ
ЕЖ ЗАЕЦ

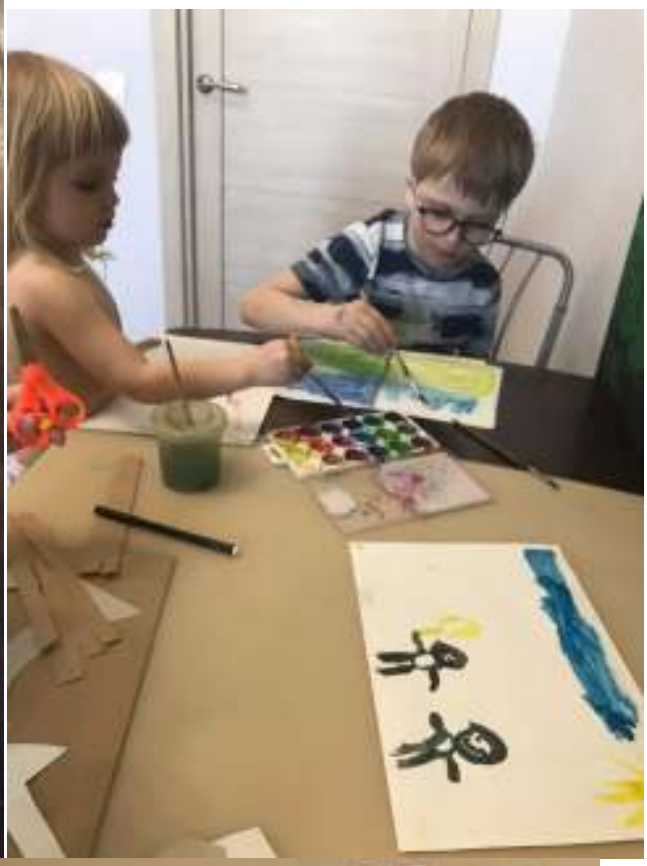

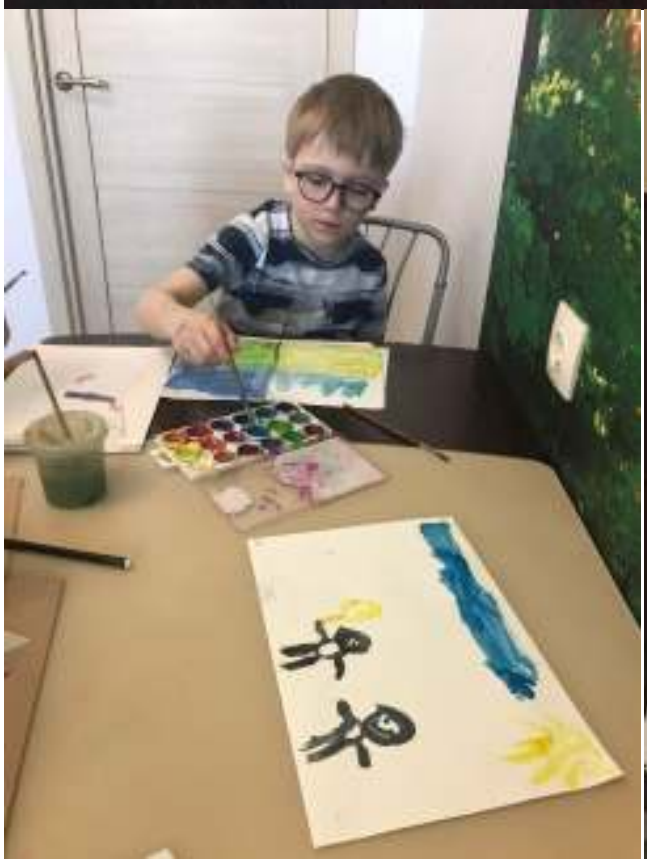

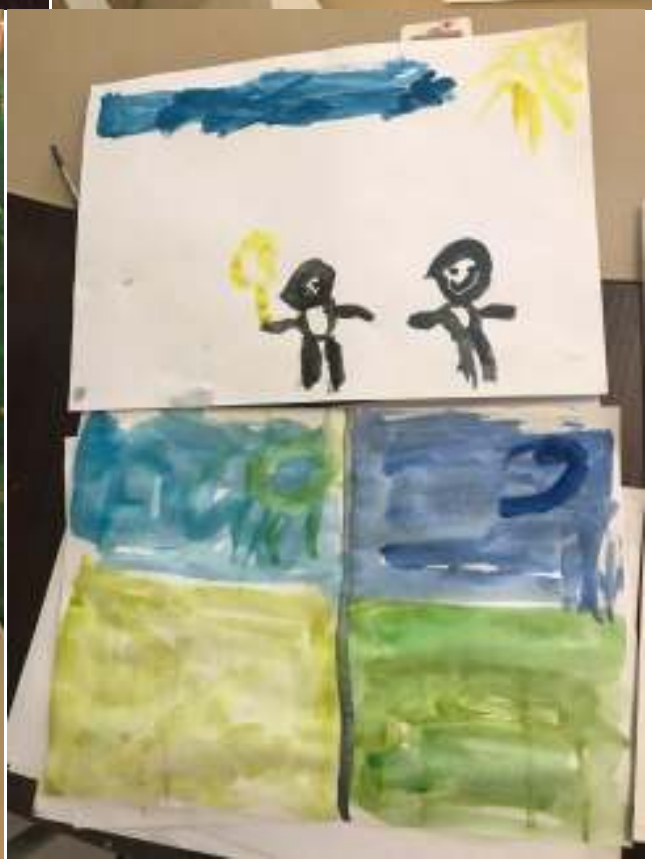

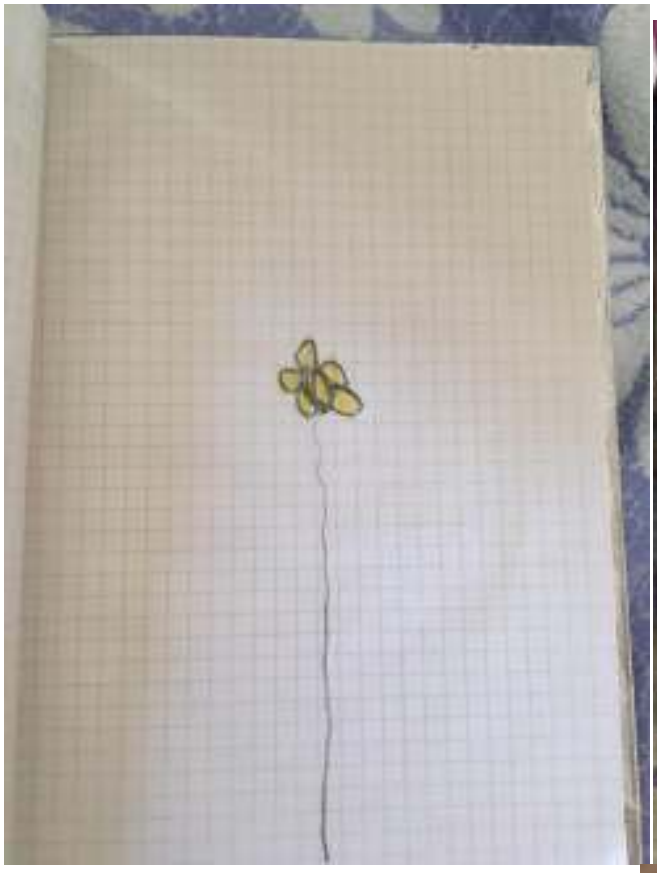

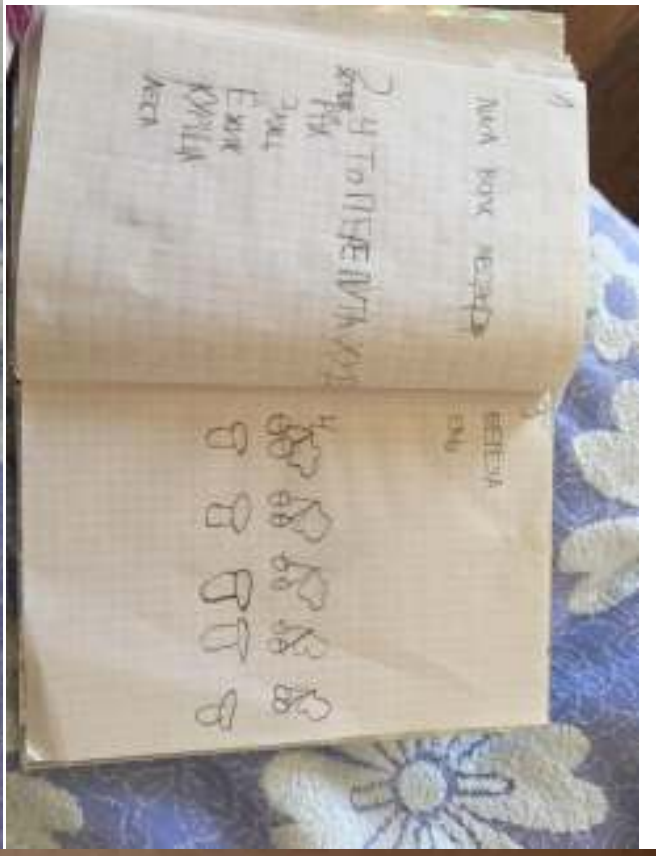

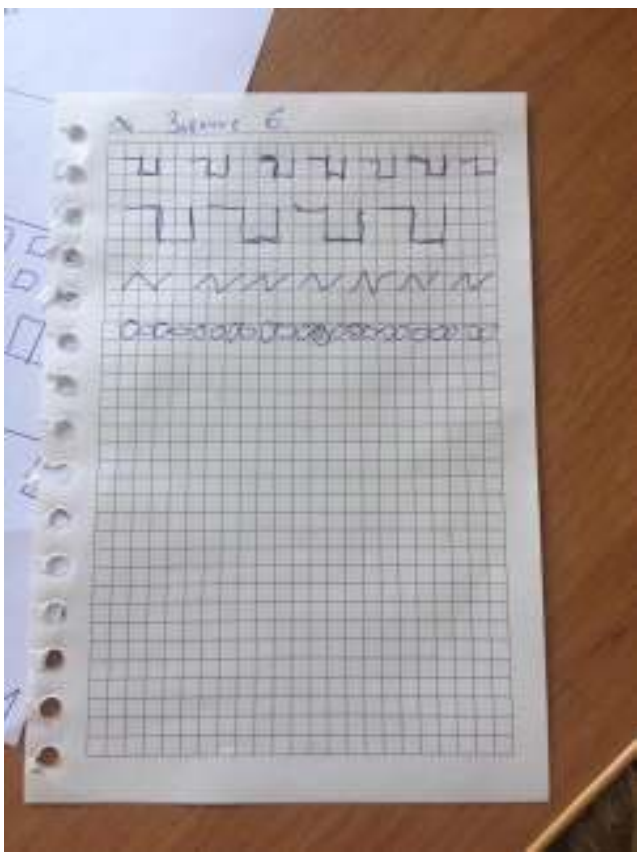
Задание 6

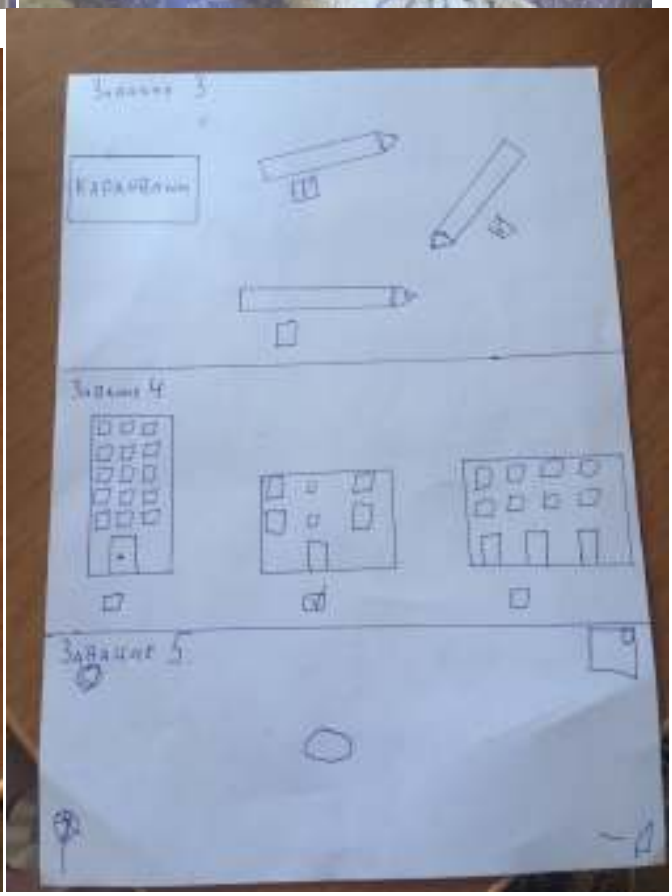
Задание 3
Карандаши
Задание 4
Задание 5

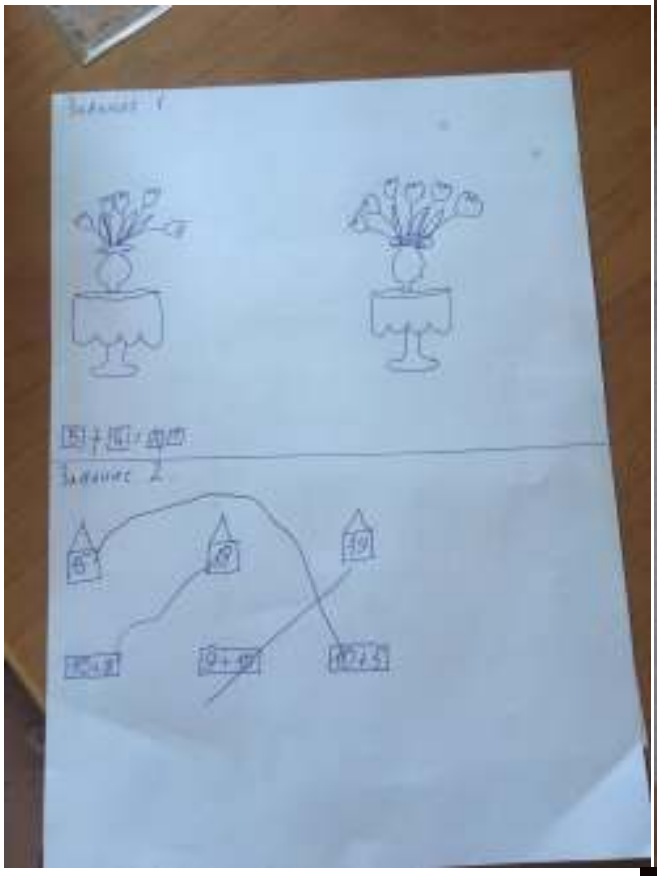
Задание 1
Задание 2

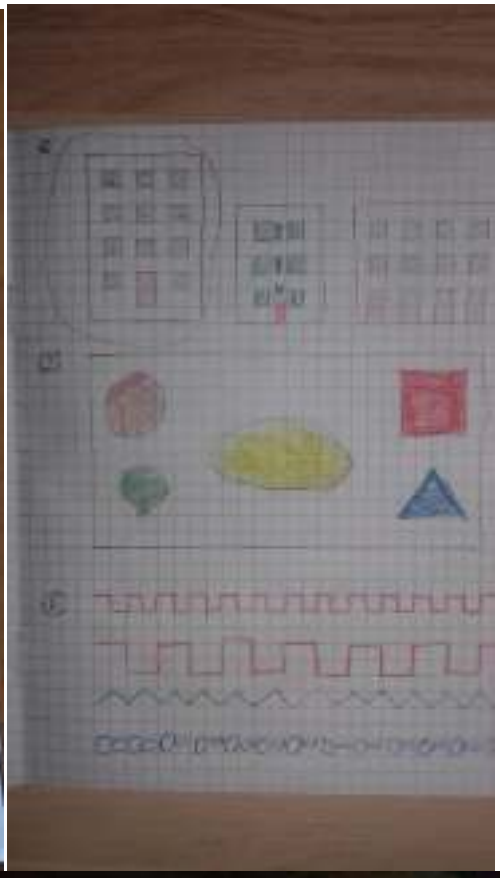

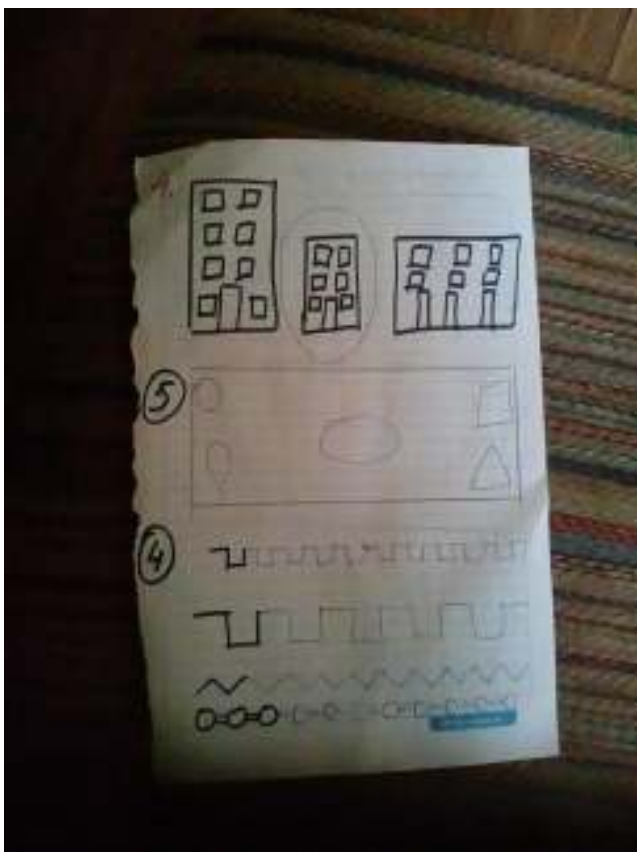

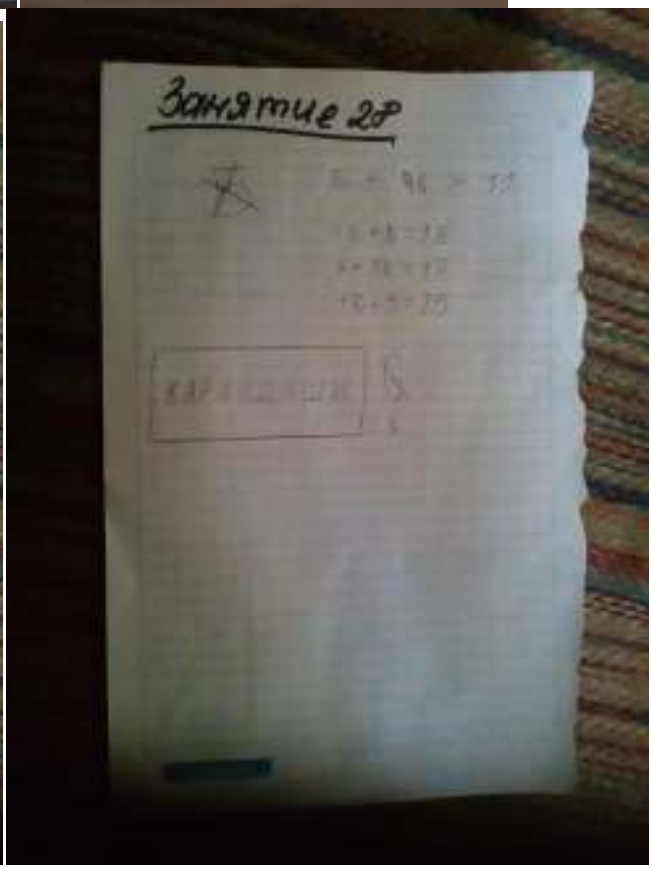
Занятие 28

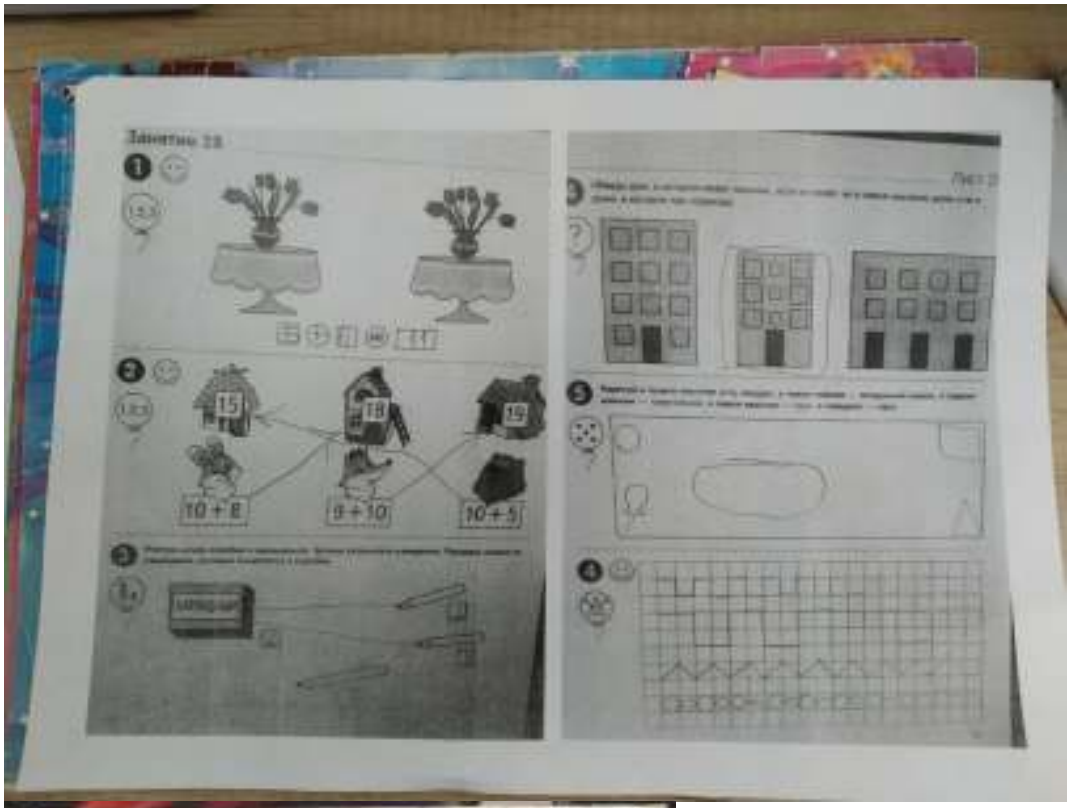

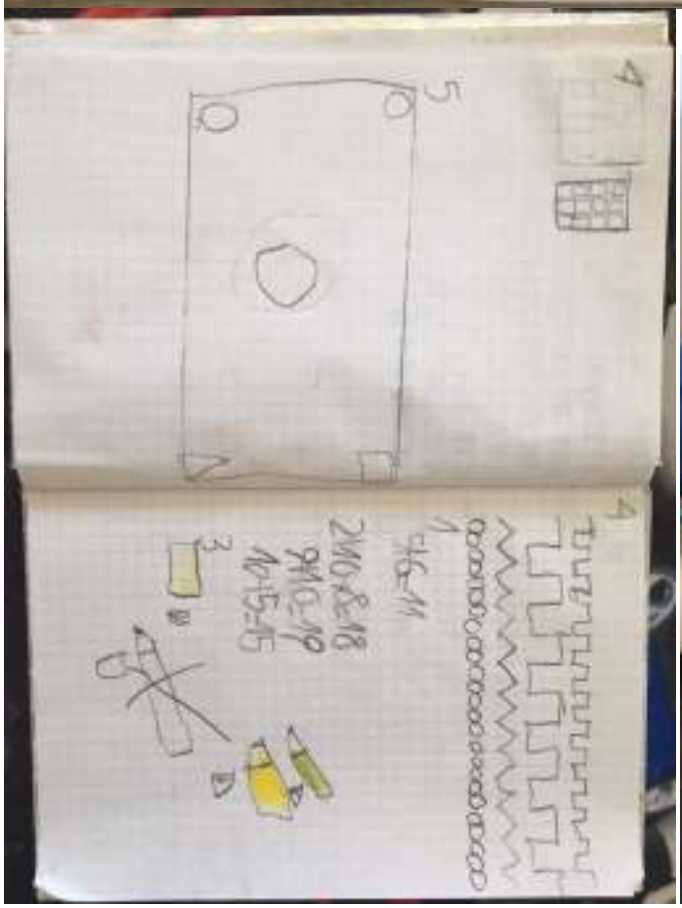

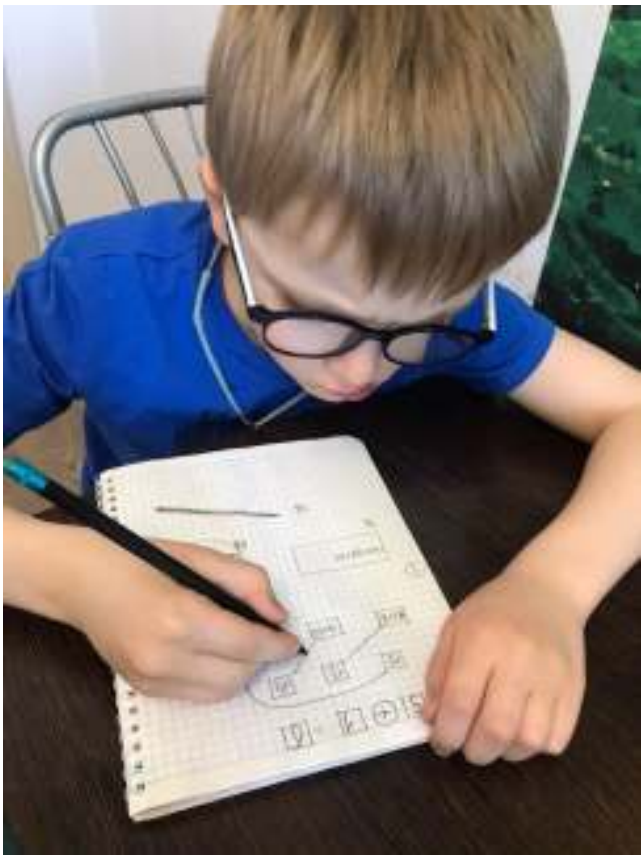

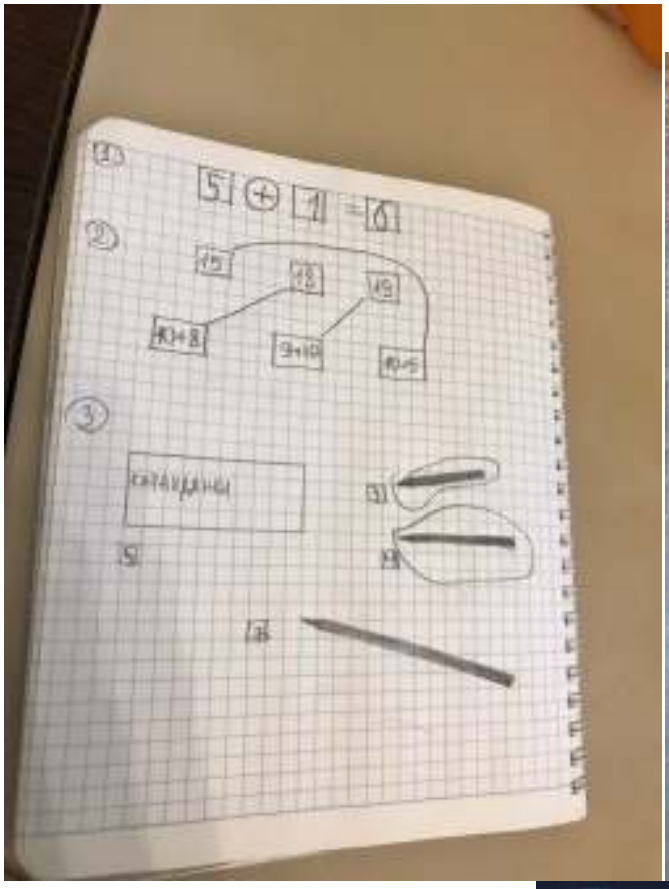

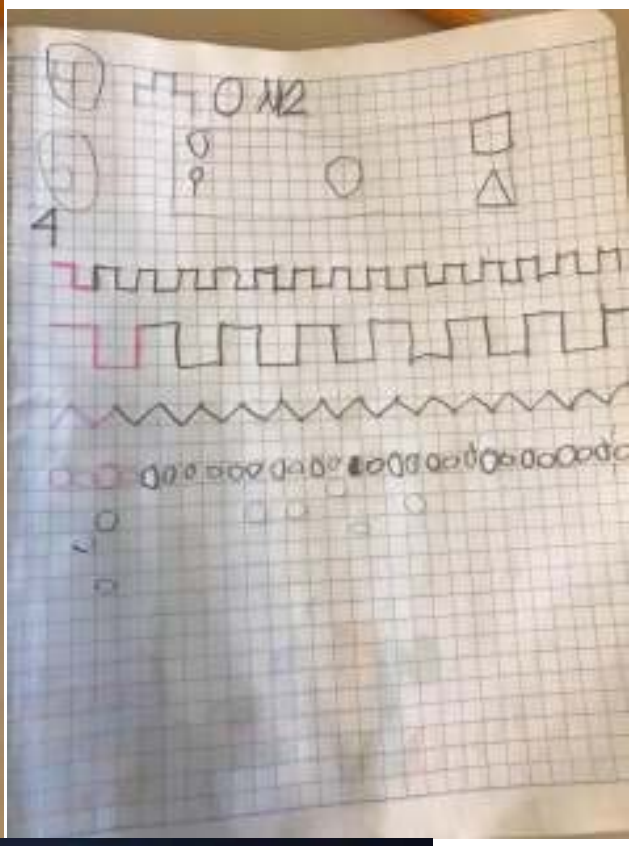

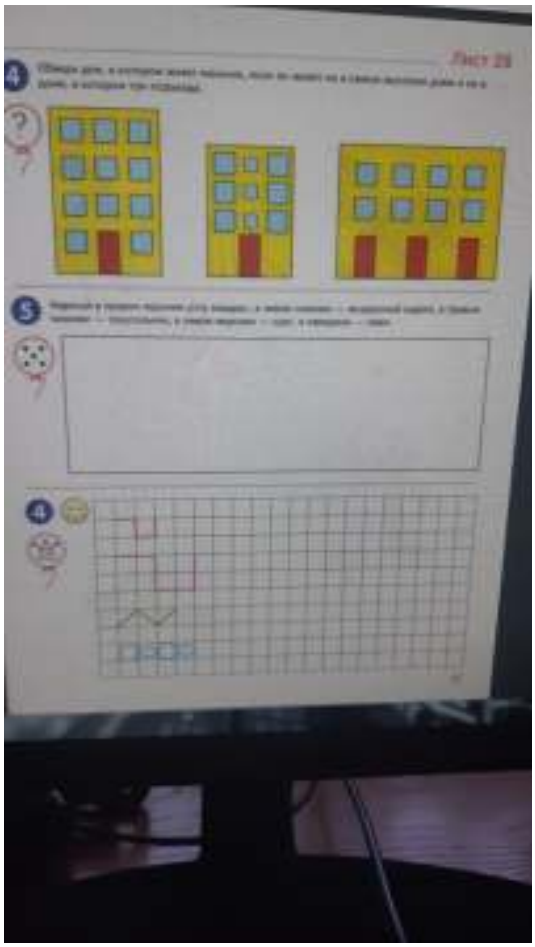

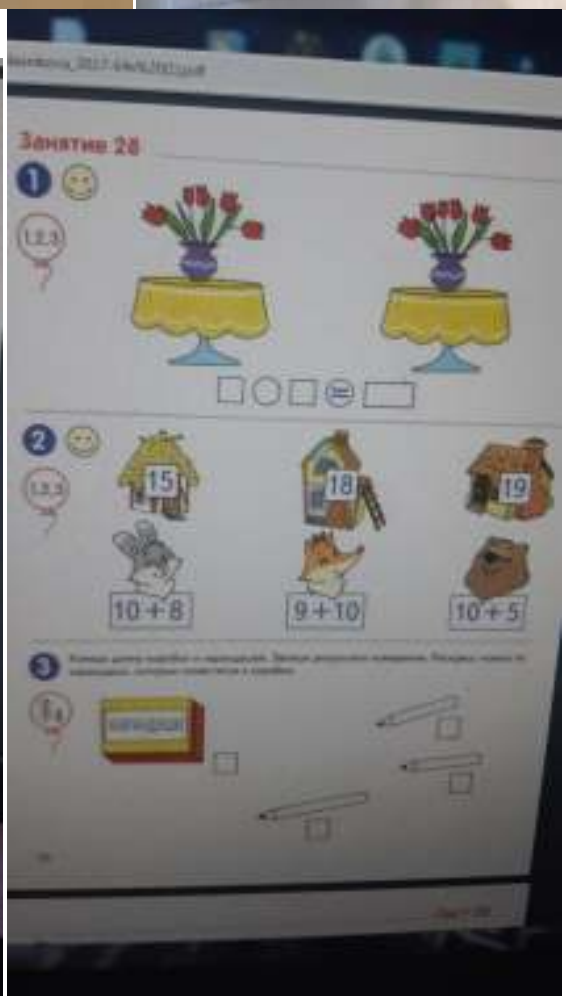

Занятие 23
15
18
19
10 + 8
9 + 10
10 + 5

Занятие 28

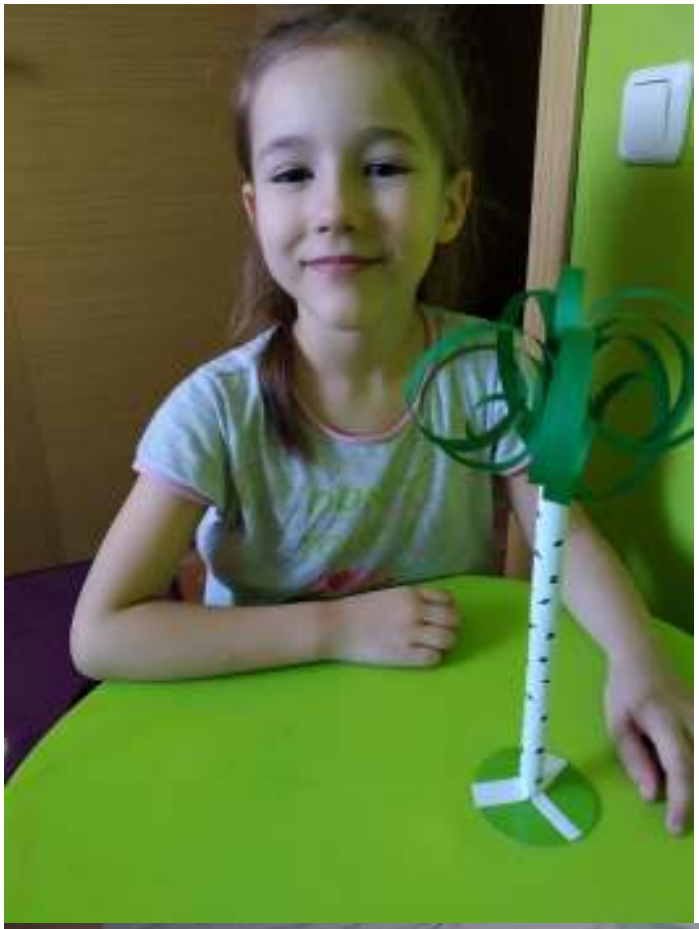

15

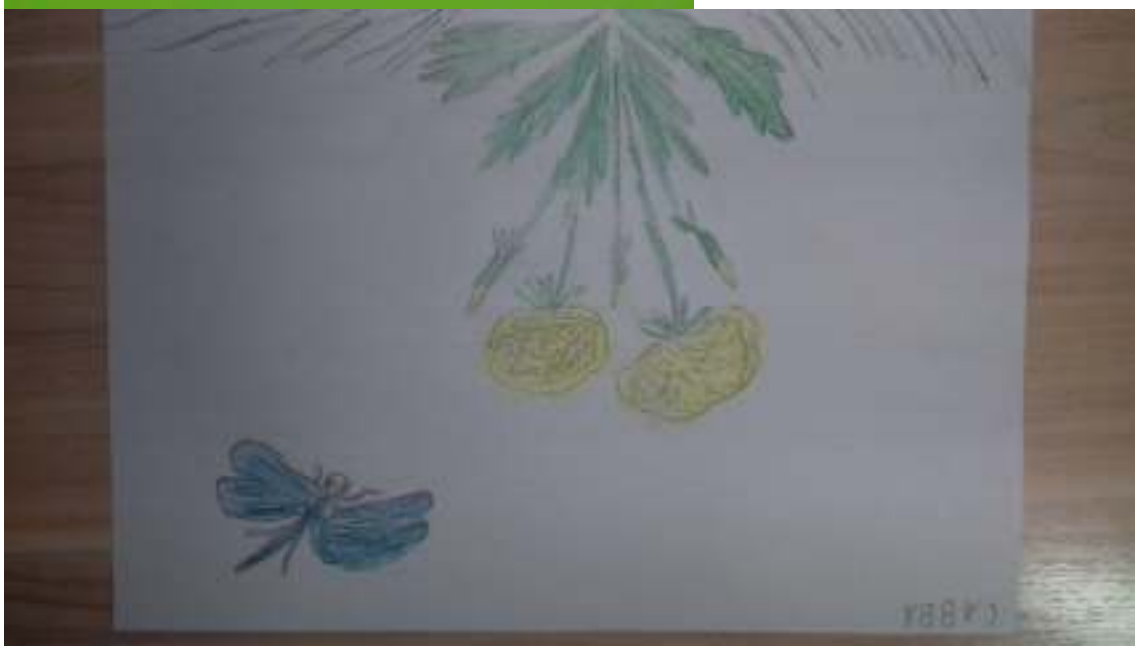

18
19
10+8
9+10
10+5